لوح برتر
انتشارات

ایکیوسان پلاس ۹

۸ کتاب در یک کتاب

EQsun+9

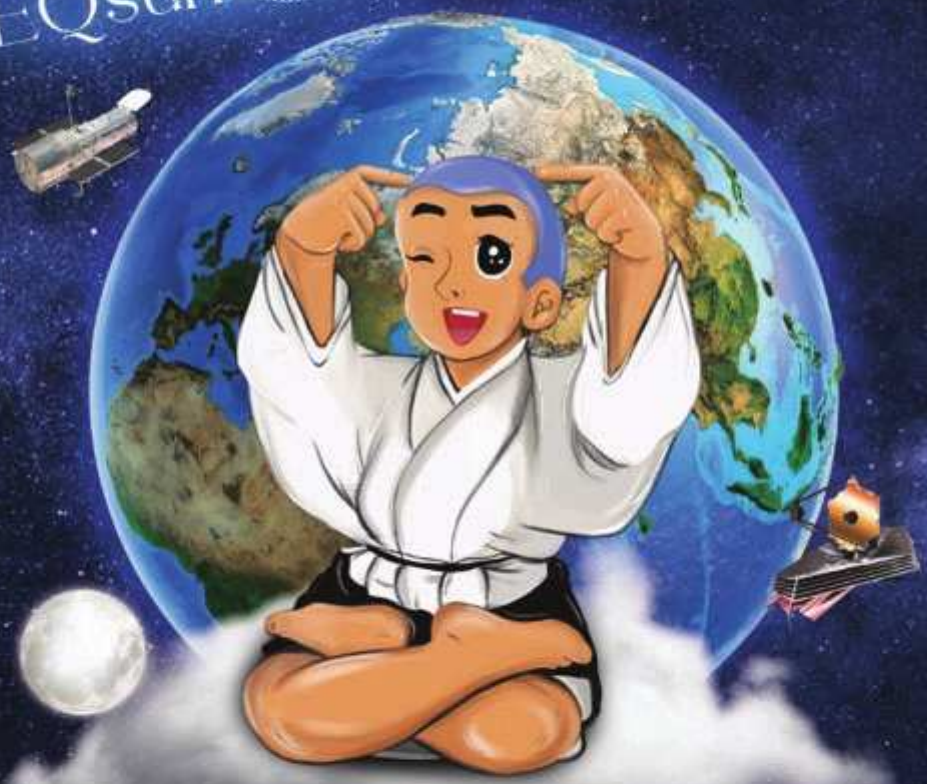

بیش از ۲۰۰۰ ساعت فیلم آموزشی

- آموزش و درسنامه
- تست‌های طبقه‌بندی تیزهوشان و نمونه‌دولتی
- آزمون‌های جامع تیزهوشان هفت سال اخیر

سامانهٔ آزمون‌ساز آنلاین
هدیهٔ رایگان

این یک بستهٔ بی‌نظیر آموزشی است

سامانهٔ آزمون‌ساز آنلاین رایگان دانش‌آموزان

به دانش‌آموزانی که کتاب‌های لوح برتر را خریداری می‌کنند بستهٔ آزمون‌ساز همان کتاب، به صورت رایگان هدیه می‌شود. این سامانه آنلاین بوده و لایسنس فعال‌سازی آن در ابتدای جلد کتاب چسبانده شده است.

مراحل ثبت‌نام و فعال‌سازی آزمون‌ساز لوح برتر

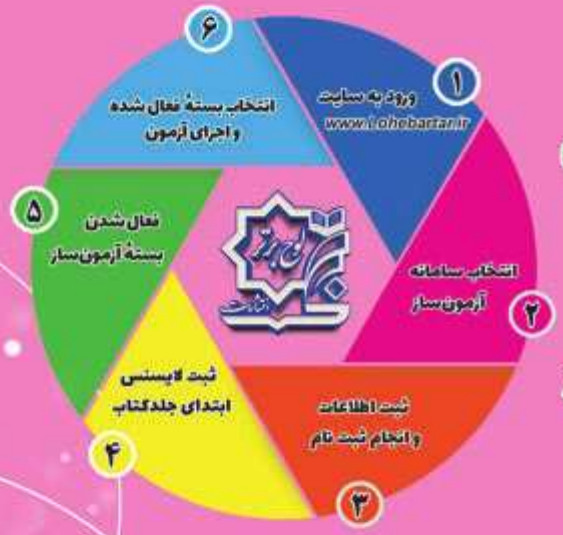

امکان مشاهده و جستجوی

سؤالات بر اساس

درس یا فصل در آزمون‌ساز

قابلیت‌های کاربردی سامانهٔ آزمون‌ساز انتشارات لوح برتر

- امکان برگزاری نامحدود انواع آزمون‌ها
- اجرای انواع آزمون‌های درس‌به‌درس و مبحثی
- صدور آنی و فوری کارنامه علمی
- ذخیرهٔ آزمون‌های برگزار شده
- اجرای انواع آزمون‌های جامع دلخواه
- امکان اجرا و تمرین تکنیک‌های تست‌زنی
- تحلیل و بررسی علمی آزمون برگزار شده
- نمایش نمودارهای پیشرفت تحصیلی

www.Lohebartar.ir

پشتیبانی سامانهٔ دانش‌آموزان

داخلی ۳ ۶۶۱۷۵۰۵۳ | ۶۶۹۷۱۸۰۴ | ۰۲۱-۶۶۹۷۱۹۷۰

ایکیوسان پلاس نهم

کامل‌ترین بانک سؤالات طبقه‌بندی تیزهوشان و نمونه‌دولتی نهم

۸ کتاب در یک کتاب

درسنامه و بیش از ۲۰۰۰ ساعت فیلم آموزشی حل تست‌ها

تست‌های طبقه‌بندی و درس‌به‌درس تیزهوشان و نمونه‌دولتی

آزمون‌های جامع تیزهوشان از ۱۳۹۵ تا کنون

مؤلفان

ریاضیات: الهام شیخ‌ممو، سیدمجید میری

علوم تجربی: محمدصحت پارسه، محمود روضه‌خوان،

زکیه باقراسکویی، مرتضی احسانی‌صفت

ادبیات فارسی: حمید رنجبر، حسین مولادوست

مطالعات اجتماعی: فاطمه حسن‌پور، حمید اکار، زهرا کاوند

قرآن و پیام‌های آسمان: جهانپور رجبی، امامعلی خلیلی، لیلا شکری خلیفه

زبان انگلیسی: محمد شریفی، فرناز حسن‌زاده طهرابند

عربی: عزیز شیخی، جهانپور رجبی، لیلا شکری خلیفه

انتشارات لوح برتر

عنوان و نام پدیدآور: ایکیوسان پلاس نهم، کامل‌ترین بانک سؤالات درس‌به‌درس تیزهوشان و نمونه‌دولتی نهم/۸ کتاب در یک کتاب/ مؤلفان الهام شیخ‌ممو...[و دیگران]؛

مشخصات نشر: تهران : لوح برتر، ۱۴۰۱

مشخصات ظاهری: ۵۸۸ ص.: مصور، جدول؛ ۲۲×۲۹ س‌م.

شابک: ۶- ۸۸-۷۴۱۲-۶۰۰-۹۷۸

وضعیت فهرست‌نویسی: فیپای مختصر

یادداشت: مولفان الهام شیخ ممو، سیدمجید میری، محمد صحت پارسه، محمود روضه‌خوان، زکیه باقراسکویی، مرتضی احسانی‌صفت، حمید رنجبر، حسین مولادوست، فاطمه حسن‌پور، حمید اکار، زهرا کاوند، جهانپور رجبی،امامعلی خلیلی، لیلا شکری خلیفه، محمد شریفی ، فرناز حسن زاده طهرابند، عزیز شیخی.

شناسه افزوده: شیخ ممو، الهام، ۱۳۵۶-

شماره کتابشناسی ملی: ۹۱۲۰۰۰۲

اطلاعات رکورد کتابشناسی: فیپا

نام کتاب: ایکیوسان پلاس نهم، کامل‌ترین بانک سؤالات درس‌به‌درس تیزهوشان و نمونه‌دولتی نهم- ۸ کتاب در یک کتاب

مولفان: الهام شیخ ممو، سیدمجید میری، محمد صحت پارسه، محمود روضه‌خوان، زکیه باقراسکویی، مرتضی احسانی‌صفت، حمید رنجبر، حسین مولادوست، فاطمه حسن‌پور، حمید اکار، زهرا کاوند، جهانپور رجبی، امامعلی خلیلی، لیلا شکری خلیفه، محمد شریفی ، فرناز حسن زاده طهرابند، عزیز شیخی.

انتشارات: لوح برتر

ویراستار علمی: گروه ویراستاری

ناظر چاپ: ماهان گرجی

نوبت چاپ: دوم ۱۴۰۲

شابک: ۶- ۸۸ - ۷۴۱۲ - ۶۰۰- ۹۷۸

تیراژ: ۲۰۰۰

بها با لایسنس رایگان سامانهٔ آزمون‌ساز دانش‌آموزی: ۴۳۵/۰۰۰ تومان

به موجب مادهٔ ۵ قانون حمایت از حقوق مؤلفان، مصنفان و هنرمندان مصوب ۱۳۴۸/۱۰/۱۱ کلیهٔ حقوق این کتاب برای *انتشارات لوح برتر* محفوظ می‌باشد و هیچ شخص حقیقی و یا حقوقی، حق استفاده از آن را ندارد و متخلفین تحت پیگرد قانونی قرار می‌گیرند.

تلفن‌های توزیع و پخش انتشارات لوح برتر

۰۲۱ - ۶۶ ۹۷۱ ۹۷۰ ۶۶ ۹۷۱ ۸۰۴ ۶۶ ۱۷۵ ۰۵۳

مقدمهٔ ناشر

به نام او که هرچه داریم از اوست

چرا این کتاب با استقبال **بی‌نظیر** دانش‌آموزان و **معلمین عزیز** مواجه شده است؟

گروه مؤلفان لوح برتر هرسال بعد از برگزاری آزمون‌های تیزهوشان و نمونه‌دولتی، ضمن انجام اصلاحات لازم، سؤالات جدید را به این مجموعه اضافه می‌کنند. استقبال از کتاب‌های ایکیوسان هفتم، هشتم و نهم به قدری چشمگیر و عالی بوده است که باعث شد، ما نسل جدید آن‌ها را با نام **ایکیوسان پلاس** منتشر کنیم. ایکیوسان پلاس نهم یک بستهٔ کامل آموزشی است، چون:

- دارای فیلم آموزشی حل سؤالات می‌باشد: فیلم‌های حل سؤالات به‌وسیله اساتید برتر تدریس شده و با تکنولوژی کیوارکد قابل دریافت است. برای دریافت این فیلم‌ها کافیست کیوارکد بالای هرصفحه را با گوشی اسکن کنید.
- سامانهٔ آزمون‌ساز آنلاین رایگان دارد: با استفاده از این سامانه می‌توان انواع آزمون‌های درس‌به‌درس، مبحثی و جامع را برگزار کرد و بلافاصله کارنامه و انواع نمودارهای پیشرفت تحصیلی را مشاهده کرد. انتشارات لوح برتر به پاس قدردانی از خرید شما، کد یا لایسنس فعال‌سازی بستهٔ آزمون‌ساز دانش‌آموزی را در ابتدای کتاب به شما اهدا کرده‌است. با ورود به سامانهٔ آزمون‌ساز در سایت Lohebartar.ir و انتخاب سامانهٔ دانش‌آموزی و انجام مراحل ثبت نام و همچنین ثبت لایسنس مورد نظر، می‌توانید از امکانات آزمون‌ساز آنلاین دانش‌آموزی استفاده کنید.
- سامانهٔ آزمون‌ساز ویژه مدیران برای اجرای آزمون‌های کاغذی حضوری: مدیران مدارس، آموزشگاه‌ها و دبیران گرامی می‌توانند برای برگزاری آزمون‌های حضوری و گروهی تستی و تشریحی از دانش‌آموزان خود، از سامانهٔ مدارس و یا اساتید استفاده کنند. برای این کار می‌توانید با شماره تلفن‌های پایین صفحه تماس حاصل فرمایید.

آشنایی با محتوای کتاب ایکیوسان پلاس نهم

بخش اول: آموزش پانزده تکنیک تست‌زنی لوح برتر و روش مطالعهٔ مفهومی

بخش دوم: گلچین بهترین و جدیدترین سؤالات تیزهوشان و نمونه‌دولتی سال‌های‌گذشته و طبقه‌بندی آن‌ها به تفکیک هر درس

شناسنامه سؤالات در داخل پرانتز در سمت چپ آن‌ها نوشته‌شده است. مثال: (ریاضی نهم، عددهای حقیقی، تیزهوشان ۱۴۰۱-۱۴۰۰)

بخش سوم: ارائه آزمون‌های تیزهوشان ۷ سال گذشته به صورت آزمون جامع

پاسخنامهٔ کاملاً تشریحی و آموزشی: در پایان هر درس و یا هر آزمون پاسخ‌های کاملاً تشریحی و آموزشی با تعیین درجه دشواری در سه سطح آسان، متوسط و دشوار با آیکون مشخص شده است.

ما علاوه بر سه کتاب ایکیوسان پلاس هفتم، هشتم و نهم، شش کتاب دیگر هم که همه دارای سامانهٔ آزمون‌ساز آنلاین رایگان هستند را نیز منتشر کرده‌ایم:

۱-کتاب هوش برتر نهم (ویژهٔ سؤالات هوش و استعداد تحلیلی آزمون تیزهوشان نهم)

۲-کتاب اسمارت ریاضی نهم (ویژهٔ آموزش پیشرفتهٔ ریاضیات تیزهوشان و نمونه‌دولتی نهم)

۳-کتاب‌های چهار جلدی ۳۲ استان نهم لوح برتر ۱۳۹۷، ۱۴۰۰، ۱۴۰۱ و ۱۴۰۲ (آزمون‌های جامع ورودی دبیرستان‌های نمونه‌دولتی کل استان‌های کشور)

در پایان برای همه شما آرزوی سلامتی و توفیق داریم و منتظر نظرات و پیشنهادات خوب شما هستیم.

درود و سپاس صادق گرجی

شماره تماس : ۶۶۱۷۵۰۵۳ ۶۶۹۷۱۸۰۴ ۰۲۱-۶۶۹۷۱۹۷۰

واتساپ: ۰۹۱۰۱۷۲۴۰۵۹ پست الکترونیکی: Lohebartar@gmail.com

آشنایی با سامانهٔ آزمون‌ساز آنلاین لوح برتر

انتشارات لوح برتر دارای سه سامانهٔ آزمون‌ساز تخصصی ویژهٔ مدیران، دبیران و دانش‌آموزان می‌باشد که به معرفی آن‌ها می‌پردازیم.

۱- سامانهٔ آزمون‌ساز مدارس و آموزشگاه‌ها با امکان برگزاری آزمون‌های حضوری (کاغذی) و آنلاین: مدیران گرامی می‌توانند با خرید پنل سامانهٔ آزمون‌ساز مدارس، امکان برگزاری انواع آزمون‌های تستی و تشریحی را به صورت کاغذی (حضوری) و یا آنلاین برای مجموعهٔ آموزشی خود فراهم کنند .

این آزمون‌ها می‌توانند تستی و تشریحی و یا حتی ترکیبی باشند و هیچ محدودیتی ندارند و به‌صورت روزانه، هفتگی و ماهانه قابل اجرا هستند. مدیران عزیز با استفاده از این سامانه می‌توانند ضمن بررسی و مقایسه عملکرد علمی دانش‌آموزان خود به صورت کلاسی و مدرسه‌ای، بر عملکرد آموزشی دبیران نیز نظارت کنند. تعریف مدرسه، کلاس‌ها و دبیران به‌صورت دلخواه و افزودن ساده و آسان اسامی دانش‌آموزان از طریق فایل اکسل از امکانات سامانه است. قابلیت افزودن سؤالات دلخواه تستی و تشریحی از سوی دبیران همراه با بانک سؤالات قوی از دیگر مزایای این سامانه است.

۲- سامانهٔ آزمون‌ساز ویژهٔ دبیران برای آزمون‌های حضوری (کاغذی) و آنلاین: دبیران عزیز نیز می‌توانند با خرید پنل سامانهٔ آزمون‌ساز دبیران، امکان برگزاری انواع آزمون‌های حضوری (کاغذی) و آنلاین روزانه، هفتگی و ماهانه تستی و تشریحی را به صورت کلاسی برای دانش‌آموزان فراهم کنند

۳- سامانهٔ آزمون‌ساز دانش‌آموزان: به دانش‌آموزانی که کتاب‌های لوح برتر را خریداری می‌کنند بستهٔ آزمون‌ساز همان کتاب، به صورت رایگان هدیه می‌شود. این سامانه آنلاین بوده و لایسنس فعال‌سازی آن در ابتدای جلد کتاب چسبانده شده است.

نحوهٔ استفاده از سامانهٔ آزمون‌ساز دانش‌آموزی و فعال کردن بستهٔ ایکیوسان پلاس نهم لوح‌برتر

۱- ورود به سایت انتشارات لوح برتر به نشانی www.Lohebartar.ir

۲- انتخاب «سامانهٔ آزمون‌ساز لوح برتر»

۳- ورود به «سامانهٔ آزمون‌ساز دانش‌آموزان»

۴- انجام مراحل ثبت نام

۵- وارد کردن لایسنس ابتدای جلد کتاب

۶- کلیک بر روی بستهٔ فعال‌شده و برگزاری آزمون به روش دلخواه

شماره تماس : ۶۶۱۷۵۰۵۳ ۶۶۹۷۱۸۰۴ ۰۲۱-۶۶۹۷۱۹۷۰
واتساپ: ۰۹۱۰۱۷۲۴۰۵۹ پست الکترونیکی: Lohebartar@gmail.com

فهرست مطالب ایکیوسان پلاس نهم

بخش اول: روش مطالعهٔ مفهومی، ۱۵ تکنیک تست‌زنی لوح برتر ، منابع و بودجه‌بندی آزمون

آشنایی با مطالعهٔ مفهومی و دقیق ۷
مراحل مطالعهٔ مفهومی ۸
چرا بعضی از مطالب را در جلسهٔ امتحان به‌خاطر نمی‌آوریم؟ ۹
تبرتون رو تیز کنین ۱۰
۱۵ تکنیک تست‌زنی لوح برتر ۱۰
محاسبهٔ درصد یا نمرهٔ خام ۱۰
مهم‌ترین تکنیک تست زنی (توجه به بودجه‌بندی سؤالات آزمون تیزهوشان و نمونه‌دولتی) ۱۵
با چه درصدی می‌توانیم در آزمون قبول شویم؟ ۱۷

بخش دوم: سؤالات طبقه‌بندی شدهٔ دروس مختلف

ریاضیات

سؤالات طبقه‌بندی‌شدهٔ تیزهوشان و نمونه‌دولتی ۱۹
پاسخ‌های کاملاً تشریحی و آموزشی ۲۷

علوم تجربی

سؤالات طبقه‌بندی‌شدهٔ تیزهوشان و نمونه‌دولتی ۱۳۵
پاسخ‌های کاملاً تشریحی و آموزشی ۲۱۷

زبان و ادبیات فارسی

سؤالات طبقه‌بندی‌شدهٔ تیزهوشان و نمونه‌دولتی ۲۶۰
پاسخ‌های کاملاً تشریحی و آموزشی ۲۹۱

قرآن

سؤالات طبقه‌بندی‌شدهٔ تیزهوشان و نمونه‌دولتی ۳۰۱
پاسخ‌های کاملاً تشریحی و آموزشی ۳۱۴

پیام‌های آسمان

سؤالات طبقه‌بندی‌شدهٔ تیزهوشان و نمونه‌دولتی ۳۲۰
پاسخ‌های کاملاً تشریحی و آموزشی ۳۳۳

مطالعات اجتماعی

سؤالات طبقه‌بندی‌شدهٔ تیزهوشان و نمونه‌دولتی ۳۳۹
پاسخ‌های کاملاً تشریحی و آموزشی ۳۵۷

زبان انگلیسی

سؤالات طبقه‌بندی‌شدهٔ تیزهوشان و نمونه‌دولتی ۳۶۷
پاسخ‌های کاملاً تشریحی و آموزشی ۳۹۸

عربی

سؤالات طبقه‌بندی‌شدهٔ تیزهوشان و نمونه‌دولتی ۴۰۹
پاسخ‌های کاملاً تشریحی و آموزشی ۴۳۰

بخش سوم: آزمون‌های ورودی مدارس تیزهوشان و نمونه‌دولتی

آزمون ورودی مدارس تیزهوشان ۹۶ـ ۱۳۹۵ ..... ۴۳۹
پاسخ‌های کاملاً تشریحی و آموزشی ۴۵۱
آزمون ورودی مدارس تیزهوشان ۹۷ـ ۱۳۹۶ ..... ۴۵۹
پاسخ‌های کاملاً تشریحی و آموزشی ۴۷۱
آزمون ورودی مدارس تیزهوشان و نمونه‌دولتی ۹۸ـ ۱۳۹۷ ..... ۴۷۹
پاسخ‌های کاملاً تشریحی و آموزشی ۴۹۲
آزمون ورودی مدارس تیزهوشان و نمونه‌دولتی ۹۹ـ ۱۳۹۸ ..... ۵۰۰
پاسخ‌های کاملاً تشریحی و آموزشی ۵۱۱
آزمون ورودی مدارس تیزهوشان ۱۴۰۰ـ ۱۳۹۹ ..... ۵۱۹
پاسخ‌های کاملاً تشریحی و آموزشی ۵۳۳
آزمون ورودی مدارس تیزهوشان ۱۴۰۱ـ ۱۴۰۰ ..... ۵۴۱
پاسخ‌های کاملاً تشریحی و آموزشی ۵۵۵
آزمون ورودی مدارس تیزهوشان ۱۴۰۲ـ ۱۴۰۱ ..... ۵۶۳
پاسخ‌های کاملاً تشریحی و آموزشی ۵۷۶

آشنایی با مطالعه مفهومی و دقیق

این قسمت، مطالبِ مفید و کاربردی رو در رابطه با « مطالعهٔ مفهومی» و تفاوتش با « مطالعهٔ سطحی و ناقص» بیان خواهیم کرد و علتِ عدم موفقیت خیلی از دانش‌آموزا رو تو آزمونای مختلف، با وجود تلاش زیادی که دارن، بررسی میکنیم و تکنیک‌های تست‌زنی رو آموزش میدیم .

« یه سؤال خیلی مهم»

خیلی از دانش‌آموزا، براشون معما شده؛ که چرا با وجود مطالعهٔ زیادی که دارن، بازم تو آزمونا، از خیلی‌های دیگه عقب‌اند؟

جوابش خیلی سادس (دس بالا دس زیاده). آقا ما رو گرفتین؟ مگه شوخی داریم؟! لطفاً جواب علمی بدین.

شوخی کردم. ببینید واقعیتش اینه که اونا بلدن چه جوری درس بخونن، یعنی روش مطالعه‌شون درسته. در واقع اونا مفهومی و دقیق درس میخونن. خُب اگه منم بخوام روش درست مطالعهٔ مفهومی و دقیقو یاد بگیرم، چیکار باید کنم؟

« آشنایی با مطالعهٔ مفهومی و دقیق»

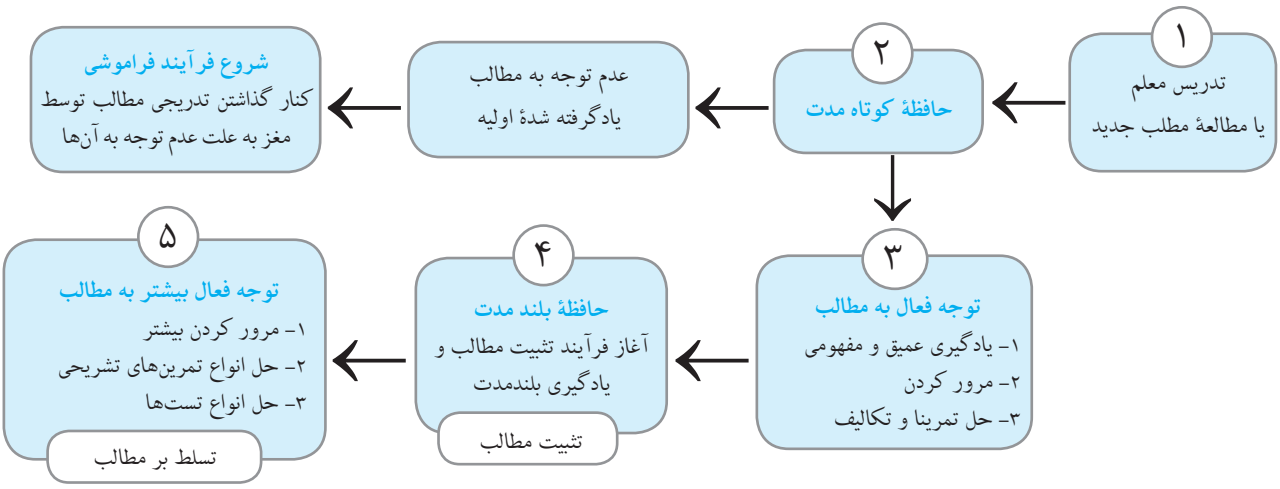

این نوع مطالعه یه سری مراحل و اصول خاص داره. همون‌جوری که تو نمودار زیر میبینین، هر مطلبی که سرکلاس، موقع مطالعه و یا توی جامعه، باهاش برخورد کنیم، اول وارد حافظهٔ کوتاه‌مدت ما میشه (مرحله۲) و برای مدت کوتاهی اونجا میمونه. کارحافظهٔ کوتاه‌مدت؛ یادگیری موقته. مطالبی که وارد حافظهٔ کوتاه‌مدت میشن، دوتا اتفاق براشون میفته، یا بهشون توجه نمیشه، یعنی نه تکرار میشن و نه تمرین، که نتیجش فراموشی اوناس. اما حالت دوم اینه که مثل مرحلهٔ (۳) و (۴) تمرین و مرور بشن و بهشون توجه بشه، با این رفتار، مطالب وارد حافظهٔ بلندمدت میشن و فرایند تثبیت و یادگیری بلندمدت اونا شروع میشه.

اگه میخواین روش درس خوندنتون متحول بشه، باید به نمودار و توضیحات این روش خوب توجه کنین و به اصول زیر عمل کنین:

۱- خوب، مفهومی و دقیق خوندن مطالب و فهمیدن عمیق اونا. (این مهم‌ترین اصله)

۲- برطرف کردن تمام اِشکالا و نکات مبهم درسی

۳- تکرار و مرور کردن مطالب و حل کردن تمرینا و تستای مهم برای تثبیت یادگیری

۴- حل تمرینا و تستای بیشتر و متنوع‌تر برای تسلط بر مطالب

خُب حالا با دقت توجه کنین تا بیشتر توضیح بدم. فقط خواهشاً دقت کنین، چون این مشکل بیشتر دانش‌آموزای ماس که با روش درست مطالعه، درس نمیخونن.

مراحل مطالعهٔ مفهومی

۱ – خوب، مفهومی و دقیق خوندن مطالب و فهمیدن عمیق اونا

وقتی میگیم مطالب رو باید خوبه خوب بفهمین؛ یعنی همون روش درسته مطالعه؛ یادگیری مفهومی از سر کلاس درس شروع میشه. پس اول از همه، سر کلاس و موقع تدریس معلم، خیلی خیلی مهمه که حواستون، تمام و کمال به معلم باشه و خوبه خوب به حرفاش گوش کنین تا مطالب و نکات مهم رو خوب و دقیق یاد بگیرین.

یه تفاوت مهم دانش‌آموزای موفق با بقیه، اینه که اونا یادگیری‌شون رو از همون کلاس درس شروع میکنن. اونا شیش دونگ حواسشون به معلم و کلاس درسه و تا مطلبی رو نفهمن و درکش نکنن ولکن معامله نیستن (عجب! چه سمجایی هستن اینا) بله دقیقاً درست دارین میگین. این آدما توی هر نقشی که باشن؛ دانشجو، دانش‌آموز، دکتر، مهندس، کارمند، کارگر و... تا چیزی رو خوبه خوب نفهمن، دست‌بردار نیستن.

ولی من یه مشکل مهم دارم و اون اینه که تو کلاس، دائماً حواسم به این طرف و اون طرف پرت میشه.

راهش خیلی ساده‌اس؛ شما باید خودتون رو با این کارایی که میگم درگیر درس و کلاس کنین.

* سعی کنین توی کلاس، جایی بشینین که کسی مزاحم یادگیری‌تون نشه. خلاصه تمام تلاش‌تونو بکنین که همهٔ تمرکزتون به معلم و درس و کتاب باشه.

* با پرسیدن سؤالای درسی از معلم، خودتون رو درگیر کلاس کنین. این کار جلوی حواس‌پرتی شما رو میگیره.

* (از پرسیدن سؤال خجالت نکشین. مهم نیست بقیهٔ همکلاسی‌های شما چی فکر میکنن. مهم اینه که شما خوب یاد بگیرین)

* نکات مهم رو یادداشت کنین. (البته توی موقع مناسبش، نه اون وقتی که معلم داره مطالب مهم رو میگه) این کار به شما کمک میکنه تمرکز بیشتری به مطالب درسی داشته باشین.

۲ – برطرف کردن تمام اِشکالات و نکات مبهم درسی

* همون‌طوری که تو قسمت بالا بهتون گفتیم، نباید از پرسیدن اشکالات درسی خودتون از معلم خجالت بکشین.

* اگه فرصت نشد که سؤال‌تون رو از معلم بپرسین و یا پرسیدین ولی چیزی ازش دستگیرتون نشد. توی اولین فرصت اونا رو از دانش‌آموزای قوی‌تر کلاس و یا مدرسه‌تون بپرسین.

* برای برطرف کردن اشکالات، شاید نیاز باشه یکی از این کارا رو انجام بدین:

– تو اولین فرصت از معلم‌تون کمک بگیرین.

– چندبار دیگه اون مطلب رو بخونین.

– از یه کتاب کمک‌آموزشی خوب استفاده کنین. (منظورتون ایکیوسان پلاس لوح برتر؟ هههههه نمیدونم!)

– یا حتی یه تلفن به همکلاسی‌تون بزنین. (خلاصه جوینده یابندس).

* اگه اشکالات درسی‌تون رو برطرف نکنین حتماً به مشکل برمیخورین پس این موضوع رو جدی بگیرین.

۳ – تکرار و مرور کردن مطالب و حل کردن تمرین و تست‌های مهم برای تثبیت یادگیری

هر روز مطالب زیادی وارد ذهن‌مون میشه و به همون اندازه مطالب زیادی هم از تو ذهنمون پاک میشه. در واقع حافظهٔ ما شبیه یه مخزن بزرگه که از یه طرف یه سری اطلاعات وارد اون میشه و از طرف دیگه یه سری اطلاعاتی که کمتر به اونا توجه شده، از توی حافظه‌مون پاک میشه. اگه فکرکنین که یه مطلبی رو چون یاد گرفتین، دیگه فراموشش نمیکنین، اشتباه بزرگی کردین. چون حافظهٔ ما بخشای مختلفی داره. دو تا از بخش‌های خیلی مهم اون (حافظهٔ کوتاه مدت) و (حافظهٔ بلند مدت). مغز ما به طور خودکار مطالبی رو که بهشون نیازی نداریم کنار میزاره چون فکر میکنه اونا برا ما مهم نیستن. اما به‌عکس، اگه مطلبی تکرار بشه یا بهش توجه کنیم و یا مرور و تمرینش کنیم توی خودش نگه میداره و تثبیتش میکنه چون فکر میکنه برای ما مهمه.

البته اگه مطلبی رو، خیلی خوب فهمیده باشیم، با یه مرور و تمرین ساده میتونیم اون رو دوباره به حافظهٔ بلند مدت برگردونیم. اما اگه مطلبی رو خوب نفهمیده باشیم به این راحتی‌ها به ذهن برنمیگرده. برای همینه که ما اینقدر روی خوب فهمیدن و عمیق یاد گرفتن مطالب اصرار داریم.

چرا بعضی از مطالب را در جلسهٔ امتحان به‌خاطر نمی‌آوریم؟

حتماً براتون پیش اومده که سر جلسهٔ آزمون، با سؤالی برخورد کردین که اون رو قبلاً خوندین اما هرکاری کردین، نتونستین پاسخ اون رو به خاطر بیارین و یا حلش کنین.

* همون‌طوری که قبلاً گفتیم؛ مهم‌ترین مسئله اینه که مطلب رو خوب، دقیق و عمیق فهمیده باشین.

* بعد از یادگیریِ خوب، برای اینکه مطالب توی حافظهٔ بلندمدت‌مون بمونه باید بهش توجه کنیم تا مغز بفهمه که این مطلب برای ما مهمه و اون رو کنار نذاره.

* برای توجه به یه مطلب دوتا راه‌حل بیشتر وجود نداره:

۱) تکرار و مرورش کنین.

۲) ازش تمرین حل کنین.

اصولاً بخش‌هایی از هر موضوع و یا مطلب درسی و یا غیر درسی، حافظه محور هستن اما موضوعات و مطالب دیگه‌ای هستن که تمرین محورن. به درس علوم تجربی نگاه کنین. یه قسمتایی از اون حفظی هستش اما مباحث دیگه‌ای هم داره که تمرینی هستن و با فرمول‌ها سروکاردارن.

شاید بشه درسا رو اینجوری به دو گروه تقسیم کرد. البته این تقسیم بندی فقط برای کمک به شماس. در واقع هیچ درسی به‌طورکامل حفظی و یا تمرینی صددرصد نیست و هر درسی هر دو جنبه رو همزمان داره.

حافظه‌محور(حفظی) : مطالعات اجتماعی، زبان انگلیسی، ادبیات، قرآن، پیام‌ها، عربی و بخش‌هایی از علوم تجربی مثل فصل‌های زمین‌شانسی و زیست شناسی

تمرین محور (تمرینی) : ریاضیات و برخی از فصل‌های علوم تجربی مثل فیزیک، شیمی و زیست‌شناسی.

اگه اون مطلبی که میخونین حفظی باشه، اولِ اول باید اونو خوب بفهمین و بعدش با تکرار و مرور کردن اونو تو حافظهٔ بلندمدت تثبیت کنید تا برای مدت طولانی نگهش دارین.

اما اگه اون درس تمرین محور باشه؛ مثل ریاضی، بازم باید مطالب مربوط به اونو خوبه خوب بفهمیم و بعد با حل انواع تمرینا و تستای مهم توی حافظهٔ بلندمدت تثبیتش کنیم. در واقع حل تمرین هم یه مرور و تکراره برای تثبیت مطالب در حافظهٔ بلندمدت.

نکتهٔ مهم: هربار که یه مطلب مرور و یا تمرین میشه، اثر و موندگاریش توی حافظهٔ بلندمدت، بیشتر و بیشتر میشه و احتمال فراموشی اون کمتر و کمتر میشه.

٤- حل تمرین‌ها و تست‌های بیشتر و متنوع‌تر برای تسلط بر مطالب

یاد گرفتن یه مطلب یا موضوع کافی نیست، بلکه باید بر اون تسلط هم پیدا کنین. فردی رو تصور کنین که تازه گواهینامهٔ رانندگی گرفته. آیا این فرد تجربه و تسلط لازم برا رانندگی تو جاده‌های کوهستانی رو داره؟ اما این فرد قطعاً با تمرین و تکرار رانندگی در جاده‌های شبیه به اون میتونه تسلط لازم رو برای رانندگی تو جاده‌های صعب العبورکوهستانی به‌دست بیاره.

(حتماً میگین: ولی باید اولش خیلی احتیاط کنه و زمان بذاره و خوب تمرین کنه)

این دقیقاً همون موضوعه که ما هم باهاتون کاملاً موافقیم. ببینین وقتی شما یه مطلبی رو یاد گرفتین، باید توجه کنین که مثل اون راننده فقط گواهینامه رو دارین، پس انتظار نداشته باشین که بتونین از پس هر نوع سؤال تشریحی یا تستی بربیاین. اینکه توی این مرحله بتونین به سؤالات سخت و دشوار پاسخ بدین، انتظار بی‌جایی هستش.

با حل انواع سؤالای تشریحی و تستی و برطرف کردن اشکالات احتمالی اونا، آهسته آهسته به یه دانش‌آموز حرفه‌ای و کارکشته تبدیل خواهید شد و میتونین توی جاده صعب العبور انواع سؤالات ، هر سؤالی رو ضربه فنی کنین. (بابا راننده)

سؤال تستی حل کنیم یا تشریحی؟

اگه قراره امتحان تشریحی بدین مثل امتحانات نهایی؛ تا میتونین سؤالای تشریحی امتحانای نهایی سال‌های قبل رو حل کنین.اما اگه قراره توی یه آزمون تستی مثل آزمون تیزهوشان و یا نمونه‌دولتی و یا آزمون پیشرفت تحصیلی سمپاد شرکت کنین تا میتونین تستای سالای گذشته رو حل کنین.(یعنی دارین تبلیغ میکنین و میگین ایکیوسان‌های لوح برتر رو بخریم و بخونیم! نمیدونیم شاید. اما الان دارین چی‌چی میخونین!)

تبرتون رو تیز کنین

یه روز، پیرمرد دانایی از یه جنگل عبور میکرد که هیزم‌شکنی رو دید که با تلاش زیاد درحال قطع‌کردن درختا بود. پیرمرد دانا، نگاهی به هیزم‌شکنی کرد و گفت: فکر نمیکنی که تبرت کند شده و نیاز به تیز کردن داشته‌باشه؟ هیزم‌شکن گفت: مگه نمیبینی من چقدر کار دارم، باید تا هوا تاریک نشده این همه درخت رو قطع کنم. هوا تاریک شد. هیزم‌شکن که شُرشُر عرق میریخت و نفس‌نفس میزد، موفق نشد که همهٔ درختا رو قطع کنه. پیرمرد دانا رو به هیزم‌شکن کرد و گفت: اگه تبرت رو تیز کرده بودی، خیلی زودتر و راحت‌تر همهٔ درختا رو قطع کرده بودی.

بچه‌ها برنامه‌ریزی دقیقاً مثل تیز کردن تبره. وقتی ما برنامه‌ریزی داشته باشیم، هم کارامون رو بهتر و دقیق‌تر انجام میدیم و هم میتونیم کارای بیشتری رو تو زمان کمتری انجام بدیم. یکی از تفاوت‌های اساسی آدمای موفق با بقیه همینه. اونا تبرشون تیزتر از بقیه‌اس.

۱۵ تکنیک‌های تست‌زنی لوح برتر

«محاسبهٔ درصد یا نمرهٔ خام»

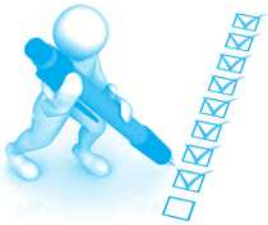

قبلِ هرچیزی، بهتره با نحوهٔ درصدگیری آشنا بشین. شاید شنیده باشین که تو آزمونای تستی، هر سه‌تا پاسخ غلط، یکی از پاسخای درست رو از بین می‌بره. این گفته، کاملاً درسته. برای اینکه بتونین به‌طور دقیق، درصد رو با توجه به نمرهٔ منفی حساب کنین، باید از فرمول زیر استفاده کنین. بد نیست بدونین که به درصد، «نمرهٔ خام» هم میگن.

$$\text{درصد یا نمرهٔ خام} = \frac{\text{تعداد پاسخ‌های نادرست} - (۳ \times \text{تعداد پاسخ‌های درست})}{۳ \times \text{تعداد کل سؤالات درس مورد نظر}} \times ۱۰۰$$

حالا به یه مثال توجه کنین:

مثال (۱) : فرض کنید در آزمونی از ۳۰ سؤال ریاضی، به ۱۵ سؤال پاسخ درست و به ۸ سؤال پاسخ نادرست دادین و به ۷ سؤال هم اصلاً پاسخ ندادین. با توجه به اینکه، آزمون نمرهٔ منفی داره، درصد یا نمرهٔ خام رو حساب کنین.

برا محاسبه، اطلاعات بالا رو تو فرمول زیر قرار میدیم:

۳۰ = کل سؤالات درس
۱۵= پاسخ‌های درست
۸ = پاسخ‌های نادرست
۷ = سؤالات بدون پاسخ

$$\text{درصد} = \frac{\text{تعداد پاسخ‌های نادرست} - (۳ \times \text{تعداد پاسخ‌های درست})}{۳ \times \text{تعداد کل سؤالات درس مورد نظر}} \times ۱۰۰ \Rightarrow \frac{(\overset{۴۵}{۱۵ \times ۳}) - ۸}{۳۰ \times ۳} \times ۱۰۰ \Rightarrow \frac{۴۵ - ۸}{۹۰} \times ۱۰۰$$

$$\Rightarrow \frac{۳۷}{۹۰} \times \frac{۱۰۰}{۱} \Rightarrow \frac{۳۷۰۰}{۹۰} = ۴۱/۱۱$$

حالا برای اینکه بدونین، چرا نباید به سؤالایی که جواب اونا رو نمی‌دونین، شانسی پاسخ بدین، به یه مثال دیگه توجه کنین.

مثال (۲) : اگه تو همون آزمون ۳۰ سؤالی قبلی، فقط به ۱۵ سؤال، پاسخ درست بدین و اون ۸ تا پاسخ نادرست رو حذف کنین. درصد رو حساب کنین.

در این مثال شما پس از آشنایی با تکنیک‌های تست‌زنی، از جواب دادن به ۸ سؤالی که پاسخ اونا را نمیدونستین، خودداری کردین و فقط به اون ۱۵ سؤالی که از درست بودنشون مطمئن بودین، جواب دادین. ببینین با این کار ساده اما خیلی مهم، چه تغییری ایجاد میشه.

$$\text{درصد} = \frac{۱۵ \times ۳ - ۰}{۳۰ \times ۳} \times ۱۰۰ \Rightarrow \frac{۴۵}{۹۰} \times \frac{۱۰۰}{۱} \Rightarrow \frac{۴۵۰۰}{۹۰} = ۵۰$$

اختلاف روش اوّل و دوّم ٪ ۸/۸۹ = ۴۱/۱۱ - ۵۰

همون‌طورکه می‌بینین، تو روش دوم، بدون اضافه‌کردن حتی یه پاسخ درست، تونستین درصدتونُ به اندازهٔ ٪۸/۸۹ افزایش بدین. یادتون باشه که این کار رو فقط با حذف پاسخای نادرست، انجام دادین، پس از همین الان به خودتون قول بدین؛ فقط به سؤالایی‌که جوابشونو می‌دونین، پاسخ بدین.

یه نکتهٔ خیلی‌ی‌ی مهم در مورد انواع تستا

ما کلاً دو جور تست داریم، تست **آموزشی** و تست **سنجشی**. تستای آموزشی اونایی هستن که ما موقع مطالعه و درس‌خوندن باهاشون برخورد میکنیم. اما تستای سنجشی اونایی هستن که ما تو آزمونای واقعی باهاشون سروکار داریم. مثل آزمونای واقعی کنکور، تیزهوشان و نمونه‌دولتی. هدف تستای آموزشی، یادگیریه، اما هدف تستای سنجشی؛ قبولی تو آزمونه.

تکنیک‌های تست‌زنی ویژهٔ تستای آموزشی و مطالعه

همون‌طوری که گفتیم از این تکنیک‌ها باید موقع مطالعه و یادگیری استفاده کنین؛ تا هم مطالب رو بهتر یاد بگیرین و هم آمادگی‌تونو برای آزمون اصلی افزایش بدین.

۱- تکنیک دایره- ستاره (ویژهٔ مطالعه)

موقع مطالعه و تست‌کارکردن، همهٔ تستا ارزش یکسانی ندارن. بعضی از اونا نکته‌های خیلی مهمی دارن. اگه دارین تستای ایکیوسان و یا هر کتاب دیگه‌ای رو کار میکنین، وقتی به تستای نکته‌دار و مهم میرسین، دور شمارهٔ سؤال، یه دایره بکشین و سمت راستش، با ستاره میزان اهمیتش رو مشخص کنین: *** خیلی خیلی نکته‌دار ** خیلی نکته‌دار * نکته‌دار

این کار باعث میشه تا موقع مرور، به‌راحتی و بدون اینکه وقت زیادی ازتون گرفته بشه، تستای نکته‌دار و مهم رو پیدا کنین.

۲- تکنیک خلاصه‌نویسی (ویژهٔ مطالعه)

حتماً این جملهٔ معروف رو شنیدین: کم رنگ‌ترین جوهرها(نوشته‌ها)از قوی‌ترین حافظه‌ها ماندگارترند. خیلی وقتا توی کلاس درس یا موقع مطالعهٔ مطالب و حل تستا با نکته‌های خیلی مهمی برخورد میکنین؛ اگه این نکته‌ها رو یادداشت نکنین حتماً اونا رو فراموش میکنین. پس زرنگ باشین و این نکته‌ها رو برای خودتون یادداشت کنین. چون این نکته‌ها با زبون خودتون یادداشت شده، موقع مطالعه و مرور شگفت‌زده خواهید شد. برا اینکه به‌صورت معجزه‌آسایی مطالب به ذهنتون برمیگرده و اثر خیلی خوبی توی آزمون‌تون میزاره.

۳- سامانهٔ آزمون‌ساز آنلاین لوح برتر(ویژهٔ مطالعه)

اگه بخواین توی آزمونای آزمایشی مؤسسات مختلف شرکت کنین. باید هزینهٔ زیادی صرف کنین. اما انتشارات لوح برتر این مشکل رو برای شما حل کرده. ما به پاس خرید شما کد فعالسازی (لایسنس) رایگان سامانهٔ آزمون‌ساز آنلاین این کتاب رو به شما هدیه میدیم. با استفاده از این کد فعالسازی می‌تونین وارد سایت لوح برتر بشین و اون رو برای خودتون فعال کنین. این سامانه به شما امکان میده که بی‌نهایت بار انواع آزمونای آزمایشی رو به صورت درس‌به‌درس، مبحثی و یا جامع از خودتون بگیرین و مهارتا و تکنیکای تست‌زنی خودتون رو افزایش بدین. خیلی از تکنیک‌های تست‌زنی در این آزمون‌سازقابل اجرا و تمرین هستن.

٤- درک و فهم متن سؤال

همون‌جوری که توی روش مطالعه، دقیق و مفهومی یاد گرفتن مطالب خیلی مهم بود، توی پاسخ‌دادن به سؤالات تستی و تشریحی هم، فهمیدن متن کامل سؤال و پیداکردن اون چیزی که سؤال از ما خواسته خیلی مهمه. پس تا سؤال رو نفهمیدین به سراغ پاسخ‌دادن نرین.

۵- تست رو حل کنین نه اینکه بزنین.

شنیدین یکی میگه تا حالا ۱۰۰۰ تا تست ریاضی زدم. اما بعد میره آزمون میده نمرش منفی میشه. میدونین چرا؟ چون راست میگه تست رو فقط زده، نه اینکه حل‌کرده باشه. اصلاً مگه تست زدنیه؟ ببینین منظورم اینه که تست حل‌کردنیه نه زدنی؛ یعنی باید با تست دقیقاً مثل یه تمرین تشریحی برخورد کنین. خیلی از دانش‌آموزا به متن یا همون صورت سؤال نگاه میکنن، بعدش میگن خب گزینهٔ (۲) میشه، بعد میرن سراغ پاسخنامهٔ تشریحی و یه نگاه سطحی به پاسخ میندازن و میگن: آها فهمیدم گزینهٔ (۳) درسته. اگه کسی به جای ۱۰۰۰ تا تست ۱۰۰/۰۰۰ تا تست رو هم اینجوری حل کنه، یه پاپاسی هم ارزش نداره و اونو از نظر درسی جلو نمیبره، چون این روش تست کارکردن نیست، فقط توهم برش میداره که میتونه شاخ غول آزمون تیزهوشان یا نمونه‌دولتی رو بشکنه. پس با تست، مثل یه تمرین تشریحی برخورد کنین و اون رو از صفر تا صدش حل کنین.

۶- تکنیک خط‌کشی

باید متن هر سؤال رو با دقت بخونین . کلمه‌هایی مثل همه، هیچ‌یک، هرگز، است، نیست، درست، نیست، بزرگترین، نادرست، کمترین، بیشترین و ... خیلی مهم هستن. علاوه بر این به داده‌های سؤال و خواسته‌های اون هم توجه کنین. یکی از تکنیک‌های مهم تست‌زنی اینه که زیر جاهای مهمش خط بکشین تا بفهمین سؤال چی داده و چی میخواد و شما از چه راهی میتونین به پاسخ درست برسین.

کمی بخندیم: با دوستم یواشکی صحبت میکردم ، معلمم اومد با خط‌کش بهم اشاره کرد و گفت :ته این خط‌کش یه آدم ابله وجود داره. منم گفتم : منظورتون کدوم تهشه ؟! دیگه نمیدونم چی شد، اخراج شدم !!

۷- تکنیک عجله ممنوع

سریع بودن با عجله‌کردن خیلی فرق داره، اینکه میگن عجله کار شیطونه؛ یکی از مصادیقش همین جاس. درسته زمان پاسخگویی به سؤالای تستی کمه، اما شما باید درعین سریع بودن، دقیق هم باشین. برای این کار باید اونقدر تست آموزشی حل کنین که توی جلسهٔ آزمون‌های آزمایشی و یا آزمون اصلی، تستا براتون آشنا باشن تا هُل نشین. ممکنه وقتی دارین این کتاب رو کار میکنین یه تست ۱۰ دقیقه هم وقتتون رو بگیره، این کاملاً طبیعیه، اما اگه پشتکار داشته باشین و همه تستا رو به قصد یادگیری مفهومی و با دقت حل کنین، به تدریج متوجه میشین که سرعتتون هم داره زیاد میشه.

۸- شانسی نزنین و پاسخای منفی رو کاهش بدین

همون‌طوری که توی مثال (۲) نحوهٔ درصدگیری گفتیم. تا جایی که میتونین پاسخای نادرستتون رو کم کنین. چون به‌ازای هر یه دونه پاسخ نادرست، یه نمره منفی میگیرین، پس هیچ وقت سؤالا رو شانسی جواب ندین، چون نه تنها نمره‌ای نمیگیرین، بلکه نمره هم از دست میدین.

۹- تکنیک کنترل پاسخبرگ

خیلی وقتا جواب بعضی از سؤالا رو نمیخواین بدین. وقتی سراغ سؤال بعدی میرین و جوابشو میخواین توی پاسخبرگ علامت بزنین، باید حواستون باشه که اشتباهی، جواب اون رو به‌جای جواب سؤال قبلی، علامت نزنین. برای حل این مشکل؛ به شما پیشنهاد میکنیم وقتی سؤالی رو جواب نمیدین؛ سمت راست شمارهٔ اون سؤال، تو پاسخبرگ، با مداد یه خط کمرنگ بکشین تا براتون مشخص بشه که این سؤال رو جواب ندادین و جواب رو اشتباهی توی اون علامت نزنین. بهتره بعد از جواب دادن به هر ۱۰ سوال، یه بار شمارهٔ سوالای توی دفترچهٔ سوالا رو با پاسخبرگ، مطابقت بدین.

* پاسخبرگ: برگه‌ای که با مداد جوابِ سؤالا رو توش علامت گذاری میکنین. پاسخنامه: دفترچه‌ای که پاسخ تشریحی سؤالا توش نوشته شده.

۱۰- علامت گذاری در برگهٔ پاسخبرگ

خیلی از بچه‌ها، پاسخارو اول تو دفترچهٔ سؤالا، علامت‌گذاری میکنن و آخر آزمون اونا رو به پاسخبرگ منتقل میکنن. اگه یه اشتباه کوچیک پیش بیاد و یکی از سؤالا جابجا وارد بشه. چی میشه؟ آیا نتیجهٔ کل زحماتشون هدر نمیره؟ بنابراین به شما توصیه میکنیم که حتماً جواب هر سؤال رو، همون لحظهٔ رسیدن به پاسخش ، تو پاسخبرگ وارد کنین و این کار رو به انتهای آزمون موکول نکنین، چون این‌کار هم خطرناکه و هم ممکنه وقت کم بیارین و نتونین اون رو درست انجام بدین.

۱۱- تکنیک ذره‌بین

توی این تکنیک، پس از حل مسئله و قبل از اینکه گزینهٔ درست رو انتخاب کنین. یه‌بار دیگه به متن سؤال با دقت توجه کنین و به چیزایی که سؤال داده و یا چیزایی که خواسته و به قول ریاضیدان‌ها به «فرضیات مسئله و یا مجهول خواسته‌شده» توجه کنین. شاید فرضیات مسئله و یا مجهول خواسته‌شده، توی انتخاب گزینهٔ درست تأثیر داشته باشه و پاسخ اولی که بهش رسیدیم رو تغییر بده. مثل یه کارآگاه دقیق باشین و با ذره‌بین‌تون به جزئیات توجه کنین. سؤال زیر رو ببینین:

اگر $\frac{۱}{۳}$ عددی را از ۲ کم کنیم، حاصل برابر با نصف همان عدد خواهد شد. پنج برابر آن عدد کدام است؟

۱) $\frac{۱۲}{۵}$ ۲) ۶۰- ۳) ۱۲ ۴) ۱۲-

$$۲-\frac{۱}{۳}x=\frac{۱}{۲}x \xrightarrow[\text{برای از بین رفتن مخرج‌ها}]{\text{طرفین معادله ضربدر ۶ شود}} ۶\times۲-۶\times\frac{۱}{۳}x=۶\times\frac{۱}{۲}x \rightarrow ۱۲-۲x=۳x$$

$$\rightarrow -۲x-۳x=-۱۲ \rightarrow -۵x=-۱۲ \rightarrow x=\frac{-۱۲}{-۵}=\frac{۱۲}{۵}$$

خیلیا، مثل پاسخ مقابل، تو نگاه اول به گزینهٔ «۱» میرسن!!

$$۵\times\left(\frac{۱۲}{۵}\right)=۱۲$$

اما اگر حواستون جم و جور باشه و به تکنیک ذره‌بین توجه کنین و یه‌بار دیگه متن سؤال رو با دقت بخونین، متوجه میشین که سؤال، پنج برابر عدد به‌دست‌آمده رو می‌خواد. پس گزینهٔ «۳» درسته نه «۱».

۱۲- تکنیک گزینه‌بازی

تو این روش نیازی به حل کامل تست ندارین و با استفاده از گزینه‌ها میتونین به جواب درست برسین. در بیشتر مواقع، میشه با انتخاب یک عدد فرضی و قراردادن اون در فرض مسئله، به درستی و نادرستی برخی گزینه‌ها پی‌برد. نکتهٔ مهم اینه که، عدد فرضی باید تو بعضی از گزینه‌ها باشه و تو بعضیای دیگه نباشه. به این تست نگاه کنین:

اگر t بین ۳ و ۷ باشد، $t-۶$ بین کدام اعداد قرار می‌گیرد؟

۱) ۲- و ۱ ۲) ۳- و ۱ ۳) ۳- و ۱- ۴) ۲- و ۱-

با توجه به گزینه‌ها، مقدار t رو برابر با ۷ درنظر می‌گیریم تا دو گزینهٔ (۳) و(۴) رد بشن و دو گزینهٔ (۱) و(۲) درست باشن. برای پیدا کردن پاسخ درست، بین دو گزینهٔ باقیمانده، یه عدد دیگه رو امتحان می‌کنیم. با امتحان عدد ۳ برای t میبینیم، جواب درست گزینهٔ (۲) میشه.

مدیریت زمان توی جلسهٔ آزمون خیلی مهمه. برای اینکه بتونین زمان خودتونو مدیریت کنین باید از تکنیک‌های مدیریت زمان استفاده کنین. در ادامه ۲ تا از مهمترین تکنیک‌های مدیریت زمان رو توضیح میدیم.

۱۳- تکنیک بعلاوه منها (+ -)

خیلی از دانش‌آموزا، وقت زیادی رو روی سؤالای اول دفترچه میزارن. این کار باعث میشه که وقت کم بیارن. برای حل این مشکل شما میتونین از تکنیک (+ -) استفاده کنین تا بتونین زمان آزمون رو مدیریت کنین. به‌طور کلی سؤالای هر آزمون سه دسته بیشتر نیستن:

۱- سؤالایی که پاسخ اونا رو میدونین «سؤالای آسون»

۲- سؤالایی که اگه وقت روشون بذارین، می‌تونین پاسخ‌شونو پیدا کنین «سؤالای زمانبر»

۳-سؤالایی که پاسخ اونا رو نمی‌دونین. «سؤالای سخت»

برای استفاده از این تکنیک، سؤالایی رو که بلدین، جواب بدین. اما سؤالایی که زمانبر یا سخت هستن رو علامت‌گذاری کنین. توی دفترچهٔ سؤالا، دور شمارهٔ سؤالایی که وقت زیادی میگیرن (زمانبر) یه دایره بکشین و سمت راست اون، یه بعلاوه (+) قرار بدین. معنی این (+) اینه که من میتونم این سؤال رو حل کنم اما چون وقت زیادی میگیره؛ الان بهش جواب نمیدم، آخر آزمون میام سراغش.

مثل: سؤالای ۲ و ۵.

اما اگه سؤالی براتون سخته، دور شمارهٔ سؤال، توی دفترچه سؤالا دایره بکشین و سمت راستش، علامت منها (-) بزنین. مثل سؤال (۳). معنی این علامت اینه که این سؤال برای من سخته، آخر آزمون، بعد از سؤالای زمانبر میرم سراغش.

با استفاده از تکنیک (-،+) اگه وقت هم کم بیارین و بخوان دفترچه رو هم از شما بگیرن، خیلی ناراحت نمیشین؛ چون حداقل خیالتون راحته که به کل سؤالایی که بلد بودین، جواب دادین و اگه سؤالی هم مونده باشه؛ یا زمانبره یا دشوار.

قرآن و هدیه‌های آسمان

۱- عبارت قرآنی «... عَسیٰ اَنْ یَکُنَّ خَیْرًا مِنْهُنَّ وَ لا تَلْمِزو
۱) آیه‌ی ۱۰ سوره‌ی مجادله ۲) آیه‌ی ۱۱ سور

+ ۲- کدام گروه از واژه‌ها درست معنا شده‌اند؟
۱) مُحسِنین (نیکوکاران) -مُسَمّی (معیّن) -تَقَبَّل (بپذی
۲) اتّقوا (اتفاق کنید) -اِتَّقُوا (تقوا پیشه کنید) -نَحْنُ
۳) اَنْتَ (تو) -اِثْمٌ (نام) -تَعقِلون (اندیشه می‌کنید) -أ
۴) توبوا (توبه کردند) -تَعْمَلونَ (عمل می‌کنید) -تَتَو

— ۳- ترجمه‌ی آیه‌ی ۳ سوره‌ی بقره با کدام گزینه کامل م
«الَّذین یُؤْمِن
«کسانی که ..... به عالم غ
۱) ایمان آوردند -برپا کرده بودند -ایشان -انفاق ک
۳) ایمان آورده بودند -برپا کردند -آن‌ها -انفاق کر

۴- نازنین فاطمه به سنّ تکلیف رسیده است. کدام‌یک ا
۱) برادرِ دخترِ خواهرِ مادرش ۲) پسرِ خواهرِ برا

+ ۵- در حماسه‌ی دفاع مقدس نام برخی عملیات از آیات
۱) مطلع الفجر (قدر) -فتح (فتح)
۳) انصار (آل عمران) -نصر(نصر)

مراحل استفاده از تکنیک (+،-):

۱- اول به تمام سؤالایی که براتون راحته جواب بدین. این کار رو تا رسیدن به آخرین سؤال دفترچه انجام بدین.

۲- بعد برین سراغ سؤالای بعلاوه دار و تا آخرین سؤال دفترچه ادامه بدین.

۳- تو مرحلهٔ آخر، اگه وقت اضافه آوردین سؤالای (-) دار رو بررسی کنین. ببینین؛ میتونین توی اونا سؤالایی رو پیدا کنین که بهش جواب بدین. فقط حواستون به نمرهٔ منفی این سؤالا باشه. یعنی؛ اگه مطمئن شدین که جوابشون صددرصد درسته، بهشون پاسخ بدین.

تو تکنیک بعلاوه (+)، دور سؤالای زمانبر دایره بکشین و سمت راست اون، علامت بعلاوه (+) بذارین.

تو تکنیک منها (-)، دور سؤالای دشوار دایره بکشین و سمت راست اون، علامت منها (-) بذارین.

۱۴- تکنیک غلبه بر وسواس پاسخگویی

خیلی از دانش‌آموزا وقتی به سؤال گیر میدن و تلاش میکنن تا هر طوری شده اون رو حل کنن. این روحیه قابل ستایشه. اما این روش فقط برای تستای آموزشی که توی خونه ویا مدرسه حل میکنین خوبه. سرجلسهٔ آزمون اصلی این وسواس و گیردادن فاجعه به بار میاره. یادتون باشه که هر سؤال چه سخت و چه آسون، اثرش توی نمره یکسانه. وقتی ما برا یه سؤال زمانبر وقت بیشتری میذاریم؛ در اصل داریم از وقت سؤالای آسون هزینه میکنیم. این روش باعث میشه تا بازندهٔ آزمون باشیم. باید زیرک و باهوش باشیم؛ اگه یه سؤال داره زیادی وقتمون رو میگیره، بلافاصله اون رو وِل کنیم و بریم سراغ سؤال بعدی و از تکنیک بعلاوه و منها استفاده کنیم.

۱۵- مهم‌ترین تکنیک تست‌زنی لوح برتر (توجه به بودجه‌بندی سؤالات آزمون تیزهوشان و نمونه‌دولتی)

پانزدهمین تکنیک تست‌زنی انتشارات لوح برتر، تکنیک «توجه به بودجه‌بندی سؤالات» هستش. برای استفاده از تکنیک، کافیه مثل یه کشاورز که به‌دنبال یه زمین حاصل‌خیز میگرده تا محصول خوبی تولید کنه، شما زرنگ باشین و بگردین، فصل‌ها و درسایی رو که مهمترن و سوالای بیشتری از اونا میاد رو مشخص کنین و روی اونا بیشتر مانور بدین. خلاصه‌ش اینه که مباحث سؤال‌خیز رو بیشتر بخونین. (خوب من از کجا بدونم، کدوم درسا و کدوم فصلا سوال‌خیزترن؟) نگران این موضوع نباشین واحد مشاورهٔ انتشارات لوح برتر اینکارو برای شما انجام داده. در ادامه نمودارهای بودجه‌بندی سؤال‌خیزی هر کدام از فصلا یا درسای کتابای پایه نهم رو تو آزمون تیزهوشان و نمونه‌دولتی با هم بررسی میکنیم.

نمودار مقایسه‌ای سؤال‌خیزی درس ریاضی در آزمون تیزهوشان و نمونه‌دولتی

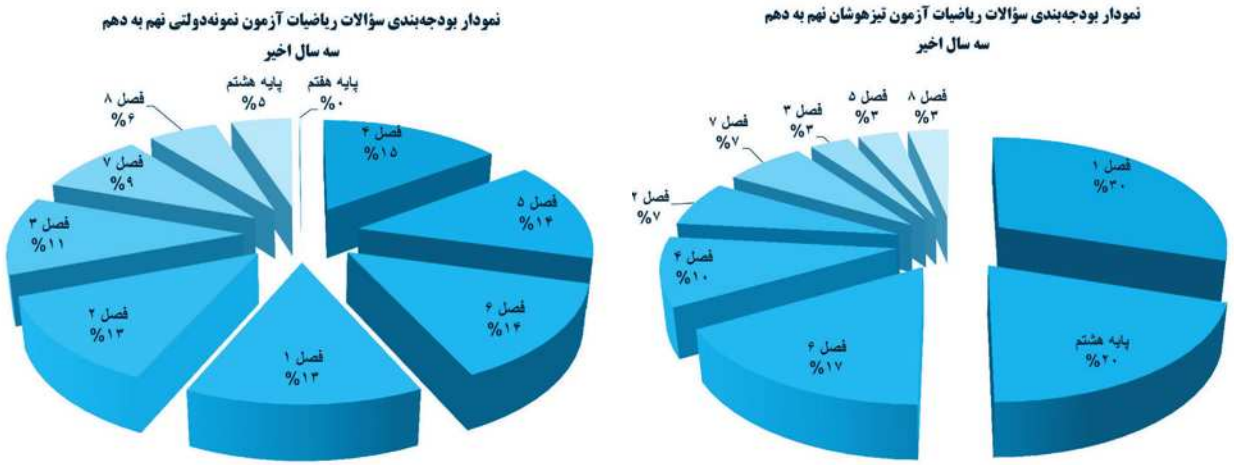

همونطوری که میبینین تو آزمون تیزهوشان، بیشتر سوالا از فصلای ۱، ۶ و ۴ هستش و ۲۰ درصد هم از پایهٔ هشتم اومده. اما توی آزمون نمونه‌دولتی تقریباً سوالا بین تمام فصلا تقسیم شده. اما با این وجود فصلای ۴، ۵، ۶، ۱،۲ و ۳ بین ۱۵ تا ۱۱ درصد سوالا رو به خودشون اختصاص دادن. در کل میشه نتیجه گرفت که توی دوتا آزمون، فصلای ۱،۴ و ۶ سؤال‌خیزتر از بقیه هستن. اما بهتر بیشتر به نمودار آزمون نمونه‌دولتی توجه کنین. چون امکان طرح سوال از فصلای دیگه هم هست. تو بقیهٔ درسا فقط نمودارها رو میاریم و تحلیل و بررسی رو میذاریم به عهدهٔ خودتون.

نمودار مقایسه‌ای سؤال‌خیزی درس علوم تجربی در آزمون تیزهوشان و نمونه‌دولتی

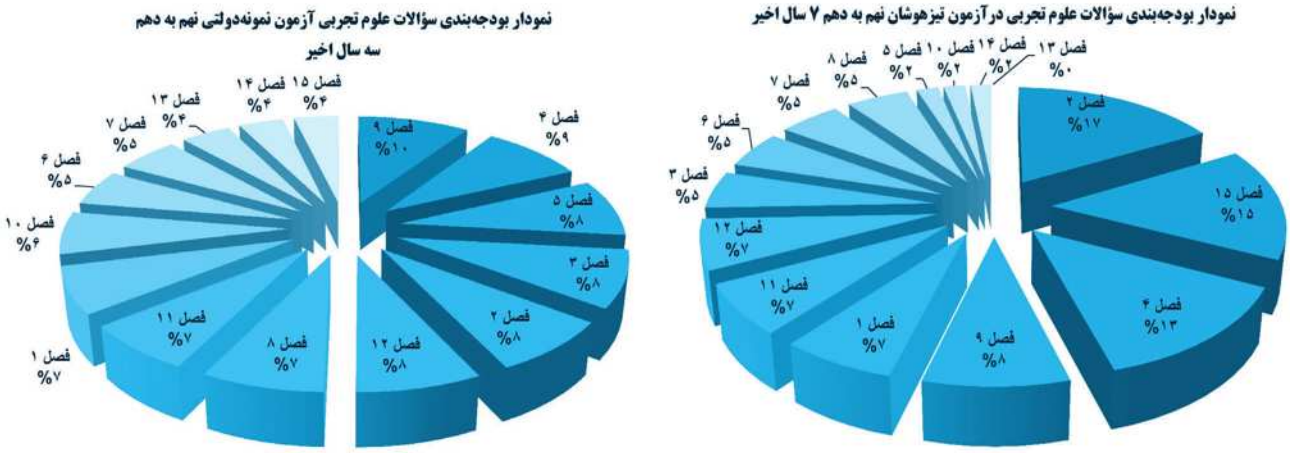

نمودار مقایسه‌ای سؤال‌خیزی درس ادبیات در آزمون تیزهوشان و نمونه‌دولتی

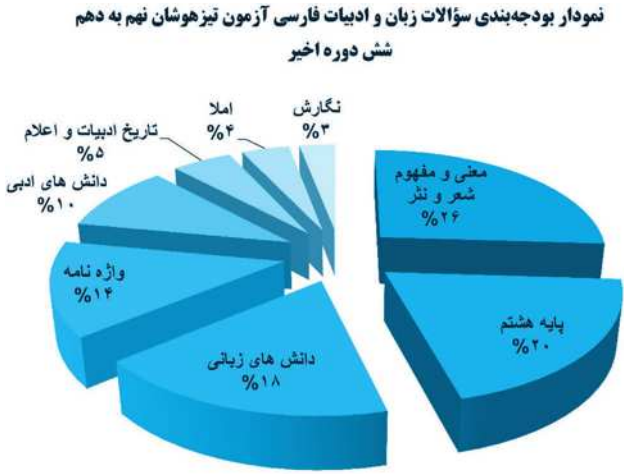

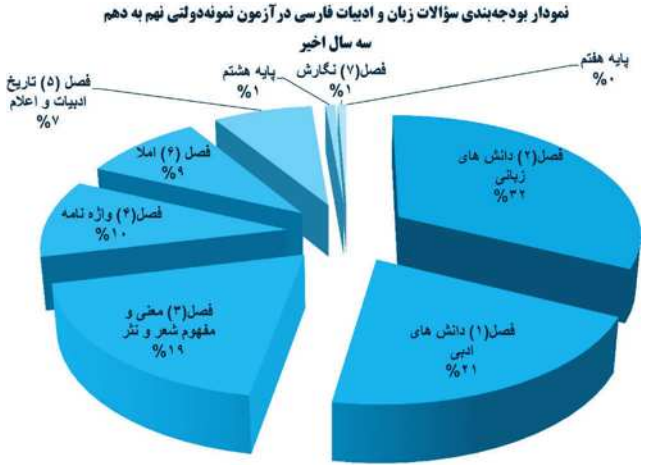

نمودار مقایسه‌ای سؤال‌خیزی درس مطالعات اجتماعی در آزمون تیزهوشان و نمونه‌دولتی

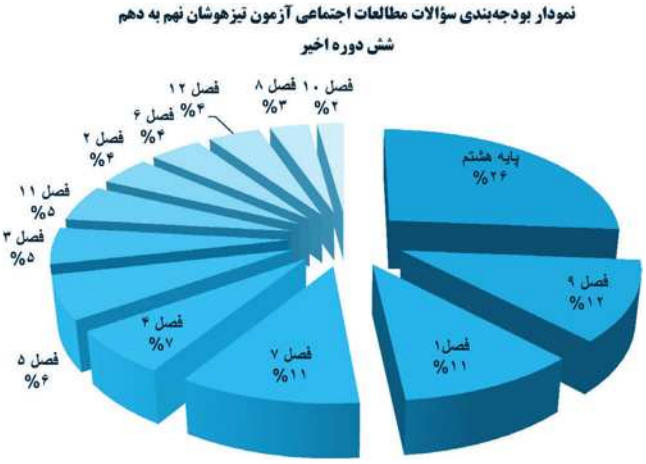

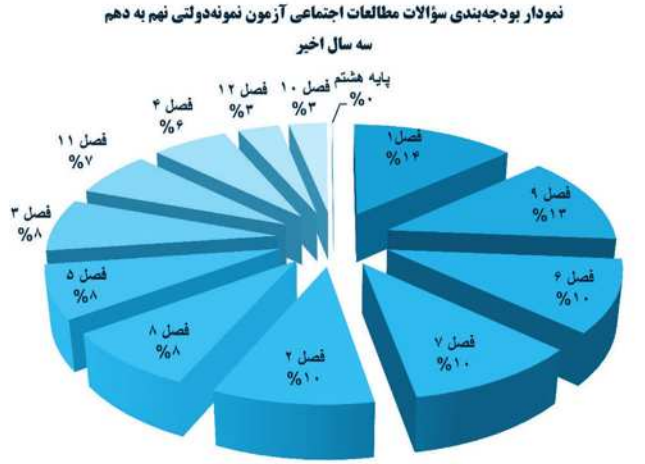

نمودار سؤال‌خیزی درس پیام‌های آسمان در آزمون نمونه‌دولتی

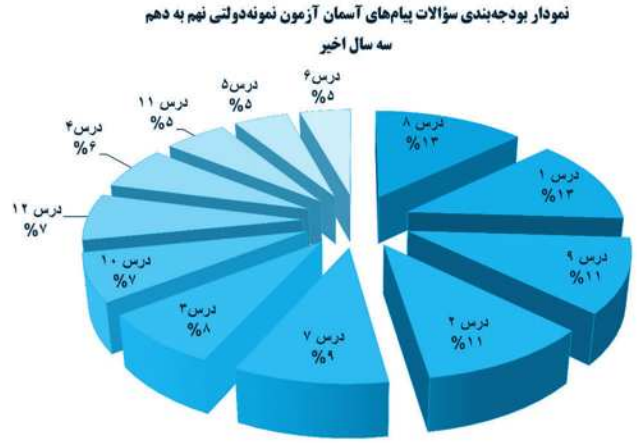

نمودار سؤال‌خیزی درس قرآن در آزمون نمونه‌دولتی

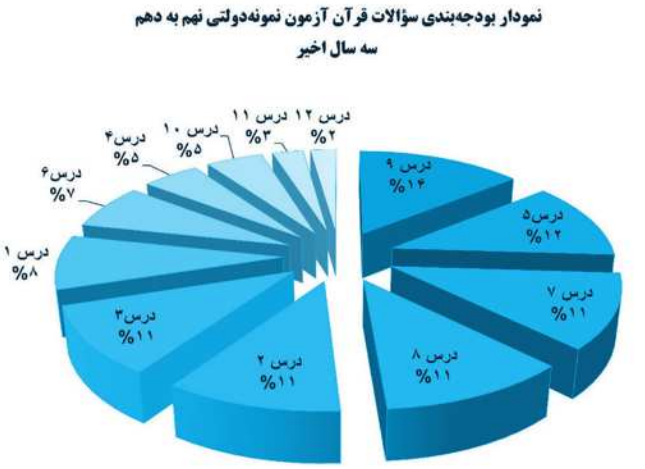

نمودار سؤال‌خیزی درس زبان انگلیسی در آزمون نمونه‌دولتی

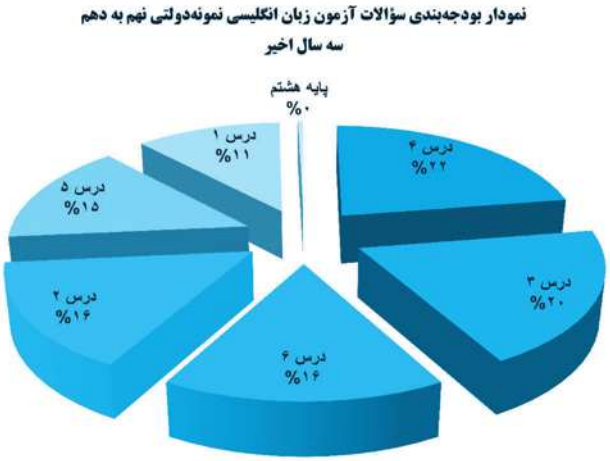

نمودار سؤال‌خیزی درس عربی در آزمون نمونه‌دولتی

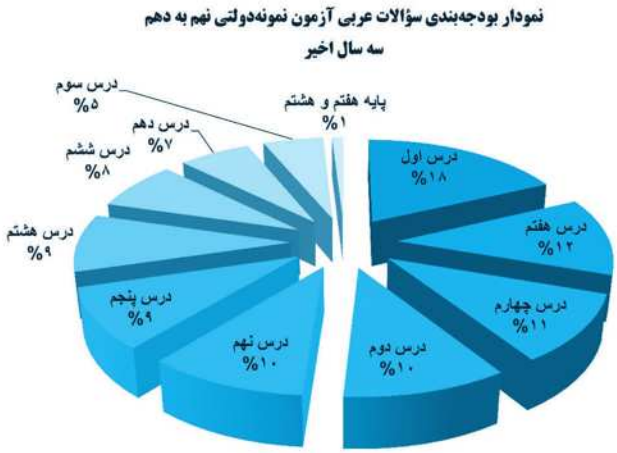

با چه درصدی می‌توانیم در آزمون قبول شویم؟

برای موفّقیّت در آزمون، نیازی نیست که به تمام سؤالات پاسخ دهید. اگر شما درصدهای زیر را کسب کنید؛ به احتمال بسیار زیاد جزء افراد پذیرفته‌شده، خواهید بود. باید توجه کنید که به‌طور کلی قبول‌شدن در مدارس تیزهوشان سخت‌تر از مدارس نمونه‌دولتی می‌باشد؛ لذا درصدهای بهتری می‌خواهد.

حداقل نمرهٔ لازم برای قبول شدن در آزمون تیزهوشان پایه دهم

حداقل درصد لازم برای قبولی	استعداد تحلیلی یا هوش	قرآن و معارف اسلامی	زبان و ادبیّات فارسی	مطالعات اجتماعی	علوم تجربی	ریاضیات	میانگین تقریبی
شهرهای بزرگ	۶۰	۶۰	۶۰	۶۰	۶۰	۵۰	۶۰
شهرهای کوچک	۴۰	۶۰	۶۰	۶۰	۴۰	۴۰	۵۰

همان‌طور که می‌بینید به دلیل رقابت بیش‌تر در شهرهای بزرگ و مراکز استان‌ها برای پذیرفته‌شدن در آزمون تیزهوشان باید میانگین درصدهای شما به حدود ۶۰ درصد برسد. بررسی‌های ما نشان می‌دهد که این میزان برای شهرهای کوچک حدود ۵۰ درصد است.

حداقل نمرهٔ لازم برای قبول شدن در آزمون نمونه‌دولتی پایه دهم

حداقل درصد لازم برای قبولی	قرآن و پیام‌ها	فارسی	عربی	مطالعات	زبان انگلیسی	علوم تجربی	ریاضیات	میانگین تقریبی
شهرهای بزرگ	۶۰	۵۰	۴۰	۵۰	۵۰	۴۰	۳۵	۵۰
شهرهای کوچک	۵۰	۴۰	۴۰	۴۰	۴۰	۳۰	۲۵	۴۰

برای پذیرفته‌شدن در آزمون نمونه‌دولتی در شهرهای بزرگ و مراکز استان‌ها، باید میانگین درصدهای شما به حدود ۵۰ درصد برسد. این میزان برای شهرهای کوچک حدود ۳۵ درصد است.

نکات کلیدی و مهم در پاسخگویی به سؤالات چهار گزینه‌ای یا تستی

۱- به خدای مهربون توکل کنین و به توانایی‌ها و معلومات‌تون اعتماد داشته باشین.

۲- با برنامه درس بخونین و تو کارتون تلاش و جدّیّت داشته باشین.

۳- سؤالایی که توی اونا مشکل دارین رو علامت‌گذاری کنین و اشکالای علمی خودتون رو برطرف کنین. پاسخای تشریحی سؤالا رو مجدداً بررسی کنین و در صورت نیاز، از دبیر و یا همکلاسی‌هاتون کمک بگیرین. در مورد سوالا و پاسخ‌هاشون بحث و تبادل نظر کنین.

۴- در پاسخگویی به سؤالا عجله نکنین. در جلسهٔ آزمون آرامش‌تون رو حفظ کنین. یادتون باشه که اگه سؤالی سخت باشه، برای همه سخته.

۵- تمامِ گزینه‌های هر سؤال رو با دقّت بخونین؛ شاید آخرین گزینه، کامل‌تر از بقیه باشه.

۶- تا میتونین تست کار کنین، تستای کتاب «خان هفتم ریاضی لوح برتر» رو هم کار کنین.

۷- پاسخ سؤالا رو بلافاصله در پاسخبرگ علامت بزنین.

۸- کمی از وقت سؤالای هر درس رو ذخیره کنین تا بتونین، آخر آزمون، به سؤالای جا موندهٔ احتمالی پاسخ بدین.

۹- تو آزمونای آمادگی که از خودتون می‌گیرین، از تکنیک‌های تست‌زنی استفاده کنین، تا برا آزمون اصلی، مهارت کافی داشته باشین.

۱۰- با سامانهٔ آزمون‌ساز فوق پیشرفتهٔ لوح برتر که در اختیار دارین، مهارتای تست‌زنی خودتون رو افزایش بدین و تلاش کنین تا تو هر آزمون، تعداد پاسخای اشتباه‌تون رو کاهش بدین. اول، از آزمونای مبحثی و درس‌به‌درس، شروع کنین.

برای اجرای آزمون‌های آزمایشی میتونین از پاسخبرگ انتهای کتاب استفاده کنین.

ریاضیات نهم

فصل(۱) : مجموعه‌ها ۲۰

پاسخ‌های تشریحی و آموزشی ۲۷

فصل(۲) : عددهای حقیقی ۳۴

پاسخ‌های تشریحی و آموزشی ۴۱

فصل(۳) : استدلال و اثبات در هندسه ۴۶

مبحث(۱) : هندسه (تشابه و استدلال در هندسه) ۴۸

مبحث(۲) : چندضلعی‌ها ۵۰

مبحث(۳) : مثلث‌ها ۵۳

مبحث(۴) : دایره‌ها ۵۷

پاسخ‌های تشریحی و آموزشی ۶۱

فصل(۴) : توان و ریشه ۷۴

پاسخ‌های تشریحی و آموزشی ۸۱

فصل(۵) : عبارت‌های جبری ۸۷

پاسخ‌های تشریحی و آموزشی ۹۳

فصل(۶) : خط و معادله‌های خطی ۱۰۰

پاسخ‌های تشریحی و آموزشی ۱۰۶

فصل(۷) : عبارت‌های گویا ۱۱۳

پاسخ‌های تشریحی و آموزشی ۱۱۸

فصل(۸) : حجم و مساحت ۱۲۴

پاسخ‌های تشریحی و آموزشی ۱۳۰

فصل اول: مجموعه‌ها

درسنامه

آموزش نکات طلایی:

۱- دو مجموعه مساوی: دومجموعه‌ای که هر عضو اولی در دومی و هر عضو دومی در اولی باشد.

مثال: اگر $\{x+۳,۵,y-۶\}=\{۵,۷\}$ باشد، آنگاه $x+y$ حداکثر چند است؟

حالت‌های زیر ممکن است اتفاق بیفتد:

$$۱)\begin{cases}x+۳=۵\\y-۶=۷\end{cases}\Rightarrow x=۲\,,\,y=۱۳\Rightarrow x+y=۱۵$$

$$۲)\begin{cases}x+۳=۷\\y-۶=۷\end{cases}\Rightarrow x=۴\,,\,y=۱۳\Rightarrow x+y=۱۷$$

$$۳)\begin{cases}x+۳=۷\\y-۶=۵\end{cases}\Rightarrow x=۴\,,\,y=۱۱\Rightarrow x+y=۱۵$$

حداکثر مقدار برابر ۱۷ است.

۲- اگر به اعضای یک مجموعه، m عضو اضافه کنیم، تعداد زیر مجموعه‌هایش ۲^m برابر می‌شود و اگر m عضو کم کنیم تعداد زیرمجموعه‌هایش تقسیم بر ۲^m می‌شود.

۳- تعداد اعضای مجموعهٔ A را با n(A) نمایش می‌دهیم و داریم:

$$n(A\cup B)=n(A)+n(B)-n(A\cap B)$$

$$n(A\cup B\cup C)=n(A)+n(B)+n(C)-n(A\cap B)-n(A\cap C)-n(B\cap C)+n(A\cap B\cap C)$$

۴-

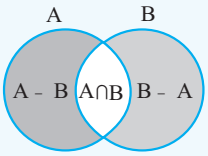

تفاضل متقارن دو مجموعه:

$$A\Delta B=(A-B)\cup(B-A)$$

$$A\Delta B=(A\cup B)-(A\cap B)$$

۵- مجموعه‌های اعداد معروف:

$$\underset{\text{طبیعی}}{\mathbb{N}}\subseteq\underset{\text{حسابی}}{\mathbb{W}}=\mathbb{I}\subseteq\underset{\text{صحیح}}{\mathbb{Z}}\subseteq\underset{\text{گویا}}{\mathbb{Q}}\subseteq\underset{\text{حقیقی}}{\mathbb{R}}$$

۶- $A\cap(B-C)=(A\cap B)-(A\cap C)$

۷- $(A\cup B)-C=(A-C)\cup(B-C)$

۸- $\bigcup_{n=۱}^{۱۰}A_n=A_۱\cup A_۲\cup A_۳\cup\ldots\cup A_{۱۰}$

۹- $\bigcap_{n=۱}^{۱۳}A_n=A_۱\cap A_۲\cap A_۳\cap\ldots\cap A_{۱۳}$

۱۰- تعریف فاکتوریل: $n!=۱\times۲\times۳\times\ldots\times n\qquad(۰!=۱!=۱)$

۱۱- تعداد زیرمجموعه‌های r عضوی از یک مجموعهٔ n عضوی برابر است با: $\frac{n\times(n-1)\times(n-2)\times\ldots\times(n-r+1)}{1\times2\times3\times\ldots\times r}$ یا $\frac{n!}{r!(n-r)!}$

مثال: تعداد زیرمجموعه‌های ۲ عضوی از یک مجموعهٔ ۱۰ عضوی را به‌دست آورید.

$$\frac{n!}{r!(n-r)!}=\frac{10!}{2!(10-2)!}=\frac{10\times9\cancel{\times8\times7\times6\times5\times4\times3\times2\times1}}{(2\times1)\times\cancel{(8\times7\times6\times5\times4\times3\times2\times1)}}=\frac{10\times9}{2}=45 \quad \text{یا} \quad \frac{10\times9}{2\times1}=45$$

۱۲- پیشامد متمم: اگر A پیشامدی در فضای نمونه S باشد، پیشامد A' را متمم پیشامد A می‌گوییم، هرگاه $A\cup A'=S$ باشد و در این مورد همواره داریم:

$$P(A)+P(A')=1\Rightarrow P(A')=1-P(A)$$

مثال: دو تاس را با هم پرتاب می‌کنیم. احتمال اینکه مجموع دو عدد روشده کمتر از ۱۱ باشد، را بیابید.

بهتر است احتمال اینکه مجموع اعداد روشده کمتر از ۱۱نباشد (۱۱ یا ۱۲ باشد) را بیابیم:

مجموع ۱۱ و ۱۲ نباشد $=A=\{(5,6)(6,5)(6,6)\}\Rightarrow n(A)=3\ ,\ n(s)=36$

$\Rightarrow P(A)=\frac{n(A)}{n(s)}=\frac{3}{36}$ مجموع کمتر از ۱۱ باشد. $P(A^1)=1-\frac{3}{36}=\frac{33}{36}=\frac{11}{12}$

سؤالات تیزهوشان و نمونه‌دولتی نهم — فصل اول: مجموعه‌ها

۱- اگر مجموعهٔ A یک مجموعهٔ ۲۱ عضوی و مجموعهٔ B یک مجموعهٔ ۱۶ عضوی باشد و $n(A\cap B)=5$ باشد، در این صورت مجموعهٔ $(B-A)\cup(A-B)$ چند عضو دارد؟ (نمونه‌دولتی شهر تهران ۱۴۰۱-۱۴۰۰)

۱) ۳۲ ۲) ۲۷ ۳) ۳۷ ۴) ۴۲

۲-

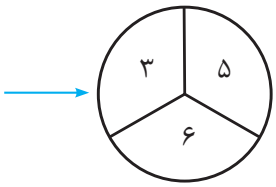

صفحه چرخندهٔ زیر را سه بار می‌چرخانیم و هر بار اعداد روی عقربه را می‌خوانیم و به ترتیب از چپ به راست می‌نویسیم. احتمال این‌که عدد سه رقمی حاصل، مضرب ۳ باشد چقدر است؟ (پیشرفت تحصیلی سمپاد ۹۶-۹۵)

۱) $\frac{3}{10}$ ۲) $\frac{1}{3}$

۳) $\frac{2}{7}$ ۴) $\frac{7}{10}$

۳- اگر $A=\{\{a,\{a\}\},a\}$ باشد، چه تعداد از روابط زیر درست هستند؟ (پیشرفت تحصیلی شهرستان‌های استان تهران ۹۵-۹۴)

الف) $\{a\}\in A$ ب) $\{a,\{a\}\}\subseteq A$ پ) $a\in A$ ت) $\{\{a\}\}\subseteq A$ ث) $\{a\}\subseteq A$

۱) ۲ ۲) ۳ ۳) ۴ ۴) ۵

۴- کدام گزینه نمی‌تواند همیشه درست باشد؟ (پیشرفت تحصیلی شهرستان‌های استان تهران ۹۵-۹۴)

۱) $(A\cap B)\subseteq(A\cup B)$ ۲) $B\subseteq(A\cup B)$

۳) $(A\cap B)\subseteq B$ ۴) $(A\cup B)\subseteq A$

۵- اگر $A\subseteq B$ باشد، حاصل $(A-B)\cup(B-A)\cup(A\cap B)$ کدام است؟ (نمونه‌دولتی شهر تهران ۹۶-۹۵)

۱) A ۲) B ۳) $B-A$ ۴) $\varnothing$

۶- در یک کلاس ۴۰ نفره، ۱۸ نفر به زبان انگلیسی مسلط و ۲۵ نفر ورزشکار هستند و ۱۰ نفر هم ورزشکار هم به زبان انگلیسی تسلط دارند. از این کلاس یک دانش‌آموز به تصادف انتخاب می‌کنیم. چقدر احتمال دارد دانش‌آموز انتخاب‌شده نه ورزشکار و نه مسلط به زبان انگلیسی باشد؟ (نمونه‌دولتی خوزستان ۱۴۰۰-۱۳۹۹)

۱) $\frac{۳}{۸}$ ۲) $\frac{۱۷}{۴۰}$ ۳) $\frac{۷}{۴۰}$ ۴) $\frac{۲۳}{۴۰}$

۷- مجموعهٔ $A=\{x \mid x^۲ \in \mathbb{N}, x \le ۴\}$ و $B=\{x^۲ \mid x \in \mathbb{N}, x \le ۴\}$ مفروض است. مجموعهٔ $A \cap B$ دارای چند زیرمجموعه می‌باشد؟ (نمونه‌دولتی آذربایجان غربی و اردبیل ۹۶-۹۵)

۱) ۱ ۲) ۲ ۳) ۳ ۴) ۴

۸- اگر $A \cap B = A$ و $C \subseteq A$ باشد، حاصل عبارت روبه‌رو کدام است؟ $(A-B)\cup(C\cup B)$ (نمونه‌دولتی اصفهان و کهگیلویه و بویراحمد ۹۶-۹۵)

۱) B ۲) C ۳) $\{\ \}$ ۴) $C\cup A$

۹- دو مجموعهٔ $\{y,۸,z\}$ و $\{x,۳\}$ برابرند. بیش‌ترین مقدار عبارت $x+y-z$ کدام است؟ (نمونه‌دولتی بوشهر، خوزستان، کرمانشاه و شهرستان‌های استان تهران ۹۶-۹۵)

۱) ۸ ۲) ۱۳ ۳) ۱۷ ۴) ۱۹

۱۰- مجموعهٔ $A=\{x^y \mid x,y \in \mathbb{Z}, xy=۴\}$، چند عضو دارد؟ (نمونه‌دولتی البرز و قزوین ۹۶-۹۵)

۱) سه تا ۲) چهار تا ۳) شش تا ۴) پنج تا

۱۱- مجموعهٔ $A=\{۱,۲,۳,۴,...,۱۰\}$ چند زیرمجموعه دارد که کوچکترین عضو آن عدد ۱ و بزرگترین عضو آن عدد ۱۰ باشد؟ (نمونه‌دولتی گیلان ۱۴۰۱-۱۴۰۰)

۱) $۲^۹$ ۲) $۲^۸$ ۳) $۲^۷$ ۴) $۲^۶$

۱۲- یک تاس به‌گونه‌ای ساخته شده است که احتمال روشدن هر عدد فرد، ۳ برابر روشدن هر عدد زوج است. این تاس و دو سکهٔ سالم را پرتاب می‌کنیم، احتمال اینکه سکه‌ها، پشت و تاس، عدد اول فرد بیاید چقدر است؟ (شبیه‌سازی‌شده تیزهوشان ۹۸-۹۷)

۱) $\frac{۱}{۶}$ ۲) $\frac{۱}{۸}$ ۳) $\frac{۱}{۴}$ ۴) $\frac{۱}{۱۲}$

۱۳- رضا و سعید در یک بازی ریاضی دونفره شرکت می‌کنند. سعید روی تعدادی کارت، اعدادی را می‌نویسد و رضا باید مجموعه‌ای به زبان ریاضی برای اعداد روی آن کارت‌ها بیان کند. اگر سعید ۷ کارت با اعداد ۶۴ و ۲ و ۴ و ۱۶ و ۸ و ۳۲ و ۱ به رضا بدهد و رضا جواب‌های زیر را اعلام کند، چند تا از پاسخ‌های رضا درست است؟ (پیشرفت تحصیلی سمپاد ۹۶-۹۵)

الف) $\left\{x \in \mathbb{N} \,\middle|\, \frac{۶۴}{x} \in \mathbb{N}\right\}$ ب) $\{۲^x \mid x \in \mathbb{N}, x<۷\}$ پ) $\{۲^{۷-x} \mid x \in \mathbb{N}, x \le ۷\}$ ت) $\{۲^{x-۱} \mid x \in \mathbb{N}, x<۸\}$

۱) یکی ۲) دو تا ۳) سه تا ۴) چهار تا

۱۴-

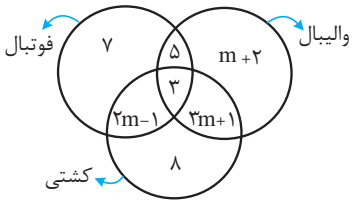

باتوجه‌به شکل مقابل، اگر تعداد افرادی که تنها به یک ورزش علاقه دارند، ۲۱ نفر باشد، چند نفر تنها به ۲ ورزش علاقه‌مند هستند؟ (پیشرفت تحصیلی سمپاد ۹۶-۹۵)

۱) ۲۲ ۲) ۲۵ ۳) ۲۸ ۴) ۳۰

۱۵- اگر تمام زیرمجموعه‌های $A=\{۱,۳,۵,۷,۹,۱۱\}$ را بنویسیم و یکی از این زیرمجموعه‌ها را به تصادف انتخاب کنیم، احتمال اینکه در مجموعهٔ انتخاب‌شده، حاصل‌ضرب بزرگترین و کوچکترین عضو برابر ۷ باشد، چقدر است؟ (نمونه‌دولتی شهر تهران ۹۷-۹۶)

۱) $\frac{۱}{۸}$ ۲) $\frac{۱}{۱۶}$ ۳) $\frac{۱}{۴}$ ۴) $\frac{۱}{۲}$

۱۶- مجموعهٔ $A=\{1,2,...,18\}$ مفروض است. چند زیرمجموعهٔ حداکثر ۵ عضوی از A می‌توان نوشت که شامل اعضای ۱ و ۲ و ۳ باشند؟
(پیشرفت تحصیلی سمپاد ۹۶-۹۵)

۱) ۱۲۰ ۲) ۱۲۱ ۳) ۱۲۲ ۴) ۱۲۳

۱۷- در مجموعهٔ $A=\{a,b,c,d,e,f\}$ چند زیرمجموعه می‌توان نوشت که a عضو آن باشد ولی b عضوش نباشد؟
(نمونه‌دولتی ایلام و مرکزی ۹۷-۹۶)

۱) ۱۵ ۲) ۱۴ ۳) ۱۲ ۴) ۱۶

۱۸- چند زیر مجموعهٔ ۲ عضوی از مجموعهٔ $A=\{1,2,3,...10\}$ وجود دارد که عددهای ۳ یا ۴ عضو آن باشد ولی عدد ۱۰ عضو آن نباشد؟
(پیشرفت تحصیلی نمونه‌دولتی شهرستان‌های استان تهران ۹۵-۹۴)

۱) ۷ ۲) ۱۴ ۳) ۱۵ ۴) ۱۶

۱۹-

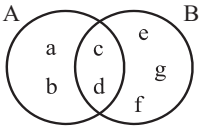

هریک از حروف g و f و e و d و c و b و a نمایانگر یکی از اعداد ۱ تا ۷ می‌باشد به‌طوری‌که اعداد تکراری وجود ندارد و مجموع اعضای مجموعهٔ $B-A$ نیز برابر با ۹ و مجموع اعضای $A-B$ نیز برابر با ۷ می‌باشد. c و d کدام‌یک از اعداد زیر می‌توانند باشند؟ (پیشرفت تحصیلی نمونه‌دولتی شهرستان‌های استان تهران ۹۵-۹۴)

۱) ۷ و ۵ ۲) ۴ و ۷ ۳) ۶ و ۵ ۴) ۷ و ۶

۲۰- در مورد مجموعه‌های A، B و X فقط می‌دانیم که «$A\cap X=B\cap X$»، چند تا از موارد زیر قطعاً درست‌اند؟ (پیشرفت تحصیلی سمپاد ۹۵-۹۴)

الف) $X-A=X-B$ ب) $A\cup X=B\cup X$ پ) $X\subseteq(A\cap B)$ ت) $A=B$

۱) ۱ ۲) ۲ ۳) ۳ ۴) ۴

۲۱- در پرتاب هم‌زمان دو تاس، مجموع دو عدد را X می‌نامیم، احتمال کدام X بیشتر است؟ (نمونه‌دولتی قم ۹۶-۹۵)

۱) ۵ ۲) ۶ ۳) ۷ ۴) ۸

۲۲- از بین زیرمجموعه‌های مجموعه اعداد طبیعی یک رقمی، یک زیرمجموعه به تصادف انتخاب می‌کنیم. احتمال اینکه این مجموعه شامل هیچ عدد اولی نباشد چقدر است؟ (نمونه‌دولتی خراسان جنوبی و شمالی، سیستان و بلوچستان و هرمزگان ۹۷-۹۶)

۱) $\frac{5}{9}$ ۲) $\frac{1}{16}$ ۳) $\frac{1}{32}$ ۴) $\frac{15}{32}$

۲۳-

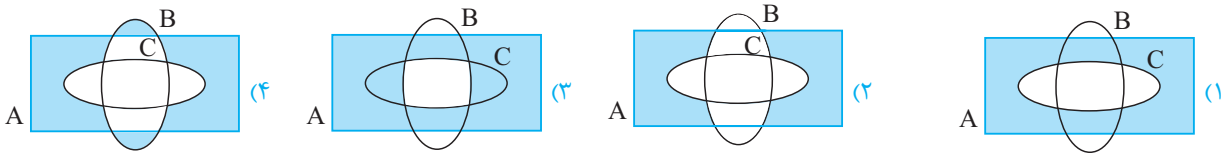

کدام‌یک از گزینه‌های زیر، مجموعهٔ $(A-C)\cup(A-B)$ را نمایش می‌دهد؟ (نمونه‌دولتی خوزستان ۱۴۰۱-۱۴۰۰)

۲۴- اگر $A=\{x^2-m \mid x\in\mathbb{Z}, -3<x\le m\}$ و $B=\{x \mid \frac{x}{3}\in\mathbb{Z}, -4<x\le 12\}$ و $n(A\cap B)=3$ باشند، آن‌گاه $A-B$ چند عضو دارد؟ (m عددی ثابت است)
(نمونه‌دولتی مازندران ۹۶-۹۵)

۱) عضوی ندارد. ۲) ۱ عضو ۳) ۲ عضو ۴) ۴ عضو

۲۵- یک تاس شش‌وجهی را طوری ساخته‌اند که احتمال ظاهرشدن عدد ۲ در آن $\frac{1}{5}$ است. احتمال ظاهرشدن عددی زوج در یک‌بار پرتاب این تاس چقدر است؟ (اعداد غیر از ۲، هم‌شانس هستند.)
(نمونه‌دولتی آذربایجان غربی و اردبیل ۹۶-۹۵)

۱) $\frac{3}{5}$ ۲) $\frac{12}{25}$ ۳) $\frac{13}{25}$ ۴) $\frac{3}{4}$

۲۶- در یک کلاس ۴۰ نفری، دانش‌آموزان حداقل یکی از زبان‌های فرانسه یا انگلیسی را می‌دانند. تعداد دانش‌آموزانی که زبان انگلیسی را می‌دانند، ۲ برابر تعداد دانش‌آموزانی است که زبان فرانسه را می‌دانند و همچنین ۴ برابر تعداد دانش‌آموزانی است که هر دو زبان را می‌دانند. بر این اساس تعداد دانش‌آموزانی که زبان انگلیسی را می‌دانند، چند نفر است؟ (نمونه‌دولتی آذربایجان غربی و اردبیل ۹۶-۹۵)

۱) ۲۰ ۲) ۲۴ ۳) ۳۰ ۴) ۳۲

فیلم‌های آموزشی فصل (۱)

پاسخ‌های کاملاً تشریحی و آموزشی ریاضی پایهٔ نهم

فصل اول: مجموعه‌ها

۱ گزینهٔ «۲»

$n(A-B)=n(A)-n(A\cap B)=۲۱-۵=۱۶$

$n(B-A)=n(B)-n(A\cap B)=۱۶-۵=۱۱$

$(A-B)\cap(B-A)=\varnothing$

$\Rightarrow n[(B-A)\cup(A-B)]=۱۶+۱۱=۲۷$

۲ گزینهٔ «۲»

کل حالات برابر است با: $۳\times۳\times۳=۲۷$

حالت‌هایی که مضرب ۳ هستند:

۳۳۳ , ۳۳۶ , ۳۶۳ , ۶۳۳ , ۶۶۶ , ۶۳۶ , ۳۶۶, ۶۶۳ , ۵۵۵

$\Rightarrow$ ۹ حالت $\Rightarrow P(A)=\frac{۹}{۲۷}=\frac{۱}{۳}$

۳ گزینهٔ «۱»

A شامل دو عضو a و $\{a,\{a\}\}$ است، پس (الف) و (ب) نادرست و (پ) درست است. با قراردادن a در آکولاد، (ت) نادرست و (ث) درست است.

۴ گزینهٔ «۴»

(**تذکر:** اشکال علمی سؤال اصلی با افزودن کلمهٔ «همیشه» توسط مؤلفان لوح برتر اصلاح گردید.)

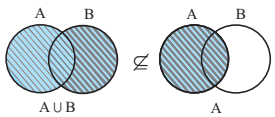

۵ گزینهٔ «۲»

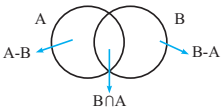

$A\cup B$ از سه بخش تشکیل می‌شود: $(B-A)$، $(A\cap B)$ ، $(A-B)$، لذا:

$(A-B)\cup(B-A)\cup(A\cap B)=A\cup B$

$\xrightarrow{A\subseteq B} A\cup B=B$

۶ گزینهٔ «۳»

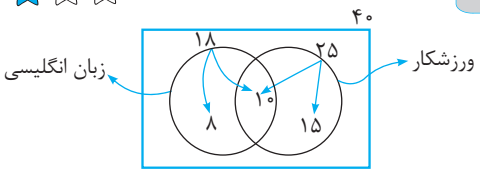

$۱۸-۱۰=۸ \xrightarrow{\text{فقط زبان}}$ نفر ۱۸ = مسلط به زبان

$۲۵-۱۰=۱۵ \xrightarrow{\text{فقط ورزش}}$ نفر ۲۵ = ورزشکار

نفر ۱۰ = هم ورزشکار هم مسلط به زبان

فقط ورزشکار + فقط زبان + n = تعداد کل دانش‌آموزان

هم ورزشکار و هم زبان +

(n تعداد دانش‌آموزانی است که نه ورزشکارند نه مسلط به زبان)

$۴۰=n+۸+۱۵+۱۰\Rightarrow n=۷$

احتمال اینکه دانش‌آموزی نه ورزشکاره نه مسلط به زبان $=\frac{۷}{۴۰}$

۷ گزینهٔ «۴»

$A=\{\pm\sqrt{۱},\pm\sqrt{۲},\dots,\pm\sqrt{۱۶},-\sqrt{۱۷},-\sqrt{۱۸},\dots\}$

$B=\{۱^۲,۲^۲,۳^۲,۴^۲\}=\{\sqrt{۱},\sqrt{۱۶},\sqrt{۸۱},\sqrt{۲۵۶}\}$

$\Rightarrow A\cap B=\{\sqrt{۱},\sqrt{۱۶}\}$ دو عضو: $\Rightarrow$ زیر مجموعه $۲^۲=۴$

۸ گزینهٔ «۱»

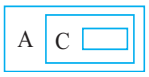

$A\cap B=A \rightarrow$ کوچکتر A $\rightarrow A\subseteq B \rightarrow$

$(A-B)\cup(C\cup B)=\varnothing\cup B=B$

۹ گزینهٔ «۲»

با توجه به تساوی مجموعه‌ها، هر دو مجموعه باید به شکل $\{۳,۸\}$ باشند، لذا $x=۸$ و حداکثر $y=۸$ و حداقل $z=۳$، بیشترین مقدار را می‌دهد: $x+y-z=۸+۸-۳=۱۳$

۱۰ گزینهٔ «۲»

$۴=۱\times۴=۴\times۱=۲\times۲$

$=(-۱)\times(-۴)=(-۴)\times(-۱)=(-۲)\times(-۲)$

$\Rightarrow A=\{۱^۴,۴^۱,۲^۲,(-۱)^{-۴},(-۴)^{-۱},(-۲)^{-۲}\}$

$=\{۱,۴,\underbrace{۴,۱}_{\text{تکراری}},\frac{-۱}{۴},\frac{+۱}{۴}\}\Rightarrow$ ۴ عضو

۱۱ گزینهٔ «۲» ★☆☆

دو عضو ۱ و ۱۰ انتخاب شده، بقیهٔ عضوها از مجموعهٔ $\{۲,۳,...,۹\}$ انتخاب می‌شوند که تعداد زیرمجموعه‌های این مجموعهٔ ۸ عضوی برابر با $۲^۸$ است.

۱۲ گزینهٔ «۲» ★★☆

عدد	۱	۲	۳	۴	۵	۶
شانس	۳	۱	۳	۱	۳	۱

عدد اول فرد روی تاس ۳ و ۵ می‌باشد: $۳\times۲=۶$

کل شانس‌های روی تاس: $۳\times۳+۳=۱۲$

$\frac{۱}{۲}\times\frac{۱}{۲}\times\frac{۶}{۱۲}=\frac{۱}{۸}$

۱۳ گزینهٔ «۳» ★★☆

مجموعهٔ $\{۱,۲,۴,۸,۱۶,۳۲,۶۴\}$ را می‌توان به‌صورت مقسوم‌علیه‌های ۶۴ و توان‌های ۲ به‌صورت ۲^x و یا $۲^{۷-x}$ بیان کرد. ولی قسمت ب شامل $۲^۰=۱$ نمی‌شود و صحیح نیست.

۱۴ گزینهٔ «۲» ★★☆

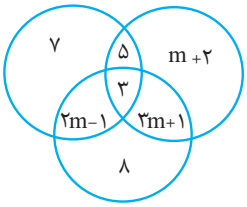

$(۷)+(۸)+(m+۲)=۲۱\Rightarrow m=۴$

$\Rightarrow(۵)+(۲m-۱)+(۳m+۱)$

$=۵m+۵\overset{m=۴}{=\!=}۲۵$

۱۵ گزینهٔ «۲» ★★☆

این مجموعهٔ ۶ عضوی شامل $۲^۶=۶۴$ زیرمجموعه است.

مطلوب، زیر مجموعه‌هایی است که شامل ۱ و ۷ باشند ولی شامل ۹ و ۱۱ نباشند و چون دو عضو ۳ و ۵ باقی می‌ماند. $۲^۲=۴$ حالت را شامل می‌شود.

$\text{احتمال}=\frac{\text{مطلوب}}{\text{کل}}=\frac{۴}{۶۴}=\frac{۱}{۱۶}$

۱۶ گزینهٔ «۲» ★★☆

اعضای ۱ ، ۲ ، ۳ را به زیرمجموعه‌های صفر عضوی، یک عضوی و دوعضوی مجموعهٔ $\{۴,۵,...,۱۸\}$ اضافه می‌کنیم ←

۱: صفر عضوی (تهی)

یک عضوی $(۱۸-۴)+۱=۱۵$

دو عضوی: $\frac{۱۵\times۱۴}{۲}=۱۰۵$

$\Rightarrow ۱+۱۵+۱۰۵=۱۲۱$

۱۷ گزینهٔ «۴» ★★☆

a و b را که تکلیف بودن یا نبودنشان مشخص است، کنار می‌گذاریم. با چهار عضو دیگر می‌توان $۲^۴=۱۶$ زیرمجموعه ساخت.

۱۸ گزینهٔ «۳» ★★☆

$\{۳,۴\}$ ⇓ $۳,\{۱,۲,۵,۶,۷,۸,۹\}$ ⇓ $۴,\{۱,۲,۵,۶,۷,۸,۹\}$ ⇓ $\Rightarrow ۱+۷+۷=۱۵$

یک حالت $۱\times۷=۷$ حالت $۱\times۷=۷$ حالت

۱۹ گزینهٔ «۱» ★★☆

$\underbrace{a+b}_{۷}+c+d+\underbrace{e+f+g}_{۹}=۷$ تا ۱ مجموعهٔ اعداد =۲۸

$c+d+۷+۹=۲۸\Rightarrow c+d=۱۲$

از بین اعداد ۱ تا ۷ فقط می‌توان گفت: $\boxed{۵}+\boxed{۷}=۱۲$

۲۰ گزینهٔ «۱» ★★☆

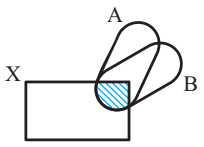

روش اول: در شکل زیر داریم: $A\cap X=B\cap X$

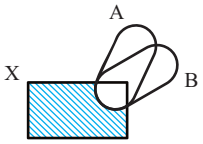

الف) درست است زیرا:

$X-A=X-B$

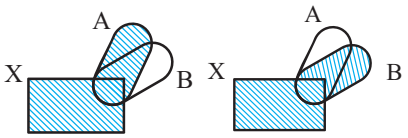

ب) نادرست است زیرا:

$A \cup X \neq B \cup X$

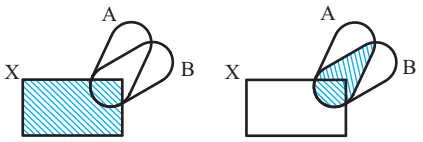

پ) نادرست است زیرا:

$X \not\subseteq A \cap B$

ت) با توجه به شکل موردنظر، نادرست است.

روش دوم: با یک مثال می‌توان گزینه‌های (ب و پ و ت) را رد کرد:

$A = \{۱,۲,۳\}$ و $B = \{۲,۴\}$ و $X = \{۲,۵\}$

$X - A = X - B = \{۵\}$ ☑ $\quad A \cup X \neq B \cup X$

$X \not\subseteq A \cap B = \{۲\} \quad A \neq B$

۲۱ گزینهٔ «۳» ★★☆

$۵ \to (۱,۴),(۲,۳),(۳,۲),(۴,۱)$

$۶ \to (۱,۵),(۲,۴),(۳,۳),(۴,۲),(۵,۱)$

$۷ \to (۱,۶),(۲,۵),(۳,۴),(۴,۳),(۵,۲),(۶,۱)$

$۸ \to (۲,۶),(۳,۵),(۴,۴),(۵,۳),(۶,۲)$

پیشامدی که اعضای بیشتری دارد، احتمالش بیش‌تر است.

۲۲ گزینهٔ «۲» ★★☆

۹ عدد طبیعی یک رقمی داریم که شامل $۲^۹$ زیرمجموعه است. مطلوبِ سؤال، تعداد زیرمجموعه‌هایی است که با ۵ تا عدد غیراول ۱ و ۴ و ۶ و ۸ و ۹ می‌توان نوشت ($۲^۵$ تا)، لذا:

$$\text{احتمال} = \frac{\text{مطلوب}}{\text{کل}} = \frac{۲^۵}{۲^۹} = \frac{۱}{۲^۴} = \frac{۱}{۱۶}$$

۲۳ گزینهٔ «۳» ★☆☆

$A - B:$

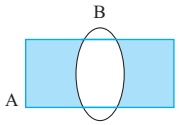

$A - C:$

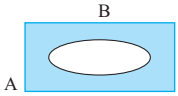

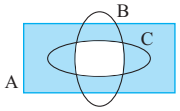

با اجتماع دو شکل بالا، داریم:

۲۴ گزینهٔ «۳» ★★☆

$\frac{x}{۳} \in \mathbb{Z}$ یعنی x مضرب صحیحی از ۳ است:

$B = \{-۳,۰,۳,۶,۹,۱۲\}$

عدد ثابت m را باید طوری بیابیم که بین A و B سه عضو مشترک ایجاد شود.

اگر $m = ۳$

$\Rightarrow A = \{(-۲)^۲ - ۳, (-۱)^۲ - ۳, ۰^۲ - ۳, ۱^۲ - ۳, ۲^۲ - ۳, ۳^۳ - ۳\}$

$= \{۱, -۲, \underline{\underline{-۳}}, \underline{۶}\} \Rightarrow m \neq ۳$

اگر $m = ۴$

$\Rightarrow A = \{(-۲)^۲ - ۴, (-۱)^۲ - ۴, \ldots, ۴^۲ - ۴\} = \{\underline{۰}, \underline{\underline{-۳}}, -۴, ۵, \underline{\underline{۱۲}}\}$

$\Rightarrow m = ۴$

$A - B = \{۰, -۳, -۴, ۵, ۱۲\} - \{-۳, ۰, ۳, ۶, ۹, ۱۲\} = \{-۴, ۵\}$

۲۵ گزینهٔ «۳» ★★☆

$$\text{احتمال غیر از ۲} = ۱ - \frac{۱}{۵} = \frac{۴}{۵} \Rightarrow \text{احتمال عدد ۲} = \frac{۱}{۵}$$

$$\text{احتمال هرکدام از ۱ و ۳ و ۴ و ۵ و ۶} = \frac{۴}{۵} \div ۵ = \frac{۴}{۵} \times \frac{۱}{۵} = \frac{۴}{۲۵}$$

$$\text{احتمال ۲} + \text{احتمال ۴} + \text{احتمال ۶} = \frac{۱}{۵} + \frac{۴}{۲۵} + \frac{۴}{۲۵} = \frac{۱۳}{۲۵}$$

۲۶ گزینهٔ «۴» ★★☆

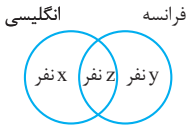

$$\left.\begin{array}{l} x + z = ۲(y + z) \\ x + z = ۴ \times z \end{array}\right\} \Rightarrow ۲y + ۲z = ۴z \Rightarrow ۲y = ۲z \Rightarrow y = z$$

$x + z = ۴z \Rightarrow x = ۳z$

$x + y + z = ۴۰ \Rightarrow ۳z + z + z = ۴۰ \Rightarrow ۵z = ۴۰ \Rightarrow z = ۸$

$\text{انگلیسی} = ۴۰ - y = ۴۰ - ۸ = ۳۲$

۲۷ گزینهٔ «۲» ★★☆

روش اول: ۱۱۲ = زیر مجموعه‌های قبلی − زیر مجموعه‌های جدید

$\Rightarrow ۲^{n+۳} - ۲^n = ۱۱۲ \Rightarrow ۲^n(۲^۳ - ۱) = ۱۱۲$

$\Rightarrow ۲^n = \frac{۱۱۲}{۷} = ۱۶ \Rightarrow ۲^n = ۲^۴ \Rightarrow n = ۴$

روش دوم:

از بین توان‌های عدد ۲ $(۱,۲,۴,۸,۱۶,۳۲,۶۴,۱۲۸,۲۵۶,\ldots)$ فاصلهٔ بین ۱۶ و ۱۲۸ مساوی با ۱۱۲ است پس $۲^n = ۱۶ \Rightarrow n = ۴$

علوم تجربی نهم

فصل(۱) : مواد و نقش آن‌ها در زندگی ۱۳۷
فصل(۲) : رفتار اتم‌ها با یکدیگر ۱۴۲
فصل(۳) : به دنبال محیطی بهتر برای زندگی ۱۴۸
فصل(۴) : حرکت چیست؟ ۱۵۳
فصل(۵) : نیرو ۱۶۰
فصل(۶) : زمین ساخت ورقه‌ای ۱۶۶
فصل(۷) : آثاری از گذشتهٔ زمین ۱۷۰
فصل(۸) : فشار و آثار آن ۱۷۴
فصل(۹) : ماشین‌ها ۱۸۰
فصل(۱۰) :نگاهی به فضا ۱۸۹
فصل(۱۱) : گوناگونی جانداران ۱۹۴
فصل(۱۲) :دنیای گیاهان ۱۹۸
فصل(۱۳) : جانوران بی‌مهره ۲۰۳
فصل(۱۴) : جانوران مهره‌دار ۲۰۸
فصل(۱۵) : با هم زیستن ۲۱۲
پاسخ‌های کاملاً تشریحی و آموزشی ۲۱۷

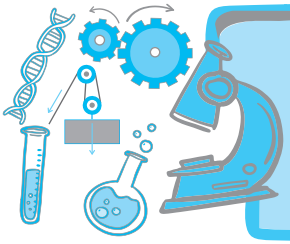

سؤالات طبقه‌بندی تیزهوشان و نمونه‌دولتی

علوم تجربی پایهٔ نهم

درسنامه — فصل اول: مواد و نقش آن‌ها در زندگی

آموزش نکات طلایی:

۱) تمام مواد موجود در طبیعت به دو گروه بزرگ ماده خالص و ناخالص تقسیم می‌شوند.

- **ماده**
  - **خالص**
    - **عنصر**
      - **فلزها:** سطح برّاق، چکش‌خوار، رسانای گرما و الکتریسیته، اغلب در آخرین لایهٔ الکترونی خود (لایهٔ والانس) ۱، ۲ یا ۳ الکترون دارند و می‌توانند با ازدست‌دادن الکترون به یون‌های مثبت (کاتیون) X^{+}، $X^{۲+}$ یا $X^{۳+}$ تبدیل شوند و ترکیباتی با خواص بازی (قلیایی) می‌سازند.
      - **شبه‌فلزها:** خواص فیزیکی شبه‌فلزات، بیشتر شبیه فلزات و خواص شیمیایی آن‌ها، مانند نافلزات است. شش شبه‌فلز شناخته‌شده مانند بور، سیلیسیم، ژرمانیم، آرسنیک، آنیتموان و تلوریم می‌باشند. سیلیسیم $({}_{۱۴}Si)$ رسانایی الکتریکی کم و رسانایی گرمایی زیادی دارد، شکننده است و فقط پیوند اشتراکی دارد.
      - **نافلزها:** سطح مات، شکننده، اغلب نارسانای الکتریکی و گرمایی، بیشتر نافلزات، در آخرین لایه خود، ۴ الکترون و یا بیشتر دارند و تمایل دارند با گرفتن الکترون به یون منفی (آنیون) Y^{-}، $Y^{۲-}$ یا $Y^{۳-}$ تبدیل شده و ترکیباتی با خواص اسیدی ایجاد کنند.
    - **ترکیب**
      - **ترکیب یونی (پیوند یونی):**
        - ترکیب یونی (نمک‌ها) $\xrightarrow{\text{پیوند یونی}}$ نافلز + فلز
        - نمک خوراکی (سدیم کلراید) ← کلر + سدیم
        - ${}_{۱۱}Na + {}_{۱۷}Cl \rightarrow Na^{+} + Cl^{-} \rightarrow NaCl$
      - **ترکیب مولکولی (پیوند اشتراکی یا کووالانسی):**
        - مولکول $\xrightarrow{\text{پیوند اشتراکی}}$ نافلز + نافلز
        - مولکول آب ← اکسیژن + هیدروژن
        - $۲H_۲ + O_۲ \rightarrow ۲H_۲O$
  - **ناخالص (مخلوط)**
    - محلول (مخلوط همگن): پخش یکنواخت اجزا و غیرقابل تشخیص بودن اجزا. محلول‌های جامد در مایع، مایع در مایع، گاز در مایع و گاز در گاز از معروف‌ترین محلول‌ها هستند.
    - مخلوط ناهمگن: پخش غیریکنواخت اجزا و قابل تشخیص بودن اجزا. مانند مخلوط معلق (سوسپانسیون) که ذرات جامد درون مایع معلق هستند، مانند دوغ، شربت معده، شربت خاکشیر، آب‌لیموی طبیعی و ...

۲) **میزان واکنش‌پذیری فلزات با اکسیژن:** منیزیم $({}_{۱۲}Mg)$ > آهن $({}_{۲۶}Fe)$ > مس $({}_{۲۹}Cu)$ > طلا $({}_{۷۹}Au)$

۳) **میزان واکنش‌پذیری فلزات با محلول کات کبود:** منیزیم $({}_{۱۲}Mg)$ > روی $({}_{۳۰}Zn)$ > آهن $({}_{۲۶}Fe)$ > طلا $({}_{۷۹}Au)$

کات کبود (مس سولفات $CuSO_۴$)

عنصر مس +	محلول آهن سولفات	$\xrightarrow{\text{واکنش شیمیایی}}$	میخ آهنی +	محلول مس سولفات (۴
+ Cu	$FeSO_4$	$\xrightarrow{\text{جانشینی ساده}}$	$+Fe$	$CuSO_4$
عنصر جدید +	ترکیب جدید	$\longrightarrow$	عنصر (فعال‌تر) +	ترکیب

۵) **کاربردهای عنصر نافلز اکسیژن (O)**: در فتوسنتز گیاهان، تنفس سلول‌ها، مولکول آب، گاز اوزون (O_3) و محافظت در برابر پرتوهای خطرناک فرابنفش (UV)، ترکیبات صنعتی مانند سولفوریک اسید (H_2SO_4) و ... نقش مهمی دارد.

۶) **کاربردهای سولفوریک اسید (H_2SO_4)**: در تولید پلاستیک، رنگ، کود شیمیایی، چرم‌سازی و شوینده‌ها کاربرد دارد.

۷) **کاربردهای نیتروژن $(_7N)$**: در تولید آمونیاک (NH_3)، یخ‌سازی، کود شیمیایی و مواد منفجره کاربرد دارد.

۸) **کاربردهای کلر $(_{17}Cl)$**: در تولید هیدروکلریک اسید (HCl)، آفت‌کش‌ها، میکروب‌کش و ضدعفونی کردن آب کاربرد دارد.

۹) **جدول تناوبی عناصر**: اتم‌هایی که در آخرین لایهٔ الکترونی خود، تعداد الکترون‌های یکسانی دارند به‌جز گازهای هیدروژن $(_1H)$ و هلیم $(_2He)$، در یک گروه (ستون) قرار می‌گیرند، زیرا خواص مشابهی دارند، مانند عناصر گروه اول ($_3Li$، $_{11}Na$، $_{19}K$ و ...) که همگی در آخرین لایه (لایهٔ والانس) یک الکترون دارند.

۱۰) **درشت‌مولکول‌ها**: مولکول‌های بزرگی هستند که از تعداد بسیار زیادی اتم‌های متفاوت تشکیل شده‌اند. دسته‌ای از درشت مولکول‌ها، بسپار (پلیمر) هستند که از اتصال تعداد زیادی مولکول کوچک (مونومر) به یکدیگر به دست می‌آیند. مثلاً سلولز، نشاسته، پشم، ابریشم، گوشت و ... بسپار طبیعی هستند، امّا پلاستیک‌ها (الاستیک‌ها)، بسپار مصنوعی می‌باشند.

فصل (۱) علوم تجربی نهم — مواد و نقش آن‌ها در زندگی

۱- گاز تولیدشده درکدام‌یک از واکنش‌های زیر بر اثر نزدیک‌شدن شعلهٔ کبریت همراه با تولید صدای بلند (به‌صورت انفجاری) واکنش نمی‌دهد؟ (واکنش‌پذیری فلزات، پیشرفت تحصیلی سمپاد- مرحله ۱، ۹۶-۹۵)

۱) واکنش فلز سدیم با آب
۲) تجزیهٔ آب به‌وسیلهٔ جریان برق
۳) واکنش جوهرنمک با فویل آلومینیمی
۴) واکنش سنگ مرمر با جوهرنمک

۲-

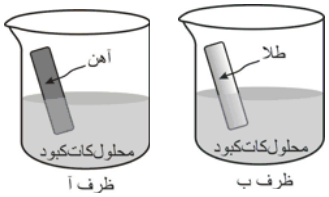

کات کبود یکی از معروف‌ترین نمک‌هایی است که دارای یون‌های مس می‌باشد. با توجه به این جمله، کدام گزینه در ارتباط با شکل‌های داده شده نادرست است؟ (واکنش‌پذیری فلزات، پیشرفت تحصیلی سمپاد- مرحله ۲، ۹۶-۹۵)

۱) اگر ترکیبی که دارای یون‌های منیزیم است را به ظرف (ب) اضافه کنیم، واکنش جدیدی رخ نمی‌دهد.
۲) رنگ محلول در ظرف (آ)، برخلاف رنگ محلول موجود در ظرف (ب) ثابت می‌ماند.
۳) در ظرف (آ)، به‌تدریج اتم مس رسوب خواهد شد.
۴) اگر تیغه‌ای از جنس فلز روی را وارد ظرف (ب) کنیم، یون طلا تولید نمی‌شود.

۳- کدام‌یک از عبارت‌های زیر دربارهٔ جدول طبقه‌بندی عنصرها درست هستند؟ (طبقه‌بندی عنصرها، پیشرفت تحصیلی سمپاد- مرحله ۲، ۹۶-۹۵)

آ: در هر ردیف ۸ عنصر وجود دارد.

ب: اگر ستون‌ها را از سمت چپ به راست شماره‌گذاری کنیم، عنصری با عدد اتمی ۸ در ستون شمارهٔ ۵ قرار می‌گیرد.

پ: به‌جز اولین عنصرِ ستون آخر، بقیهٔ عنصرهای این ستون در مدار آخر خود دارای ۸ الکترون هستند.

۱) فقط آ
۲) آ و پ
۳) فقط ب
۴) فقط پ

۴- «فلز A به‌شدت با آب سرد واکنش داده و گاز هیدروژن آزاد می‌کند. فلز B در اثر عبور بخار آب داغ اکسید می‌شود ولی گاز هیدروژن آزاد نمی‌کند. فلز C به سختی با آب واکنش می‌دهد، ولی اکسید آن در آب می‌تواند، تولید باز کند، فلز D با آب داغ واکنش داده و گاز هیدروژن تولید می‌کند» با توجه به متن به‌ترتیب واکنش‌پذیری کدام‌یک از فلزات به‌درستی نوشته شده است؟

(واکنش‌پذیری فلزات، پیشرفت تحصیلی سمپاد ۹۵-۹۴)

۱) $A > B > C > D$ ۲) $A < B < C < D$ ۳) $C > B < D < A$ ۴) $A > D > B > C$

۵- کدام گزینه در رابطه با چرخهٔ نیتروژن نادرست است؟ (چرخهٔ نیتروژن، نمونه‌دولتی البرز، قزوین ۹۶-۹۵)

۱) همهٔ گیاهان می‌توانند ترکیبات نیتروژنی را بیشتر به‌صورت یون نیترات جذب کنند.

۲) گیاهان نیتروژن موردنیاز خود را از هوا و خاک به‌دست می‌آورند.

۳) با ازبین‌رفتن همهٔ گوشت‌خواران یک بوم‌سازگان، چرخهٔ نیتروژن ادامه می‌یابد.

۴) کودهای شیمیایی به‌صورت مصنوعی نه طبیعی، نیتروژن گیاهان را تأمین می‌کنند.

۶- ترکیب حاوی M در واکنش جانشینی با سرب شرکت نموده و M تولید می‌کند M با آب سرد و اسید واکنش نمی‌دهد، اما با اکسیژن به کندی واکنش می‌دهد. همچنین نمی‌توان آن‌را به‌صورت طولانی در محلول حاوی نمک نقره نگه داشت، M می‌تواند از طریق الکتروشیمیایی روی سطوح رسانا نشانده شود. کدام گزینه جایگاه درست M را در سری عناصر زیر نشان می‌دهد؟

(واکنش‌پذیری فلزات، پیشرفت تحصیلی سمپاد ۹۵-۹۴)

(۴) Au Ag (۳) Pb Sn Fe (۲) Al Li (۱) K ←

کاهش واکنش‌پذیری

۱) K ۲) Al، Li ۳) Pb، Sn، Fe ۴) Au، Ag

۷-

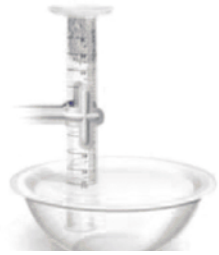

مقداری سیم ظرفشویی آهنی را درون استوانهٔ مدرج قرار داده‌ایم و مطابق شکل استوانه را به‌صورت وارونه وارد ظرف آب می‌کنیم. از نتایج زیر چه تعدادی درست است؟ (واکنش‌پذیری فلزات، المپیاد علمی مرکزی ۹۵-۹۴)

- با کاهش فشار هوای درون استوانه نسبت به فشار هوای بیرون، آب به درون لوله کشیده می‌شود.

- جرم سیم بیشتر می‌شود و آب درون لوله بالاتر می‌رود.

- با مصرف اکسیژن درون لوله، فشار هوای درون استوانه بیشتر از فشار هوای بیرون خواهد شد.

- با این آزمایش می‌توان درصد اکسیژن هوا را اندازه‌گیری کرد.

- جرم مواد جامد و هوای درون استوانه مدرج پس از اکسیدشدن آهن کاهش می‌یابد.

۱) ۱ ۲) ۲ ۳) ۳ ۴) ۴

۸- از واکنش‌های زیر کدام‌یک بدون فرآورده خواهد بود؟ (واکنش‌پذیری فلزات، المپیاد علمی مرکزی ۹۵-۹۴)

۱) نقره با اکسید مس ۲) آلومینیم با اکسید مس ۳) روی با اکسید قلع ۴) قلع با اکسید سرب

۹- در جدول تناوبی عناصر، عنصر A با اتم $_{۷}N$ هم‌گروه و با اتم $_{۱۳}Al$ در یک سطر قرار دارد. کدام گزینه کاربرد عنصر A را به‌درستی نشان می‌دهد؟ (فلزات و نافلزات، نمونه‌دولتی کرمان و خراسان رضوی ۹۶-۹۵)

۱) تهیهٔ خمیردندان ۲) تهیهٔ کودهای گوگرددار ۳) مادهٔ ضدعفونی‌کنندهٔ آب استخر ۴) تهیهٔ کبریت

۱۰- عدد جرمی عنصری ۴۵ و در آن رابطه $\frac{n}{p} = ۱/۲۵$ است. این عنصر با کدام‌یک از اتم‌های زیر، خواص شیمیایی یکسانی دارد؟

(طبقه‌بندی عنصرها، نمونه‌دولتی آذربایجان غربی و اردبیل ۹۶-۹۵)

۱) $^{۲۳}_{۱۱}Na$ ۲) $^{۲۴}_{۱۲}Mg$ ۳) $^{۲۷}_{۱۳}Al$ ۴) $^{۳۵}_{۱۷}Cl$

۱۱-

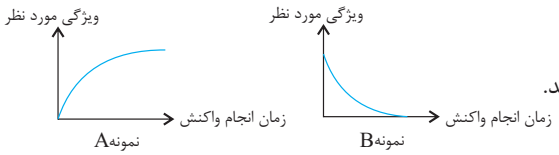

در مورد واکنش فلز آهن با محلول مس سولفات، تغییرات کدام ویژگی نام برده شده در گزینه، منطبق با نمودار ذکر شده نیست؟

(فلزها واکنش‌پذیری یکسانی ندارند، نمونه‌دولتی آذربایجان شرقی ۹۷-۹۶)

۱) نمودار B، تغییر «شدت رنگ آبی محلول» در ظرف واکنش را نشان می‌دهد.

۲) نمودار A، تغییر «جرم قطعه فلز آهن» در ظرف واکنش را نشان می‌دهد.

۳) نمودار B، تغییر «تعداد یون‌های مس حل‌شده» در ظرف واکنش را نشان می‌دهد.

۴) نمودار A، تغییر «جرم اتم‌های فلز مس» در ظرف واکنش را نشان می‌دهد.

پاسخ‌های کاملاً تشریحی و آموزشی

علوم تجربی پایه نهم

فیلم‌های آموزشی فصل (۱)

فصل اول
مواد و نقش آن‌ها در زندگی

۱ گزینهٔ «۴» ★★☆

گاز حاصل از واکنش‌پذیری سنگ مرمر با جوهر نمک، CO_2 (کربن دی‌اکسید) است که باعث خاموش‌شدن شعلهٔ کبریت می‌شود اما در سایر گزینه‌ها، گاز هیدروژن تولید شده که در اثر مجاورت شعله با صدای بلند آتش می‌گیرد.

۲ گزینهٔ «۲» ★★☆

واکنش‌پذیری آهن از مس بیشتر است، پس آهن می‌تواند یون مس را از محلول کات کبود (مس دی سولفات) جدا کرده و مس به‌صورت عنصری رسوب و رنگ محلول از آبی به سبز تغییر می‌کند که نشان‌دهندهٔ تشکیل محلول آهن سولفات است. تیغهٔ طلا چه در محلول مس دی سولفات باشد و چه در مجاورت یون Mg^{2+}، به‌دلیل واکنش‌پذیری کمتر طلا، در ظرف اتفاقی رخ نمی‌دهد.

۳ گزینهٔ «۴» ★★☆

در ردیف اول جدول تناوبی مندلیف، ۲ عنصر وجود دارد و در ردیف ۲ و ۳ هشت عنصر و در ردیف‌های بعدی بیشتر از ۸ عنصر وجود دارد. عنصری با عدد اتمی ۸ طبق مدل اتمی بور K^2L^6 در مدار آخر ۶ الکترون دارد که در ستون (گروه) ۶ اصلی یا ۱۶ قرار می‌گیرد. در گروه گازهای نجیب گروه (۱۸ یا ۸ اصلی) به غیر از عنصر اول (هلیم) که در مدار آخر خود ۲ الکترون دارد، بقیهٔ عناصر این گروه در مدار آخر خود دارای ۸ الکترون هستند، پس عبارت (پ) درست است.

۴ گزینهٔ «۴» ★★☆

مادهٔ «A» چون می‌تواند با آب سرد واکنش دهد و گاز هیدروژن تولید کند، از گروه فلزات قلیایی است و واکنش‌پذیری بالایی دارد. فلز «D» می‌تواند با آب داغ واکنش دهد پس واکنش‌پذیری آن از «A» کمتر است. فلز «B» با بخار آب داغ اکسید می‌شود ولی گاز هیدروژن آزاد نمی‌کند. پس واکنش‌پذیری آن از «D» کمتر است. فلز «C» به سختی با آب واکنش می‌دهد. پس واکنش‌پذیری آن از بقیه کمتر است.

۵ گزینهٔ «۲» ★★☆

گیاهان نمی‌توانند به‌طور مستقیم از نیتروژن هوا استفاده کنند. نیتروژن هوا باید از طریق رعدوبرق و باران وارد خاک شود و توسط باکتری‌های تثبیت‌کنندهٔ نیتروژن به نیترات تبدیل شود و یا موادی مانند آمونیاک که در ادرار جانوران وجود دارد، توسط باکتری‌های شوره‌گذار به نیترات تبدیل شوند تا گیاه بتواند آن را جذب کند. فرمول شیمیایی نیترات قابل جذب برای گیاه NO_3^- است. در صورت نبود جانوران از تجزیهٔ گیاهان، ترکیبات نیتروژن‌دار ایجاد می‌شود و چرخه ادامه می‌یابد.

۶ گزینهٔ «۳» ★★★

وقتی در ترکیب حاوی M، سرب جایگزین شود، یعنی واکنش‌پذیری سرب (Pb) بیشتر از M است. پس M می‌تواند در جایگاه «۳» یا «۴» باشد، اما از طرفی M را نمی‌توان در محلول نقره (Ag) نگهداری کرد. یعنی واکنش‌پذیری M بیشتر از نقره است پس M بین سرب (Pb) و نقره (Ag) است.

۷ گزینهٔ «۳» ★★★

سیم ظرفشویی آهنی با اکسیژن داخل استوانه واکنش داده و زنگ می‌زند و حجم گاز اکسیژن داخل استوانه کم می‌شود و همین امر باعث می‌شود که فشار هوای بیرون بیشتر باشد و این فشار، آب را به داخل استوانه هدایت می‌کند. جرم هوای داخل استوانه کم و جرم سیم ظرفشویی بیشتر می‌شود ولی در مجموع جرم واکنش دهنده‌ها و فرآورده‌ها برابر است.

۸ گزینهٔ «۱» ★★★

با توجه به اعداد پتانسیل کاهشی $(Al = -1/66)$ ، $(Zn = -0/76)$ ، $(Sn = -0/14)$ ، $(Pb = -0/13)$ ، $(Cu = +0/16)$ ، $(Ag = +0/8)$

هرچه عدد پتانسیل کاهشی بیشتر باشد، میزان واکنش‌پذیری و الکترون‌دهی آن کمتر است. بنابراین فلز نقره میزان الکترون‌دهی کمتری نسبت به مس دارد و واکنش‌پذیری آن نیز کمتر است. پس واکنش نقره با اکسید مس بدون فراورده خواهد بود.

۹ گزینهٔ «۴»

چون عنصر A با اتم $_{۷}N$ $[_{۷}N:۲)۵]$ هم‌گروه است، یعنی عنصر A در گروه ۵ قرار دارد و چون با اتم $_{۱۳}Al$ $[_{۱۳}Al:۲)۸)۳]$ در یک سطر قرار دارد. پس در دوره یا سطر سوم جدول تناوبی قرار دارد. این عنصر فسفر است که در تهیه کبریت از آن استفاده می‌شود. برای تهیهٔ خمیردندان از فلوئور که در گروه ۷ است، استفاده می‌شود. برای تهیهٔ کودهای گوگردی از گوگرد در گروه ۶ استفاده می‌شود. برای تهیهٔ مادهٔ ضدعفونی‌کنندهٔ آب استخر از کلر که در گروه ۷ است، استفاده می‌شود.

۱۰ گزینهٔ «۲»

ابتدا عدد اتمی (تعداد پروتون) عنصر را به‌دست می‌آوریم و گروه آن را مشخص می‌کنیم.

عدد جرمی = پروتون + نوترون $(A = P + n) \xrightarrow{n=۱/۲۵p}$

$۴۵ = p + ۱/۲۵p \Rightarrow ۴۵ = ۲/۲۵p \Rightarrow$

$p = \frac{۴۵}{۲/۲۵} \Rightarrow p = ۲۰$

عنصر X کلسیم است $(_{۲۰}X:۲/۸/۸/۲)$ و با منیزیم هر دو در گروه ۲ قرار دارند و عناصری که در یک گروه هستند خواص شیمیایی یکسانی دارند.

۱۱ گزینهٔ «۲»

واکنش‌پذیری فلز آهن از فلز مس بیشتر است. بنابراین آهن می‌تواند جای مس را در ترکیب مس سولفات بگیرد و با گذشت زمان از شدت رنگ آبی محلول مس سولفات (کات کبود) کم می‌شود. سپس رنگ سبز ظاهر می‌شود. همچنین با انجام این واکنش، جرم فلز آهن کم می‌شود. چون به یون آهن تبدیل می‌شود، جرم فلز مس زیاد می‌شود و از تعداد یون مس کاسته می‌شود.

۱۲ گزینهٔ «۱»

شکل دیگری از عنصر اکسیژن، گاز اوزون است که از مولکول‌های سه اتمی $(O_۳)$ تشکیل شده است. مولکول اکسیژن $(O_۲)$ دو اتمی است.

اگر اکسیژن را با x و اوزون را با y نشان دهیم خواهیم داشت:

$x(۲) + y(۳) = ۱۷۰ \xrightarrow{x+y=۶۵ \to x=۶۵-y} (۶۵-y)(۲) + ۳y = ۱۷۰$

$\Rightarrow ۱۳۰ - ۲y + ۳y = ۱۷۰ \Rightarrow y = ۱۷۰ - ۱۳۰ \Rightarrow \boxed{y = ۴۰} \xrightarrow{x=۶۵-y}$

$x = ۶۵ - ۴۰ \Rightarrow \boxed{x = ۲۵}$

$\frac{\text{تعداد مولکول اکسیژن}}{\text{تعداد مولکول اوزون}} = \frac{۲۵}{۴۰} = \frac{۵}{۸}$

۱۳ گزینهٔ «۲»

سدیم کلرید و مس سولفات (کات‌کبود) یک ترکیب یونی هستند و ذرات سازندهٔ آن‌ها یون می‌باشد و آب یک ترکیب مولکلولی است که ذرات سازندهٔ آن مولکول است و ذرات سازندهٔ گاز آرگون، اتم می‌باشند.

۱۴

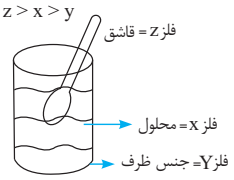

گزینهٔ «۱»

چون توانسته‌ایم محلول فلز x را در ظرفی از جنس فلز y بریزیم به این معناست که واکنش‌پذیری فلز y از واکنش‌پذیری فلز x کمتر است که با آن واکنش نمی‌دهد. یعنی $y < x$ اما وقتی نمی‌توانیم با قاشق از جنس فلز z محلول را به هم بزنیم به این معناست که واکنش‌پذیری فلز z از واکنش‌پذیری فلز x بیشتر است. یعنی: $z > x$ پس نتیجه می‌گیریم:

$z > x > y$

۱۵ گزینهٔ «۳»

یون $A^{۲-}$ چون ۲ الکترون دریافت نموده، دارای آرایش الکترونی واقعی $A^{۲-}:۲)۸)۶$ می‌باشد. بنابراین در گروه ششم قرار دارد. یون $B^{۲+}$ هم دو الکترون از دست داده، پس آرایش الکترونی واقعی آن به‌صورت $B^{۲+}:۲)۸)۸)۲$ می‌باشد که نشان می‌دهد B در دورهٔ چهارم و گروه دوم قرار دارد. اتم C نیز در گروه هشتم و جزء گازهای نجیب (بی‌اثر) است که واکنش‌پذیری بسیار کمی دارند.

۱۶ گزینهٔ «۳»

در یک گروه از جدول تناوبی عناصر با حرکت از بالا به پایین شعاع اتمی افزایش پیدا می‌کنند. بنابراین شعاع اتمی عنصر G بیشتر از عنصر F است. عنصر D در گروه پنجم با عدد اتمی ۷ و عنصر E در گروه ششم با عدد اتمی ۸ قرار دارد و هر دو نافلز هستند و ترکیب $D_۲F_۳$ همان $N_۲O_۳$ است که یک ترکیب مولکولی دارای پیوند کووالانسی است که در هیچ حالتی رسانای جریان برق نیست. عنصر B در گروه اول جدول تناوبی قرار دارد و عدد اتمی آن ۱۱ می‌باشد و جزء فلزات قلیایی است و عنصر G در گروه هفتم قرار دارد و عدد اتمی آن ۱۷ می‌باشد و نافلز است. این دو عنصر در صورت واکنش با یکدیگر ترکیب یونی BG (NaCl) را تشکیل می‌دهند که محلول آن جریان برق را از خود عبور می‌دهد. عدد اتمی عنصر F که عنصر فلوئور است ۹ می‌باشد که تعداد الکترون‌های لایهٔ آخر آن ۷ الکترون $(_۹F = ۲)۷)$ است و تعداد الکترون‌های لایهٔ آخر عنصر C با عدد اتمی ۴ تعداد ۲ الکترون می‌باشد.

$_۴C = ۲)۲$

ادبیات فارسی نهم

مبحث (۱) : دانش‌های ادبی ۲۶۲

مبحث (۲) : دانش‌های زبانی ۲۶۶

مبحث (۳) : معنی و مفهوم شعر و عبارت ۲۷۵

مبحث (۴) : واژه‌نامه ۲۸۰

مبحث (۵) : تاریخ ادبیات و اعلام ۲۸۳

مبحث (۶) : املا ۲۸۶

مبحث (۷): نگارش ۲۹۰

پاسخ‌های کاملاً تشریحی و آموزشی ۲۹۱

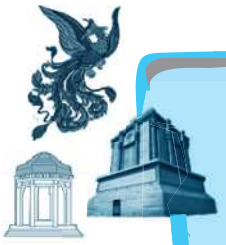

سؤالات طبقه‌بندی تیزهوشان و نمونه‌دولتی

ادبیات فارسی پایهٔ نهم

درسنامه

مبحث اول: دانش‌های ادبی

آموزش نکات طلایی:

- **زبان و ادبیات:** هر گاه بخواهیم مقصود خود را بیان کنیم، از «زبان» استفاده می‌کنیم. اما وقتی بخواهیم همان مقصود و منظور را زیباتر و تأثیرگذارتر بگوییم، از «ادبیات» بهره می‌گیریم.

مثال: در بهار، درختان سبز می‌شوند. (زبانی)

در بهار، درختان جامه سبز به تن می‌کنند.(ادبی)

- **تشبیه:** شبیه‌کردن یا مانندکردن چیزی به چیزی دیگر را تشبیه می‌گویند درصورتی‌که صفتی مشترک میان آن‌ها وجود داشته باشد. هر تشبیه چهار رکن دارد:

۱) مشبه ۲) مشبه‌به ۳) ادات تشبیه ۴) وجه شبه

مانند: سربازان میهن چون کوه در مقابل دشمن ایستادگی کردند.

ادات تشبیه و وجه شبه می‌توانند از تشبیه حذف شوند. (ارکان فرعی)

اگر از ارکان تشبیه، فقط مشبه و مشبه‌به باشند و ترکیب آن‌ها به گونه‌ای باشد که ابتدا مشبه‌به و سپس مشبه بیاید به آن اضافه تشبیهی می‌گویند.

سفر زندگی به مهارت‌هایی نیاز دارد که بدون آن‌ها زندگی آینده، پر مشقّت خواهد بود.

روزگار دریایی است که کشتی زندگانی ما بر روی آن به سوی ساحل مقصود می‌رود.

- **شخصیت بخشی (تشخیص):** نسبت‌دادن اعمال و رفتار انسان به غیر انسان.

شبنم از روی برگ گل برخاست گفت: می‌خواهم آفتاب شوم

- **تضاد (طباق):** آمدن دو واژه در یک بیت یا عبارت که در معنا با هم مخالف (ضد) باشند.

حیف باشد که تو در خوابی و نرگس بیدار

- **تلمیح:** اشاره غیرمستقیم به آیه، حدیث، روایت، داستان و یا واقعه‌ای تاریخی.

ای دل ار سیل فنا بنیاد هستی برکند / چون تو را نوح است کشتیبان، ز طوفان غم مخور

- **تکرار:** به تکرار یک یا چند واژه در شعر و عبارت گویند.

به جهان خرّم از آنم که جهان خرّم از اوست عاشقم بر همه عالم که همه عالم از اوست

- **واج‌آرایی (نغمه حروف):** به تکرار یک حرف یا صدا (صامت، مصوت) در بیت یا عبارت، «واج‌آرایی (نغمه حروف)» گفته می‌شود.

جان بی‌جمال جانان میل جهان ندارد هر کس که این ندارد حقّا که آن ندارد

- **مراعات نظیر:** آمدن چند واژه در یک بیت یا عبارت که با یکدیگر ارتباط دارند.

این ارتباط می‌تواند از نظر مکان، زمان، جنس یا همراهی باشد.

نیت من در نماز و در دعا ترس بود و وحشت از خشم خدا

- **کنایه:** سخنی (عبارتی) است که دو مفهوم دور و نزدیک دارد و مقصود گوینده، معنای دور آن است. از کنایه هنگامی بهره می‌گیرند که بخواهند دربارهٔ مطلبی به طور غیرمستقیم صحبت کنند.

بسیاری از ضرب‌المثل‌ها، کنایه دارند: پا در کفش دیگران کردن، پا را از گلیم خود درازتر کردن، ...

چو ما را به دنیا تو کردی عزیز به عُقبی همین چشم داریم نیز

● **جناس:** به دو واژه که از نظر حروف به هم شبیه هستند در شعر و نثر، جناس گفته می‌شود؛ این شبیه‌بودن واژه‌ها سبب می‌شود که این‌گونه به نظر بیایند که از یک جنس هستند در حالی‌که این‌گونه نیست و از نظر معنایی با هم ارتباطی ندارند و فقط از نظر ظاهر و شکل شبیه هم هستند. دو واژه‌ای که جناس به حساب می‌آیند در یک مورد با هم اختلاف دارند.

انواع جناس: تام ـ ناقص

جناس تام: در شکل و ظاهر یکسان، در معنا متفاوت

تشنه لب کشته شود در لب شط از چه گناه

جناس ناقص: ۱) حرکتی: ای مهر تو در دل‌ها وی مُهر تو بر لب‌ها

۲) اختلافی: درشت است پاسخ ولیکن درست

۳) افزایشی: بی‌نام تو نامه کی کنم باز

مبحث اول — دانش‌های ادبی

۱- در کدام گزینه، آرایهٔ «تشبیه» به‌کار نرفته است؟ (درس ۱، نمونه‌دولتی چهارمحال و بختیاری و فارس ۹۶-۹۵)

۱) پرسش تشنگی را تو آبی، جوابی / ریگ‌های بیابان تو را می‌شناسند

۲) کاش من هم عبور تو را دیده بودم / کوچه‌های خراسان تو را می‌شناسند

۳) نام تو رخصت رویش است و طراوت / زین سبب برگ و باران تو را می‌شناسند

۴) تا چند منزوی در کنج خلوتی؟ / در بسته تا به کی، در محبس تنی؟

۲- در کدام بیت «تشبیه» به‌کار نرفته است؟ (دانش‌های ادبی، درس ۱)

۱) چو بفروختی از که خواهی خرید؟ / متاع جوانی به بازار نیست

۲) سعدیا، راست روان گوی سعادت بردند / راستی کن که به منزل نرسد، کج‌رفتار

۳) خبرت هست که مرغان سحر می‌گویند: / آخر ای خفته! سر از خواب جهالت بردار؟

۴) به چشم بصیرت به خود در نگر / تو را تا در آیینه، زنگار نیست

۳- از میان ترکیب‌هایی که زیرشان خط کشیده‌ایم، کدام‌یک با ترکیب‌های دیگر متفاوت است؟ (درس ۱، پیشرفت تحصیلی سمپاد ۹۶-۹۵)

۱) ای دل ار سیل فنا بنیاد هستی برکند / چون تو را نوح است کشتیبان، ز طوفان غم‌مخور

۲) سعدیا، راست روان گوی سعادت بردند / راستی کن که به منزل نرسد کج‌رفتار

۳) تا کی آخر چو بنفشه، سر غفلت در پیش؟ / حیف باشد که تو در خوابی و نرگس، بیدار

۴) تا چند منزوی در کنج خلوتی؟ / در بسته تا به کی، در محبس تنی؟

۴- آرایه‌های کدام بیت نادرست است؟ (نمونه‌دولتی شهرستان‌های استان تهران ۱۴۰۱-۱۴۰۰)

۱) ای دل ار سیل فنا بنیاد هستی برکند / چون تو را نوح است کشتیبان، ز طوفان غم مخور (تلمیح / تشبیه)

۲) دور گردون، گر دو روزی بر مراد ما نرفت / دائماً یکسان نماند حال دوران، غم مخور (واج‌آرایی / جناس)

۳) در بیابان گر به شوق کعبه، خواهی زد قدم / سرزنش‌ها گر کند خار مغیلان، غم مخور (تشخیص / تشبیه)

۴) یوسف گم‌گشته، بازآید به کنعان، غم مخور / کلبهٔ احزان، شود روزی گلستان، غم مخور (تلمیح / مراعات‌نظیر)

۵- در کدام گزینه پرسش‌انکاری وجود ندارد؟ (نمونه‌دولتی البرز و قزوین ۱۴۰۰-۱۳۹۹)

۱) کدام دوست بتابد رخ از محبّت دوست / کدام یار بپیچد سر از ارادت یار؟

۲) سرشک از رخم پاک‌کردن چه حاصل؟ / علاجی بکن کز دلم خون نیاید

۳) رقیب گفت بر این در چه می‌کنی شب و روز؟ / چه می‌کنم؟ دل گم‌کرده باز می‌جویم.

۴) عشق عین آب ماهی یا هوای آدم است / می‌توان ای دوست بی‌آب و هوا یک عمر زیست؟

آفرینش همه تبیهِ خداوند دل است
دل، ندارد که ندارد به خدا اقرار
این همه نقش عجب بر در و دیوار وجود
هر که فکرت نکند، نقش بود بر دیوار

۶- در همهٔ گزینه‌ها، پرسش انکاری به‌کار رفته است، به‌جز گزینهٔ ... (نمونه‌دولتی سمنان ۱۴۰۱-۱۴۰۰)

۱) چون به دریا می‌توانی راه یافت / سوی یک شبنم چرا باید شتافت؟
۲) پروین به کجروان، سخن از راستی چه سود؟ / کو آن چنان کسی که نرنجد ز حرف راست؟
۳) ای چشم جان را توتیا، آخر کجا رفتی؟ بیا / تا آب رحمت بر زند از صحن آتشدان ما (توتیا: سرمه)
۴) تو کز سرای طبیعت نمی‌روی بیرون / کجا به کوی طریقت گذر توانی کرد؟

۷- در همهٔ گزینه‌ها، پرسش‌ها به شیوهٔ «انکاری» آمده‌است به‌جز گزینهٔ ... (نمونه‌دولتی آذربایجان شرقی و خراسان رضوی ۱۴۰۱-۱۴۰۰)

۱) ابلیس نتوانست، دزد را کی زهرهٔ آن بود که گرد چادر او گردد؟
۲) اگر حافظه را نمی‌داشت، چه خلل‌ها داخل می‌شد در کارهای او؟
۳) چه کسی می‌تواند از عهدهٔ شکر نعمت‌های خدا بیرون بیاید؟
۴) چه جای این پرسش است؟ بدانم و بمیرم بهتر است یا نادانسته درگذرم؟

۸- آرایه‌های ادبی در کدام گزینه به‌درستی نشان داده نشده است؟ (درس ۸، پیشرفت تحصیلی سمپاد ۹۶-۹۵)

۱) چرا دارم از خشم کاووس باک؟ چه کاووس پیشم چه یک مشت خاک ← اغراق - واج آرایی
۲) شود کوه آهن چو دریای آب اگر بشنود نام افراسیاب ← شخصیت‌بخشی - اغراق
۳) بزد بر سر دیو چون پیل مست سر و مغزش از گرز رستم بخست ← تشبیه - واج آرایی
۴) بامدادی که تفاوت نکند لیل و نهار خوش بود دامن صحرا و تماشای بهار ← تشبیه - تضاد

۹- آرایهٔ کدام عبارت نادرست است؟ (درس ۸، نمونه‌دولتی گیلان ۹۶-۹۵)

۱) اگر فرزند را بیماری و گزندی روی نماید، مادر بی‌قرار و ناخوش و ناآرام است. (جناس، مراعات نظیر)
۲) گلستان، مام میهن و گاهوارهٔ گل‌های رنگین است و خارها و گل‌ها، فرزندان این مادرند. (تشبیه، تضاد)
۳) مادران، دل به مهر فرزندان، گرم و تپنده می‌دارند و فرزندان در پرتو گرم و گوارای مادر، جان می‌گیرند. (تکرار، کنایه)
۴) در چشم میهن، همهٔ فرزندان این آب و خاک، ریشه وجودشان در خاک اینجاست. (تشخیص، مراعات نظیر)

۱۰- کدام گزینه ابیات را به‌ترتیب داشتن آرایهٔ «تشخیص، تضاد، مراعات نظیر، تلمیح» به‌درستی بیان کرده است؟

الف) همی دانه و خوشه خروار شد / ز آغاز، هر خوشه خروار نیست (نمونه‌دولتی البرز و قزوین ۱۴۰۰-۱۳۹۹)
ب) در بیابان گر به شوق کعبه خواهی زد قدم / سرزنش‌ها گر کند خار مغیلان غم مخور
ج) با بدان کم بنشین که صحبت بد / گرچه پاکی، تو را پلید کند
د) یوسف گم گشته باز آید به کنعان غم مخور / کلبهٔ احزان شود روزی گلستان غم مخور

۱) ج – الف – ب – د ۲) الف – ج – د – ب ۳) د – ب – ج – الف ۴) ب – ج – الف – د

۱۱- آرایهٔ ادبی کدام بیت مقابل آن درست نوشته شده است؟ (نمونه‌دولتی گیلان ۱۴۰۰-۱۳۹۹)

۱) خبرت هست که مرغان سحر می‌گویند / آخر ای خفته، سر از خواب جهالت، بردار(تشخیص / کنایه / تشبیه / واج‌آرایی)
۲) آسمان از شوق، دف می‌زد / شطّ خرمشهر، کف می‌زد / شهر یک‌باره به خویش آمد / چشم اشک‌آلوده را وا کرد (جناس / تشخیص / تشبیه / تضاد)
۳) دریغ است ایران که ویران شود / کنام پلنگان و شیران شود(تشخیص / تشبیه / واج‌آرایی / جناس)
۴) عشق با دشوار ورزیدن، خوش است / چون خلیل از شعله گل‌چیدن، خوش است(تلمیح / تشبیه / جناس / کنایه)

۱۲- در بیت «ای دل ار سیل فنا بنیاد هستی بر کند چون تو را نوح است کشتیبان، ز طوفان، غم مخور» کدام آرایهٔ ادبی به‌کار نرفته است؟ (درس ۱۰، نمونه‌دولتی آذربایجان غربی ۹۴-۹۳)

۱) جناس ۲) تشبیه ۳) مراعات نظیر ۴) تلمیح

۱۳- کدام بیت دارای آرایهٔ «تشبیه و تلمیح» است؟ (درس ۱۰، پیشرفت تحصیلی سمپاد ۹۳-۹۲)

۱) کشتی عمرم ز طوفان حوادث گشته خُرد شاید از این زندگی، راحت بدین سانم کند
۲) چو یوسفم که به چاه فراق گشته اسیر برادران من از بهر من شده غمّاز (سخن‌چین)
۳) تو محرم دل من بودی و ندانستم دریغ و درد، نبودی برای من همراز
۴) دوست باشد بهر آدم بهترین نعمت به دنیا کن رها بهر عزیزان شکوه‌ها و گله‌ها را

۱۴- در بیت زیر کدام آرایه وجود ندارد؟ (درس ۱۰، نمونه‌دولتی بوشهر، خوزستان، کرمانشاه و شهرستان‌های استان تهران ۹۶-۹۵)

«عزیز مصر به رغم برادران غیور ز قعر چاه، برآمد به اوج ماه رسید»

۱) تضاد ۲) جناس ۳) تشبیه ۴) تلمیح

آفرینش همه تبیهِ خداوند دل است
دل، ندارد که ندارد به خداوند اقرار
این همه نقش عجب بر در و دیوار وجود
هر که فکرت نکند، نقش بود بر دیوار

پاسخ‌های کاملاً تشریحی و آموزشی

زبان و ادبیات فارسی پایه نهم

فیلم‌های آموزشی مبحث (۱)

مبحث اول
دانش‌های ادبی

۱ گزینهٔ «۲» ★★☆

این بیت تشبیه ندارد؛ آرایه تشخیص

۲ گزینهٔ «۴» ★★☆

«تشبیه» در سایر گزینه‌ها: ۱) متاع جوانی ۲) گوی سعادت
۳) خواب جهالت

۳ گزینهٔ «۳» ★★★

همهٔ گزینه‌ها به جز گزینهٔ (۳) اضافهٔ تشبیهی هستند. در سایر گزینه‌ها:
۱) فنا به سیل، ۲) سعادت به گوی، ۳) تن به محبس «تشبیه» شده است.

۴ گزینهٔ «۳» ★★☆

در این گزینه « تشخیص» وجود دارد: (سرزنش‌کردن خار مغیلان)، اما «تشبیه» در آن دیده نمی‌شود.
آرایه‌ها در سایر گزینه‌ها:
۱) مصراع دوم اشاره به داستان حضرت نوح (ع) دارد (تلمیح)، سیل فنا (تشبیه)
۲) تکرار واج‌های «د، ر» (واج‌آرایی) / دور، دو (جناس)
۴) اشاره به داستان حضرت یوسف (ع) (تلمیح) / یوسف، کنعان (مراعات‌نظیر)

۵ گزینهٔ «۳» ★★☆

۶ گزینهٔ «۳» ★★☆

۱) سوی یک شبنم ...؟ : نباید سوی یک شبنم شتافت.
۲) پروین، به کجروان ...؟ : به کجروان، سخن از راستی‌گفتن، سودی ندارد. کسی که از حرف راست نرنجد، وجود ندارد.
۴) کجا به کوی طریقت ...؟ : به کوی طریقت، نمی‌توانی گذر کنی.

۷ گزینهٔ «۲» ★★☆

۱) دزد را کِی زهرهٔ آن بود؟ ← دزد زهره (شهامت) آن را ندارد.
۳) چه کسی می‌تواند؟ ← کسی نمی‌تواند.
۴) چه جای این پرسش است؟ ← جای این پرسش نیست.

۸ گزینهٔ «۴» ★★☆

این بیت «تشبیه» ندارد اما میان واژه‌های «لیل و نهار» تضاد وجود دارد.

۹ گزینهٔ «۱» ★★★

در این گزینه جناس وجود ندارد.

۱۰ گزینهٔ «۴» ★★☆

ب) سرزنش‌کردن خار مغیلان: تشخیص / ج) بد(انسان بد)، پاک(انسان پاک): تضاد و همچنین پاک، پلید، متضاد)
الف) دانه، خوشه، خروار: مراعات نظیر / د) اشاره به داستان حضرت یوسف (ع): تلمیح
(این سؤال، ترکیبی از دروس ۳، ۴ و ۷ می‌باشد.)

۱۱ گزینهٔ «۱» ★★★

تشخیص (مرغان سحر می‌گویند.) / کنایه (سر از خواب جهالت برداشتن)
تشبیه (خواب جهالت) / واج‌آرایی (تکرار صامت « ر»)
(این سؤال، ترکیبی از دروس ۱، ۸ و ۱۰ می‌باشد.)

۱۲ گزینهٔ «۱» ★☆☆

۱۳ گزینهٔ «۲» ★★☆

چو یوسف ← تشبیه/ اشاره به داستان حضرت یوسف (ع) و به چاه انداختن او توسط برادرانش ← تلمیح

۱۴ گزینهٔ «۳» ★★☆

قعر، اوج ← تضاد / چاه، ماه ← جناس ناقص اختلافی / اشاره به داستان حضرت یوسف (ع) که از قعر چاه به مقام عزیزی مصر رسید. ← تلمیح

۱۵ گزینهٔ «۳» ★★★

۱۶ گزینهٔ «۳» ★★★

«پر و بال آراستن» ← کنایه / این بیت تشبیه ندارد.
«پر و بال» ←تناسب
۱) « دل و گل» ← جناس / «دست برآوردن» ← کنایه
« دست و دل» ← تناسب
۲) «آب و گل» تناسب / «آب و آتش» ← تضاد
«حلقه زدن و آتش در سینه داشتن» ← کنایه
۴) « اشاره به داستان حضرت نوح (ع) ← تلمیح
« سیل، کشتیبان و طوفان» ← مراعات نظیر
« ای دل»: شاعر با «دل» صحبت می‌کند ← تشخیص

آفرینش همه تنبیه خداوند دل است دل، ندارد که ندارد به خداوند اقرار این همه نقش عجب بر در و دیوار وجود هر که فکرت نکند، نقش بود بر دیوار آفرینش همه تنبیه خداوند دل است

آموزش قرآن نهم

درس اول ۳۰۴
درس دوم ۳۰۵
درس سوم ۳۰۶
درس چهارم ۳۰۷
درس پنجم ۳۰۷
درس ششم ۳۰۸
درس هفتم ۳۰۹
درس هشتم ۳۱۰
درس نهم ۳۱۱
درس دهم ۳۱۲
درس یازدهم ۳۱۳
پاسخ‌های کاملاً تشریحی و آموزشی ۳۱۴

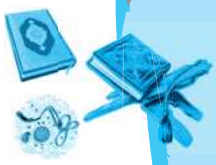

سؤالات طبقه‌بندی تیزهوشان و نمونه‌دولتی

آموزش قرآن پایهٔ نهم

آموزش قرآن — درس اول

۱- در کدام گزینه عبارت «اَن اَقیموا الدّین» درست ترجمه شده‌است؟ (شبیه‌سازی‌شده تیزهوشان و نمونه‌دولتی ۹۵-۹۴)

۱) که برپا دارید دین را ۲) که قیام کنند برای دین ۳) قیام کنید برای دین ۴) زنده نگه دارید دین را

۲- معنی کدام ترکیب قرآنی درست می‌باشد؟ (نمونه دولتی آذربایجان غربی ۱۴۰۱-۱۴۰۰)

۱) مَن دَخَلَهُ کانَ آمِناً : چه کسی با ایمان داخل آن می‌شود؟
۲) إذا جاءَ نَصرُاللهِ وَ الفَتح : هنگامی که بیاید یاری خدا و پیروزی.
۳) وَ ما نَحنُ بِمَبعوثینَ : و ما برانگیخته می‌شویم.
۴) لَعَلَّکُم تُفلِحونَ : به این امید که آن‌ها موفق می‌شوند.

۳- ترجمهٔ کدام گزینه نادرست است؟ (شبیه‌سازی‌شده تیزهوشان و نمونه‌دولتی ۹۵-۹۴)

۱) مَهْد: محلّ آرامش ۲) قَدَر: سرنوشت ۳) هُنَّ: ایشان ۴) لَعَلَّ: شاید

۴- کدام گزینه، ترجمهٔ کلمات مشخص شده در عبارت قرآنی مقابل است؟ «سَیَجْعَلُ اللهُ بَعْدَ عُسْرٍ یُسْرًا» (شبیه‌سازی‌شده تیزهوشان و نمونه‌دولتی ۹۵-۹۴)

۱) قرار خواهد داد، آسانی را ۲) قرار می‌دهد، آسانی را ۳) قرار داد، سختی را ۴) قرار می‌دهی، سختی

۵- ترجمهٔ آیهٔ شریفهٔ «وَلَئِنْ سَأَلْتَهُمْ مَنْ خَلَقَ السَّمَاوَاتِ وَالْأَرْضَ» چیست؟ (نمونه دولتی ایلام، لرستان، مرکزی و همدان ۱۴۰۰-۱۳۹۹)

۱) و اگر از آن‌ها بپرسی که چه کسی آسمان‌ها و زمین را آفرید
۲) و اگر سؤال آن‌ها از آفریدگار آسمان‌ها و زمین بود
۳) و اگر از آن‌ها پرسیدید که چه کسی آسمان‌ها و زمین را آفرید
۴) و اگر از آن‌ها بپرسی که چرا آسمان‌ها و زمین آفریده شد

۶- ترجمهٔ کلمات مشخص شده در عبارت «وَالَّذِی أَوْحَیْنَا إِلَیْکَ» کدام است؟ (شبیه‌سازی‌شده تیزهوشان و نمونه‌دولتی ۹۵-۹۴)

۱) کسی که، به سوی تو ۲) کسانی که، به سوی شما ۳) آنچه، به سوی تو ۴) آنچه که، به سوی شما

۷- کدام گزینه معنای کلمهٔ «پراکنده نشوید» است؟ (شبیه‌سازی‌شده تیزهوشان و نمونه‌دولتی ۹۵-۹۴)

۱) لا تَتَفَرَّقونَ ۲) لا تَفَرّقْ ۳) لا تَجْمَعوا ۴) لا تَتَفَرَّقُوا

۸- ترجمهٔ کدام گزینه درست است؟ (شبیه‌سازی‌شده تیزهوشان و نمونه‌دولتی ۹۵-۹۴)

۱) تَهتَدونَ: هدایت می‌شوند ۲) نَزَّلَ: نازل کردی ۳) خَلَقَ: آفریدی ۴) لَعَلَّکُمْ: تا شما را

۹- در ترجمهٔ عبارت قرآنی زیر، کدام کلمه نادرست معنی شده است؟ (شبیه‌سازی‌شده تیزهوشان ۹۶-۹۵)

« لَیَقُولُنَّ خَلَقَهُنَّ الْعَزِیزُ الْعَلِیمُ»: «می‌گوید، آفرید آن‌ها را خدای عزیز و دانا»

۱) لَیَقُولُنَّ ۲) خَلَقَ ۳) الْعَلِیمُ ۴) خَلَقَهُنَّ

۱۰- کلمهٔ «کنتم» در آیهٔ «اِنْ کُنْتُم مُؤمِنینَ» بهتر است، چگونه معنا شود؟ (شبیه‌سازی‌شده تیزهوشان ۹۶-۹۵)

۱) بودند ۲) باشید ۳) بودیم ۴) بودید

۱۱- دانش‌آموزی از معلم خود پرسید: «در هنگام سوارشدن بر یک وسیلهٔ نقلیه، کدام آیه، از سورهٔ زخرف را بخوانیم؟» معلم در پاسخ، کدام‌یک از آیات زیر را برای او قرائت کرد؟ (شبیه‌سازی شده تیزهوشان و نمونه‌دولتی ۹۵-۹۴)

۱) سُبْحَانَ الَّذِی سَخَّرَ لَنَا هذٰا کَذٰلِکَ تُخرَجون ۲) الَّذِی جَعَلَ لَکُم فِیهَا سُبُلًا
۳) سُبْحَانَ الَّذِی سَخَّرَ لَنَا هذٰا وَمَا کُنَّا لَهُ مُقْرِنِینَ ۴) وَجَعَلَ لَکُمْ فِیهَا سُبُلًا لَّعَلَّکُمْ تَهْتَدُونَ

پاسخ‌های کاملاً تشریحی و آموزشی

آموزش قرآن پایهٔ نهم

فیلم‌های آموزشی قرآن

درس اول

۱ گزینهٔ «۱»

۲ گزینهٔ «۲»

وقتی کلمهٔ « اِذا» قبل از فعل « جآءَ» بیاید، معنی « وقتی‌که بیاید» می‌دهد. مثال: اِذا جآءَ نَصْرُ اللّٰهِ وَ الْفَتحِ: وقتی یاری و پیروزی خدا بیاید (فرا رسد).

معنی درست سایر گزینه‌ها:

۱) هرکس در آنجا داخل شود در امان است.

۳) و ما هرگز برانگیخته نمی‌شویم.

۴) باشد که رستگار شوید.

۳ گزینهٔ «۲»

« قَدَر»: اندازه

۴ گزینهٔ «۱»

«سَیَجْعَلُ» فعل مستقبل (آینده) است. سوم‌شخص مفرد «مذکر» هرگاه « سَـ» یا « سوفَ» قبل از فعل مضارع بیاید، فعل به‌صورت آینده معنا می‌شود. ترجمهٔ آیه: « قرار خواهد داد خدا بعد از هر سختی، آسانی را.»

۵ گزینهٔ «۱»

لَئن سألتَ (لـ + اِن + سألتَ) در اینجا چون « اِن» از ادات شرط است فعل ماضی در ترجمه به‌صورت مضارع بدون پیشوند « می» نوشته می‌شود و همچنین جمله سؤالی است (مَن: چه کسی).

۶ گزینهٔ «۳»

در صورتی‌که « الَّذی» را «کسی‌که» ترجمه کنیم، آیه معنی نمی‌دهد. معنی کامل عبارت: « آنچه به سوی تو وحی کردیم.»

۷ گزینهٔ «۴»

فعل نهی و دوم‌شخص جمع است.

(**تذکر:** اشکال سؤال توسط مؤلفان انتشارات لوح‌برتر اصلاح گردید.)

۸ گزینهٔ «۴»

« تَهتدونَ»: هدایت می‌شوید، « نَزَّلَ»: نازل کرد، « خَلَقَ»: آفرید.

۹ گزینهٔ «۱»

« نّ» آخر « لَیَقولُنَّ» نون جمع مؤنث است و باید به‌صورت جمع معنا شود: «حتماً می‌گویند». در این آیه « لَـ »: « حتماً» و « یَقُولُنَّ»: « می‌گویند» ترجمه می‌شود.

۱۰ گزینهٔ «۲»

هرگاه فعل ماضی پس از کلماتی مانند « اِن، اِذا، مَنْ، لَو...» که معنای شرط می‌دهند، بیاید بهتر است به‌صورت مضارع التزامی معنا شود.

۱۱ گزینهٔ «۳»

ترجمهٔ آیه: « چه پاک و بزرگ است کسی که این « وسیله» را در اختیار ما قرار داد وگرنه ما نمی‌توانستیم آن را در اختیار بگیریم.»

درس دوم

۱ گزینهٔ «۳»

و لا یَظلِمُ ربّک اَحَداً: و پروردگارت به هیچ کس ظلم نمی‌کند.

۲ گزینهٔ «۲»

۳ گزینهٔ «۳»

کلمهٔ « سواء» یعنی « یکسان و مساوی» و باید مراقب بود که با کلمهٔ « ساءَ» به معنای « چه بد است» اشتباه نشود.

۴ گزینهٔ «۱»

پاداشی به خاطر آنچه انجام می‌دادند.

۵ گزینهٔ «۳»

چون « الاَوّلین» صفت برای کلمه « ءابآء» است، هنگام ترجمهٔ صفت و موصوف و مضاف و مضاف‌الیه ضمیری که به کلمهٔ اولی چسبیده در ترجمهٔ فارسی بعد از کلمهٔ دوم می‌آید.

پیام‌های آسمان نهم

فصل اول: خداشناسی

درس (۱) : تو را چگونه بشناسم؟ ۳۲۱

درس (۲) : در پناه ایمان ۳۲۲

فصل دوم: راهنماشناسی

درس (۳) : راهنمایان الهی ۳۲۳

درس (۴) : خورشید پنهان ۳۲۴

درس (۵) : رهبری در دوران غیبت ۳۲۵

فصل سوم: راه و توشه

درس (۶) : وضو، غسل و تیمم ۳۲۶

درس (۷): احکام نماز ۳۲۶

فصل چهارم: اخلاق

درس (۸) : همدلی و همراهی ۳۲۷

فصل پنجم: جامعه اسلامی

درس (۹) : انقلاب اسلامی ایران ۳۲۸

درس (۱۰) : مسئولیت همگانی ۳۲۹

درس (۱۱): انفاق ۳۳۰

درس (۱۲): جهاد ۳۳۱

پاسخ‌های کاملاً تشریحی و آموزشی ۳۳۳

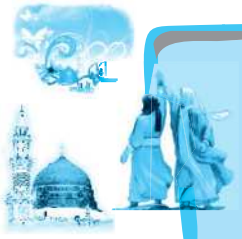

سؤالات طبقه‌بندی تیزهوشان و نمونه‌دولتی

پیام‌های آسمان پایهٔ نهم

فصل اول : خداشناسی — **درس اول: تو را چگونه بشناسم؟**

۱- بیت «نتوان وصف تو گفتن که تو در فهم نگنجی / نتوان شبه تو جستن که تو در وهم نیایی» با کدام آیه یا حدیث قرابت معنایی دارد؟ (نمونه دولتی گیلان۱۴۰۰-۱۳۹۹)

۱) اِنَّهُ یَعلَمُ الجَهرَ وَ ما یَخفی ۲) اَلا بِذِکرِ اللهِ تَطمَئِنُّ القُلوب ۳) ما عَرَفناکَ حَقَّ مَعرِفَتِکَ ۴) وَ هُوَ الغَفورُ الوَدودُ

۲- بیت: «به هر جا بنگرم کوه و در و دشت/ نشان از قامت رعنا تو بینم» با کدام‌یک از راه‌های شناخت خداوند ارتباط مفهومی بیشتری دارد؟ (نمونه‌دولتی یزد ۹۶-۹۵)

۱) انجام نیکی‌ها و دوری از گناهان ۲) تفکر در کتاب آسمانی

۳) تفکر در کتاب خلقت ۴) تفکر در اعمال و ناظر دانستن خداوند بر خود

۳- دربارهٔ شناخت خداوند کدام گزینه نادرست است؟ (نمونه‌دولتی شهرستان‌های استان تهران، کرمانشاه، لرستان و همدان ۹۷-۹۶)

۱) با تفکر در کتاب هستی به شناخت کاملی از خداوند دست می‌یابیم. ۲) بهترین راه شناخت خداوند مراجعه به قرآن است.

۳) توانایی انسان برای شناخت خداوند محدود است. ۴) توصیف خداوند از خودش ما را در شناخت او یاری می‌دهد.

۴- حدیث شریف «مَا عَرَفْنَاکَ حَقَّ مَعْرِفَتِک» اشاره به کدام موضوع از بحث خداشناسی دارد؟ به ..... (نمونه‌دولتی اصفهان- بوشهر- چهارمحال و بختیاری و فارس ۹۷-۹۶)

۱) اینکه هیچ چیز آشکار و مخفی‌ای نیست مگر آنکه خدا به آن علم دارد.

۲) اینکه خداوند مهربان است و مهربانی او همه چیز و همه کس را دربرگرفته است.

۳) اینکه ما به قدر توان و درک خود می‌توانیم به شناختی محدود از خداوند دست یابیم.

۴) اینکه او به بندگانش ظلم نمی‌کند بلکه این انسان‌ها هستند که با گناهان به خود ظلم می‌کنند.

۵- عبارت داده‌شده با کدام‌یک از عبارات قرآنی زیر ارتباط مفهومی بیشتری دارد؟ (نمونه‌دولتی یزد ۱۴۰۱-۱۴۰۰)

«او مجازات‌کننده نیز هست و کسانی که به مبارزه با حق برخیزند و از گناه و سرکشی دست بر ندارند از رحمت خویش محروم و به عذابی دردناک گرفتار می‌کند.»

۱) اِنَّ اللهَ لایَظْلِمُ النّاسَ شَیئاً وَلکنَّ أنفُسَهُم یَظلِمونَ. ۲) وَ مَن یُشاقِّ اللهَ فَاِنَّ اللهَ شَدیدُ العِقاب.

۳) ما یُریدُ اللهُ لِیَجْعَلُ عَلَیکُم مِن حَرَجٍ. ۴) أَفَحَسِبْتُم أَنّما خَلَقناکُم عَبَثا.

۶- ذکرهای «اَلْحَمدُلِلهِ» و «سُبْحانَ‌الله» به ترتیب یعنی ..... . (پیشرفت تحصیلی سمپاد ۹۶-۹۵)

۱) خداوند از هر نقص و عیبی منزه است - کسی قابل ستایش است که کمالات و زیبایی‌هایی در او باشد.

۲) همهٔ کمالات و زیبایی‌های جهان از آن خدا است - ستایش حقیقی از آن اوست.

۳) خداوند از هر نقص و عیبی منزه است - خداوند کامل و بی‌نیاز از هر نقصی است.

۴) ستایش حقیقی از آن خداست - خداوند کامل و بی‌نقص است.

۷- کدام عبارت صحیح می‌باشد؟ (نمونه‌دولتی آذربایجان غربی و اردبیل ۹۷-۹۶)

۱) هر کمال و خوبی که مخلوقات دارند، از خالق دریافت کرده‌اند.

۲) در عبارت «سُبحانَ رَبِّیَ العَظیمِ وَ بِحَمدِهِ»، «العَظیم» اشاره به حمد خداوند دارد.

۳) خداوند ما را در مکان و زمان خاصی آفریده است، پس او نیز محدود به زمان و مکان خاصی است.

۴) خداوند مخلوق نیست اما محدود به زمان و مکان خاصی است.

پاسخ‌های کاملاً تشریحی و آموزشی

پیام‌های آسمان پایه نهم

فیلم‌های آموزشی پیام‌ها

درس اول
تو را چگونه بشناسم؟

۱ گزینهٔ «۳» ★★☆

پیامبر اکرم (ص): ما عَرَفناکَ حَقّ مَعرفتِکَ
آن‌چنان که شایسته معرفت توست، تو را نشناختم.
با شعر سنایی ارتباط مفهومی دارد.

۲ گزینهٔ «۳» ★☆☆

یکی از راه‌های شناخت خداوند تفکر در کتاب خلقت است، یعنی از طریق آثار و نشانه‌های او که در سراسر جهان آفرینش متجلی است، به ویژگی‌های او پی می‌بریم.

۳ گزینهٔ «۱» ★★☆

ما انسان‌ها به‌دلیل توانایی‌های محدود خود، امکان شناخت کامل خدای نامحدود را نداریم.

۴ گزینهٔ «۳» ★★☆

آن‌چنان که شایستهٔ توست، تو را نشناختیم.

۵ گزینهٔ «۲» ★★☆

وَ مَن یُشاقِّ اللهَ فَاِنَّ اللهَ شدیدُ العقاب: و هرکسی با خدا دشمنی کند بداند که خداوند به سختی عقوبت می‌کند.

۶ گزینهٔ «۴» ★★☆

۷ گزینهٔ «۱» ★★☆

۸ گزینهٔ «۲» ★★★

او هر آشکار و نهانی را می‌داند.

۹ گزینهٔ «۱» ★★★

خداوند نمی‌خواهد [با احکامش] شما را در سختی و مشقت قرار دهد، بلکه می‌خواهد شما را [از آلودگی‌ها] پاک کند و نعمتش را بر شما تمام نماید، تا شکر او را به جای آورید.

۱۰ گزینهٔ «۳» ★★★

خدایا بی‌نیازی (تسبیح)، خدایا نیازم را چون تو می‌داند (حمد).

درس دوم
در پناه ایمان

۱ گزینهٔ «۱» ★★☆

حضرت علی (ع) می‌فرماید: هم‌نشینی با انسان‌های هوسران، موجب از بین‌رفتن ایمان می‌شود.
امام صادق (ع) می‌فرماید: آن‌چه ایمان را در دل پایدار می‌کند دوری از گناهان است.

۲ گزینهٔ «۴» ★★☆

راه‌های تقویت ایمان عبارتند از:۱) یاد و ذکر خدا ۲) انجام نیکی‌ها و دوری از گناهان ۳) الگو قرار دادن انسان‌های مومن

۳ گزینهٔ «۲» ★★☆

۴ گزینهٔ «۱» ★★☆

از کوزه همان برون تراود که در اوست. نوع شناخت و ایمان انسان نسبت به پروردگار است که در گفتار و رفتار، خود را نشان می‌دهد.

۵ گزینهٔ «۲» ★★☆

۶ گزینهٔ «۴» ★★☆

آیا گمان کردید که ما شما را بیهوده و بی‌هدف آفریدیم و به سوی ما باز نمی‌گردید؟

۷ گزینهٔ «۴» ★★★

مؤمنان فقط کسانی هستند که وقتی یاد خدا شود، دل‌هایشان از بیم نافرمانی و کوتاهی در انجام دستورات او ترسان است و چون آیات خدا بر آن‌ها تلاوت شود، ایمانشان افزوده می‌گردد.

۸ گزینهٔ «۱» ★★★

خداوند، دل و جان آدمی را به گونه‌ای آفریده که جز با نام و یاد او آرام نمی‌گیرد.

مطالعات اجتماعی نهم

فصل (۱) : سیارهٔ ما، زمین ۳۴۰

فصل (۲) : سنگ‌کره، آب‌کره، هواکره ۳۴۱

فصل (۳) : زیست‌کره، تنوع شگفت‌انگیز ۳۴۳

فصل (۴) : ساکنان سیارهٔ زمین ۳۴۴

فصل (۵) : عصر یکپارچگی و شکوفایی ۳۴۶

فصل (۶) : ایران از عهد نادرشاه تا ناصرالدین شاه ۳۴۷

فصل (۷): ایران در عصر مشروطه ۳۴۸

فصل (۸) : سقوط حکومت شاهنشاهی و شکل‌گیری جمهوری اسلامی ۳۵۰

فصل (۹) : فرهنگ و هویت ۳۵۱

فصل (۱۰) : خانواده و جامعه ۳۵۳

فصل (۱۱): حکومت و مردم ۳۵۵

فصل (۱۲): بهره‌وری ۳۵۶

پاسخ‌های کاملاً تشریحی و آموزشی ۳۵۸

سؤالات طبقه‌بندی تیزهوشان و نمونه‌دولتی

مطالعات اجتماعی پایهٔ نهم

فصل اول — سیارهٔ ما، زمین

۱- وقتی خورشید درست بر روی نصف‌النهار مبدأ قرار می‌گیرد؛ مردم شهری که در نصف‌النهار ۱۳۵ درجهٔ شرقی و مردم شهری که در نصف‌النهار ۱۰۵ درجهٔ‌غربی زندگی می‌کنند؛ به‌ترتیب چه زمانی از شبانه‌روز را مشاهده می‌کنند؟ (نمونه‌دولتی اصفهان و فارس ۱۴۰۱-۱۴۰۰)

۱) ۹ شب ـ ۵ صبح ۲) ۹ صبح ـ ۵ عصر ۳) ۳ صبح ـ ۷ عصر ۴) ۷ صبح ـ ۳ بعدازظهر

۲- اگر قرار باشد المپیک زمستانی در کشور استرالیا برگزار شود، کدام ماه مناسب‌تر است؟ (پیشرفت تحصیلی سیستان و بلوچستان ۹۵-۹۴)

۱) دی ۲) تیر ۳) اسفند ۴) آبان

۳- براساس حرکت وضعی، زمین چقدر وقت لازم دارد تا یک درجه طی کند؟ (نمونه‌دولتی مازندران ۱۴۰۰-۱۳۹۹)

۱) ۲۴ ساعت ۲) ۴ دقیقه ۳) ۱۵ دقیقه ۴) ۱ دقیقه

۴- کلیهٔ مکان‌هایی که بر روی یک نصف‌النهار قرار دارند، دارای طول جغرافیایی ..... هستند. (نمونه‌دولتی شهر تهران ۹۶-۹۵)

۱) موازی ۲) متقاطع ۳) یکسانی ۴) متفاوتی

۵- در اول دی‌ماه خورشید به مدار ..... در نیمکرهٔ جنوبی عمود می‌تابد، در نتیجه در همان زمان در نیمکرهٔ شمالی فصل ..... است. (نمونه‌دولتی سمنان ۹۶-۹۵)

۱) استوا، بهار ۲) رأس‌السرطان، تابستان ۳) رأس‌الجدی، تابستان ۴) رأس‌الجدی، زمستان

۶- شهر «الف» در موقعیت ۳۰ درجهٔ غربی و شهر «ب» در موقعیت ۶۰ درجهٔ غربی قرار دارند. نماز ظهر اول وقت در کدام شهر دیرتر اقامه می‌شود؟ این دو شهر چقدر با هم اختلاف ساعت دارند؟ (نمونه‌دولتی یزد ۹۶-۹۵)

۱) شهر «الف»، ۲ ساعت ۲) شهر «ب»، ۲ ساعت ۳) شهر «الف»، ۴ ساعت ۴) شهر «ب»، ۴ ساعت

۷- ماندانا در کشوری است که در آن جهت قبله رو به غرب می‌باشد. او احتمالاً در کدام کشور زندگی می‌کند؟

(نمونه‌دولتی کردستان، لرستان و همدان ۹۶-۹۵)

۱) ترکمنستان ۲) هند ۳) مصر ۴) ترکیه

۸- کشور چین حدوداً بین طول جغرافیایی $75^\circ E$ و $135^\circ E$ قرار دارد. تعیین کنید این کشور می‌تواند دارای چند ساعت رسمی باشد؟

(نمونه‌دولتی کرمان و خراسان رضوی ۹۶-۹۵)

۱) ۲ ۲) ۳ ۳) ۴ ۴) ۵

۹- با توجه به خط روزگردان، اگر مسافران کشتی‌ها و هواپیماها از غرب کرهٔ زمین به شرق (از قارهٔ آمریکا به قارهٔ آسیا) یک‌بار زمین را دور بزنند، روز آن‌ها چگونه تغییر خواهد کرد؟ (نمونه‌دولتی بوشهر، خوزستان، کرمانشاه و شهرستان‌های تهران ۹۶-۹۵)

۱) یک ساعت باید ساعت خود را جلو بکشند. ۲) یک روز تقویمی از مبدأ کم می‌شود.

۳) روز تغییری نخواهد کرد. ۴) یک روز تقویمی از مبدأ جلو می‌افتند.

۱۰- کدام گزینه در مورد طول و عرض جغرافیایی درست نیست؟ (تیزهوشان و نمونه‌دولتی خراسان شمالی ۹۳-۹۲)

۱) طول جغرافیایی هر نقطه، فاصلهٔ هر نقطه تا نصف‌النهار مبدأ است.

۲) تمام نقاطی که روی یک مدار قرار دارند، دارای طول جغرافیایی یکسان هستند.

۳) تمام نقاطی که روی استوا قرار دارند، دارای عرض جغرافیایی صفر درجه هستند.

۴) عرض جغرافیایی قطب شمال و جنوب 90° درجه است.

پاسخ‌های کاملاً تشریحی و آموزشی

مطالعات اجتماعی

فیلم‌های آموزشی مطالعات

فصل اول
سیارهٔ ما زمین

۱ گزینهٔ «۱»

اختلاف ساعت شهر اول با نصف‌النهار $۹ = ۱۵^\circ \div ۱۳۵^\circ$
ساعت شهر اول ← شب ۹ یا $۱۲+۹=۲۱$
اختلاف ساعت شهر دوم با نصف‌النهار $۷ = ۱۵^\circ \div ۱۰۵^\circ$
ساعت شهر دوم ← $۱۲-۷=۵$

۲ گزینهٔ «۲»

در اول تیرماه هنگامی که نیمکرهٔ شمالی زمین فصل تابستان را آغاز می‌کند، در همین زمان نیمکرهٔ‌جنوبی (کشور استرالیا) فصل زمستان را آغاز می‌کند و بهترین زمان برای برگزاری المپیک زمستانی است.
(**تذکر:** اگر در سؤال مشخص می‌شد که چه ماهی در کشور باید به آن‌جا اعزام شویم، در این صورت گزینهٔ«۲» درست بود زیرا فصل‌ها در دو نیمکره برعکس هستند.)

۳ گزینهٔ «۲»

هر ۱۵ درجه یک قاچ یا تکهٔ ساعتی است چون کرهٔ زمین ۳۶۰ درجه است و اگر به ۲۴ ساعت شبانه روز تقسیم کنیم هر یک ساعت، معادل ۱۵ درجه می‌شود. $(۳۶۰^\circ \div ۲۴ = ۱۵^\circ)$
اگر هر ۱۵ درجه، معادل یک ساعت (۶۰ دقیقه) باشد، پس ۱ درجه، معادل ۴ دقیقه خواهد بود.

۴ گزینهٔ «۳»

۵ گزینهٔ «۴»

مدار رأس‌الجدی در نیمکرهٔ جنوبی قرار دارد و اگر در نیمکرهٔ جنوبی، خورشید عمود بتابد تابستان است و هر وقت در نیمکرهٔ جنوبی تابستان باشد در نیمکرهٔ شمالی زمستان است.

۶ گزینهٔ «۲»

در شهر «ب» نماز دیرتر اقامه می‌شود چون در غرب شهر «الف» است و دو ساعت اختلاف دارند زیرا: $۳۰^\circ \div ۱۵ = ۲$ $۶۰^\circ - ۳۰^\circ = ۳۰^\circ$

۷ گزینهٔ «۲»

زیرا هند در شرق عربستان قرار دارد.

۸ گزینهٔ «۳»

طول جغرافیایی چین $۱۳۵^\circ - ۷۵^\circ = ۶۰^\circ$
تعداد ساعت رسمی $۶۰^\circ \div ۱۵^\circ = ۴$

۹ گزینهٔ «۴»

اگر مسافران کشتی‌ها و هواپیماها از غرب کرهٔ زمین به شرق (از قارهٔ آمریکا به قارهٔ آسیا) یک‌بار زمین را دور بزنند، یک روز تقویمی از مبدأ حرکت خود جلو می‌افتند و باید یک روز را به تقویم اضافه کنند.

۱۰ گزینهٔ «۲»

تمام نقاطی که روی یک مدار هستند دارای عرض جغرافیایی یکسانی هستند، طول جغرافیایی را با استفاده از نصف‌النهارها و عرض جغرافیایی را با استفاده از مدارها اندازه‌گیری می‌کنند.

۱۱ گزینهٔ «۳»

مجموع نصف‌النهارهای شرقی و غربی ۳۶۰° می‌باشد، فاصلهٔ هر نصف‌النهار $۳۶۰^\circ \div ۱۸ = ۲۰^\circ$ می‌باشد.

۱۲ گزینهٔ «۲»

مدار	مدار معمولاً از صفر تا ۹۰ درجه جنوبی و شمالی و مجموع ۱۸۰° تقسیم‌بندی می‌کنند. $۱۸۰^\circ \div ۱۵ = ۱۲$
نصف‌النهار	نصف‌النهار در نیمکرهٔ شرقی از صفر تا ۱۸۰° و در نیمکرهٔ غربی صفر تا ۱۸۰° غربی و مجموع آن ۳۶۰ می‌باشد. $۳۶۰^\circ \div ۱۵ = ۲۴$

۱۳ گزینهٔ «۲»

$۷۵^\circ - ۳۰^\circ = ۴۵^\circ \Rightarrow ۴۵^\circ \div ۱۵ = ۳ \Rightarrow ۴+۳=۷$

۱۴ گزینهٔ «۳»

در منطقهٔ معتدل، در اثر تغییر زاویهٔ نور خورشید، هوا زیاد گرم نیست و اختلاف فصل‌ها مشخص‌تر است.

۱۵ گزینهٔ «۲»

اختلاف درجهٔ دو شهر

زبان انگلیسی نهم

درس (۱): Personality ۳۶۸
درس (۲): Travel ۳۷۲
درس (۳): Festivals and Ceremonies ۳۷۸
درس (۴): Services ۳۸۳
درس (۵): Media ۳۸۸
درس (۶): Health and Injuries ۳۹۳
پاسخ‌های کاملاً تشریحی و آموزشی ۳۹۸

سؤالات طبقه‌بندی تیزهوشان و نمونه‌دولتی

زبان انگلیسی پایهٔ نهم

درسنامه — قوائد درس اول: زمان حال ساده با افعال to be

آموزش نکات طلایی:

فعل to be: همان (am-is-are) به معنی «هستن» بعد از ضمیرهای فاعلی به کار می‌رود. بنابراین ساختار جمله در زبان انگلیسی به این شکل می‌باشد: «کامل‌کنندهٔ جمله+ فعل+ فاعل»

دقت کنید که در مکالمات روزمره ضمیرهای فاعلی و افعال to be کوتاه (مخفف) می‌شوند.

جملات خبری					فاعل	جملات خبری در مکالمات روزمره	
ضمیر فاعلی		فعل to be		ادامهٔ جمله		ضمیر فاعلی و افعال to be	ادامهٔ جمله
I	من	am	هستم	.....	شکل مخفف	I'm	.....
He She	او	is	هست	.....		He's She's	.....
We You They	ما شما آن‌ها	are	هستیم هستید هستند	.....		We're You're They're	.....

برای سؤالی‌کردن این جمله‌ها فقط کافی است فعل to be را به اول جمله بیاوریم که دیگر شکل مخفف ندارد.

جملات سئوالی		
فعل to be	ضمیر فعلی	ادامهٔ جمله
Am	I	.....?
Is	He She	.....?
Are	We You They	.....?

صفت‌ها برای توصیف اسم‌ها در جمله به کار می‌روند و محل قرارگرفتن آن‌ها در جمله به دو صورت است:

الف) قبل از اسم‌ها:

I am a clever boy .
صفت اسم

ب) بعد از فعل to be:

I am clever.
صفت فعل to be

نکته: دقت داشته باشید که اگر اسم مفرد یا صفتِ قبل از اسم مفرد در زبان انگلیسی با حروف صدادار (a,e,i,o,u) شروع شود قبل از آن به جای a از an استفاده می‌کنیم.

Reza is an engineer. **Mr. Amini is an old man.**

* دقت داشته باشید که ..... There is (هست، وجود دارد) برای اسم‌های مفرد و ..... There are (هستند، وجود دارند) برای اسم‌های جمع در جمله به کار می‌روند و وجود کسی یا چیزی را در جایی نشان می‌دهند.

There is a book in my bag. یک کتاب در کیف من هست.

There are two boys in the classroom. دو پسر در کلاس هستند.

- در جملاتی که فعل tobe دارند برای منفی کردن، کافی است بعد از فعل to be کلمهٔ "not" را اضافه کنیم.

I am selfish. منفی ⟶ I am not selfish.

He is selfish. منفی ⟶ He is not selfish.

They are selfish. منفی ⟶ They are not selfish.

Lesson One — Personality

"Vocabulary" (واژگان)

1. A: What's your best friend like? B: ..... (پیشرفت تحصیلی سمپاد ۹۶-۹۵)

1) She's a bit nervous. 2) She likes reading poems.
3) Yes, I like my best friend. 4) No, he doesn't like it.

2. A: .....? (نمونه دولتی اصفهان و فارس ۱۴۰۱-۱۴۰۰)

B: A little selfish.

1) What do you like? 2) What does she like?
3) What do her parents look like? 4) What am I like?

3. You know "....." people should say "please" and "thank you" a lot. (نمونه دولتی شهرستان‌های استان تهران ۱۴۰۰-۱۳۹۹)

1) polite 2) rude 3) selfish 4) boring

4. A: What's your classmate like? (نمونه دولتی زنجان ۱۴۰۱-۱۴۰۰)

B: He's clever and kind. He doesn't talk a lot.

A: So he isn't ..... .

B: Yeah, he is really shy.

1) quiet 2) talkative 3) rude 4) cruel

5. What's Ali .....? He is ..... and helpful. (نمونه‌دولتی گیلان ۹۶-۹۵)

1) doing/nervous 2) like/rude 3) doing/lazy 4) like/kind

6. The man is driving fast. He is also talking to his friend on the phone. He is really ..... .

(نمونه‌دولتی خراسان جنوبی و شمالی، سیستان و بلوچستان و هرمزگان ۹۶-۹۵)

1) careless 2) helpful 3) patient 4) careful

7. Amir's uncle is very ..... . He usually stays home and doesn't go to work. (نمونه‌دولتی مازندران ۹۶-۹۵)

1) careless 2) hardworking 3) rude 4) lazy

8. She's very ..... and she can not sleep the night before the exam. (پیشرفت تحصیلی شهرستان‌های استان تهران ۹۵-۹۴)

1) brave 2) careless 3) nervous 4) funny

9. My friends are very ..... . They buy a car for my birthday. (پیشرفت تحصیلی سیستان و بلوچستان ۹۵-۹۴)

1) generous 2) funny 3) serious 4) shy

10. Farnaz is a ..... girl. Everybody likes her. (شبیه‌سازی شده تیزهوشان ۹۶-۹۵)

1) cruel and serious 2) selfish and rude 3) angry and nervous 4) kind and helpful

11. A: "Does your teacher tell you ..... stories"? (پیشرفت تحصیلی سمپاد ۹۵-۹۴)

B: "No, she's a bit ..... and always talks about ..... things."

1) funny - funny- careless 2) serious - serious - funny

3) serious - funny- serious 4) funny - serious- important

12. Someone who likes to do things which are difficult or dangerous with no fear. (المپیاد علمی یزد ۹۵-۹۴)

1) cruel 2) rude 3) brave 4) upset

13. They are making a lot of noise in there. Could you tell them to keep ..... . (نمونه‌دولتی یزد ۹۶-۹۵)

1) talkative 2) funny 3) quiet 4) nervous

14. I know a person who thinks he is the best in the class and everybody should like him. Actually he is very ..... . (نمونه‌دولتی ایلام و مرکزی ۹۶-۹۵)

1) generous 2) selfish 3) nervous 4) pleasant

15. A: Where are you going? (پیشرفت تحصیلی شهرستان‌های استان تهران ۹۵-۹۴)

B: To Poland. It's quiet ..... and a pleasant ..... .

1) place/weather 2) environment/spring

3) place/country 4) village/environment

16. My little sister is a ..... girl. I'll ..... her to help me ..... my lessons.

(نمونه دولتی آذربایجان شرقی و خراسان رضوی ۱۴۰۱-۱۴۰۰)

1) clever / asking / to 2) helpful / asks / to

3) clever / ask / with 4) helpful / asked / with

"Dialogue"(مکالمه)

۱۷- کدام‌یک از مکالمه‌های کوتاه زیر صحیح نمی‌باشد؟ (شبیه‌سازی شده تیزهوشان ۹۶-۹۵)

1) A: What's your father like? B: You know, he's very kind.

2) A: Is your brother talkative? B: No, he's not.

3) A: Who is your friend? B: He's friendly.

4) A: Which one is Laleh? B: She's the tall girl.

"Intonation"(آهنگ صدا)

۱۸- طریقهٔ بیان کدام‌یک از جملات زیر، با بقیه متفاوت است؟ (شبیه‌سازی شده تیزهوشان و نمونه‌دولتی ۹۵-۹۴)

1) He's very clever. 2) My sister is talkative.

3) Mina is 15 years old. 4) Is your mother kind?

پاسخ‌های کاملاً تشریحی و آموزشی

زبان انگلیسی پایهٔ نهم

فیلم‌های آموزشی درس (۱)

درس اول

۱ گزینهٔ «۱»

بهترین دوست تو، چه شخصیتی دارد؟ او کمی مضطرب است.

۲ گزینهٔ «۴»

جواب دربارهٔ شخصیت می‌باشد. بنابراین گزینهٔ (۴) درست می‌باشد.

۳ گزینهٔ «۱»

شما می‌دانید که افراد مؤدب باید از «لطفاً» و «متشکرم» زیاد استفاده کنند.
گزینهٔ (۴) به معنای خسته کننده است.

۴ گزینهٔ «۲»

هم‌کلاسی شما چه ویژگی دارد؟
او باهوش و مهربان است. او زیاد حرف نمی‌زند. بنابراین او پرحرف نیست؟

۵ گزینهٔ «۴»

علی چه شخصیتی دارد؟ او مهربان و کمک‌کننده است.

۶ گزینهٔ «۱»

مرد به سرعت رانندگی می‌کند. او همچنین با تلفن با دوستش صحبت می‌کند. او واقعاً بی‌دقت است.

۷ گزینهٔ «۴»

دایی امیر خیلی تنبل است. او معمولاً در خانه می‌ماند و سر کار نمی‌رود.

۸ گزینهٔ «۳»

او خیلی مضطرب است و نمی‌تواند شب قبل از امتحان بخوابد.

۹ گزینهٔ «۱»

دوستان من خیلی سخاوتمند هستند. آن‌ها برای تولد من ماشین می‌خرند.

۱۰ گزینهٔ «۴»

فرناز دختری مهربان و مفید است. همه او را دوست دارند.

۱۱ گزینهٔ «۴»

«آیا معلمتان برای شما داستان‌های خنده‌دار تعریف می‌کند؟»
«نه، او کمی جدی است و همیشه دربارهٔ مسائل مهم صحبت می‌کند.»

۱۲ گزینهٔ «۳»

کسی که دوست دارد بدون هیچ ترسی کارهایی را انجام دهد که مشکل یا خطرناک هستند.

۱۳ گزینهٔ «۳»

آن‌ها در آنجا سر و صدای زیادی راه انداخته‌اند. لطف می‌کنید به آن‌ها بگویید که ساکت باشند.

۱۴ گزینهٔ «۲»

من شخصی را می‌شناسم که فکر می‌کند او در کلاس بهترین است و همه باید او را دوست داشته باشند. در واقع او بسیار خودخواه است.

۱۵ گزینهٔ «۱»

کجا داری می‌روی؟
به لهستان. آنجا مکانی ساکت است و آب و هوایی مطبوع دارد.

۱۶ گزینهٔ «۳»

خواهر کوچک من دختر باهوشی است. من از او درخواست خواهم کرد که به من در درس‌هایم کمک کند.
حالت اولیهٔ فعل + will

۱۷ گزینهٔ «۳»

الف) چه کسی دوست تو است؟ ب) او مهربان است.

۱۸ گزینهٔ «۴»

آهنگ بیان جملات سؤالی «Yes/No» به‌صورت «rising» می‌باشد.

۱۹ گزینهٔ «۲»

چون‌درجمله، کلمهٔ «museums» جمع می‌باشد بنابراین باید از «there are» استفاده شود.

۲۰ گزینهٔ «۳»

همهٔ گزینه‌ها به غیر از گزینهٔ (۳) فعل می‌باشند ولی گزینهٔ (۳) صفت می‌باشد.

عربی نهم

درس (۱) : یادآوری ۴۱۰
درس (۲) : وزن کلمات ۴۱۳
درس (۳) و (۴): فعل امر ۴۱۶
درس (۵) و (۶): فعل نهی ۴۲۰
درس (۷) : ترکیب وصفی و اضافی ۴۲۴
درس (۸): فعل ماضی استمراری ۴۲۶
درس (۹) و (۱۰): تعلیم الساعة و تمریناتِ العامة ۴۲۸
پاسخ‌های کاملاً تشریحی و آموزشی ۴۳۱

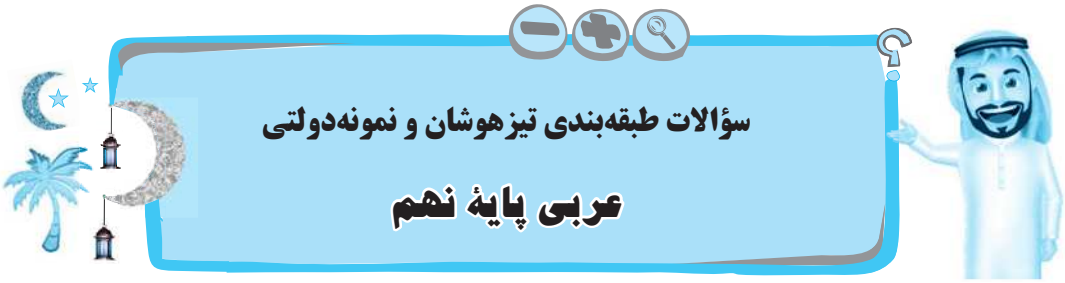

سؤالات طبقه‌بندی تیزهوشان و نمونه‌دولتی

عربی پایهٔ نهم

درسنامه — درس اول: یادآوری

آموزش نکات طلایی:

تقسیم‌بندی اسم از نظر تعداد (مفرد، مثنی، جمع) و جنس (مذکر و مؤنث) با اسم اشاره

مفرد		
مذکر	«هذا، ذٰلِکَ» اَلکَاتِبُ	«این، آن» نویسنده
مؤنث (ة)	«هذِهِ، تِلْکَ» اَلکاتِبَةُ	

مثنی (انِ، ینْ)		
مذکر	«هذانِ، هذَینِ» الکاتِبانِ، الکاتِبَیْنِ	«این» نویسندگان
مؤنث	«هاتانِ، هاتَیْنِ» الکاتِبَتانِ، الکاتِبَتَیْنِ	

جمع		
مذکر (ونَ، ینَ)	«هؤلاءِ ـ أُولٰئِکَ» الکاتِبُونَ ـ الکَاتِبینَ	«این، آن» نویسنده
مؤنث (ات)	«هؤلاء ـ اُولٰئِکَ» اَلکاتِباتُ	
مکسّر	«هؤلاءِ ـ اُولٰئِکَ» اَلکُتّابُ	

صرف فعل ماضی و مضارع با ضمیر (شناسه): (اگر به‌ترتیب شماره‌گذاری بخوانید، براساس صرف فعل به زبان فارسی خوانده‌اید).

(۳)

مفرد غایب (سوم شخص)	
ماضی ← مضارع	
مذکر	هُوَ ذَهَبَ ← یَذْهَبُ
مؤنث	هیَ ذَهَبَتْ ← تَذهَبُ

او رفت ← می‌رود

(۷)

مثنی غایب (سوم شخص)	
ماضی ← مضارع	
مذکر	هُمَا ذَهَبا ← یَذْهَبانِ
مؤنث	هُما ذَهَبَتا ← تَذْهَبانِ

آن‌ها رفتند ← می‌روند

(۸)

جمع غایب (سوم شخص)	
ماضی ← مضارع	
مذکر	هُمْ ذَهَبُوا ← یَذهَبُونَ
مؤنث	هُنَّ ذَهَبْنَ ← یَذْهَبْنَ

آن‌ها رفتند ← می‌روند

(۲)

مفرد مخاطب (دوم شخص)	
ماضی ← مضارع	
مذکر	أَنْتَ ذَهَبْتَ ← تَذْهَبُ
مؤنث	أَنْتِ ذَهَبْتِ ← تَذهَبینَ

تو رفتی ← می‌روی

(۵)

مثنی مخاطب (دوم شخص)	
ماضی ← مضارع	
مذکر و مؤنث	أَنْتُما ذَهَبْتُما ← تَذْهَبانِ

شما رفتید ← می‌روید

(٦)

جمع مخاطب (دوم شخص)	
ماضی ← مضارع	
مذکر	أَنْتُمْ ذَهَبْتُمْ ← تَذْهَبُونَ
مؤنث	أَنْتُنَّ ذَهَبْتُنَّ ← تَذْهَبْنَ

شما رفتید ← می‌روید

(۱)

متکلم (اول شخص مفرد)	
ماضی ← مضارع	
وحده	أَنَا ذَهَبْتُ ← أَذْهَبُ

من رفتم ← می‌روم

(٤)

متکلم (اول شخص جمع)	
ماضی ← مضارع	
مع‌الغیر	نَحْنُ ذَهَبْنا ← نَذْهَبُ

ما رفتیم ← می‌رویم

فعل ماضی منفی: مخصوص چهارده صیغهٔ فعل ماضی است که با حرف «ما»، منفی می‌شود و فقط معنی فعل ماضی منفی می‌شود.

ما + فعل ماضی ← ماضی منفی

ما ذَهَبَ ← نرفت

فعل مضارع منفی: مخصوص چهارده صیغهٔ فعل مضارع است که با حرف «لا»، منفی می‌شود و فقط معنی فعل مضارع منفی می‌شود.

لا + فعل مضارع ← مضارع منفی

لا یَذْهَبُ ←نمی‌رود

کلمات پرسشی:

۱- «هَلْ» و «أَ» به معنای «آیا؟» که در جواب آن‌ها، «نَعَمْ» یا «لا» می‌آید.

۲- «مَنْ هُوَ» برای مذکّر و «مَنْ هِی» برای مؤنث، به‌معنای «او کیست؟»

۳- «أَیْنَ: کجا؟» که در پاسخ به آن از کلمات: فَوْقَ، تَحْتَ، أَمامَ، خَلْفَ (وَراءَ)، جَنْبَ و ... استفاده می‌شود.

٤- «کَمْ: چند؟» که در جواب آن، عدد می‌آید. کَمْ یَوْماً أَیّامُ الْأُسبوعِ؟ (هفته چند روز است؟) ← سَبْعَةٌ (هفت روز)

۵- «لِمَنْ: مال چه کسی؟» لِمَنْ هذِهِ الْکُتُبُ؟ این کتاب‌ها، مال چه کسی است؟

٦- «کَیْفَ: چگونه؟». کَیْفَ حالُکَ؟ حالت چطور است؟

۷- «ما: چه، چیست؟». مَا اسْمُکَ؟ اسمت چیست؟

اعداد اصلی: واحِد، إِثنانِ (إِثْنَیْنِ) ـ ثُلاث ـ أَرْ بَع، خَمْس ـ سِتّ ـ سَبْع ـ ثَمانِی ـ تِسْعَ ـ عَشَر ـ أَحَدَعَشَر ـ إِثْناعَشَر

الف)با اضافه‌کردن «ة» به آخر این اعداد، مؤنث می‌شوند، به‌جز « أَحَدَعَشَرَ» که مؤنث آن «إِحْدَی عَشْرَة» است.

اعداد ترتیبی: اَلْأَوّل ـ اَلثّانِی ـ اَلثّالِث ـ اَلرّابِع ـ اَلْخامِس ـ اَلسّادِس ـ اَلسّابِع ـ اَلثّامِن ـ اَلتّاسِع ـ اَلْعاشِر ـ اَلْحادِی عَشَر ـ اَلثّانِی عَشَر

ب) مؤنثِ عددِ ترتیبی «اَلْأَوَّل»، «اَلْأُلَی» است. اعداد ترتیبی دیگر، با اضافه‌کردن «ة» به آخرشان، مؤنث می‌شوند.

مثال: «اَلثّانِیة، اَلثّالِثَة، اَلرّابِعَة و ...».

درس اول — یادآوری

۱- در این بیت از حافظ «گفتم ملامت آید گر گِرد دوست گردم وَاللّهُ ما رَأَینا حُباً بِلا مَلامَة» ترجمهٔ واژهٔ مشخص شده، کدام است؟

(ماضی منفی، تیزهوشان و نمونه‌دولتی چهارمحال و بختیاری ۹۳-۹۲)

۱) ندیدیم ۲) می‌بینیم ۳) نمی‌بینید ۴) ندیدند

۲- در کدام گزینه، همهٔ اعداد اصلی هستند؟ (اعداد، نمونه‌دولتی گیلان ۹۶-۹۵)

۱) واحِد، الثّانی، الثّالِث ۲) الأَوّل، اِثنان، ثَلاثَة ۳) اَلأَحَدْ، إِثنان، ثَلاثَة ۴) إِثنان، ثَلاثَة، أربَعَة

۳- در صورت تبدیل زمان افعال روبه‌رو «ماضی به مضارع و بالعکس» کدام گزینه، صحیح می‌باشد؟ (تَخشَعانِ، حَفِظَت)

(ماضی و مضارع، نمونه‌دولتی ۷۳-۷۲)

۱) خَشَعتُما، تَحفَظینَ ۲) خَشَعَتا، یَحفَظنَ ۳) خَشَعتُما، تَحفَظُ ۴) خَشَعا، تَحفَظینَ

٤- گزینهٔ مناسب کدام است؟ «سَوفَ اَطْبُخُ طَعاماً لَذیذاً .....» (ترجمه، پیشرفت تحصیلی سمپاد ۹۶-۹۵)

۱) غَداً ۲) یَومَ الماضِیّ ۳) قَبلَ ساعَةٍ ۴) أَمْس

۵- ترجمهٔ کدام عبارت درست است؟ (ترجمه، نمونه‌دولتی اصفهان و کهگیلویه و بویراحمد ۹۶-۹۵)

۱) أسألُ صَدیقی، هَلْ رَأَیتَ مَلابِسی الْجَمیلَة؟ «از دوستم می‌پرسم: آیا دیدی لباس‌های من چه زیبا بود؟»

۲) مَتَی تَتَناوَلُ عَشاءَکَ؟ فی السّاعَةِ الثّامِنَةِ إلّا رُبْعاً. «چه موقع شامت را می‌خوری؟ در ساعت هشت و ربع»

۳) قالَ الْقاضی: «هَذا مِفتاحُ الصُّندوقِ إِستَلِمْ نُقودَکَ. «قاضی گفت: این کلید صندوق است. پول‌هایت را تحویل بگیر.»

۴) إِعْمَلوا صالِحاً إِنّی بِما تَعْمَلونَ عَلیمٌ. «کار نیک انجام دادند، زیرا من به آنچه که انجام می‌دهند،آگاهم.»

۶- کدام گزینه پاسخ درستی برای سؤال داده شده نیست؟ «هَل تَعرِفُ صَدیقی؟» (کاربرد فعل، نمونه‌دولتی شهر تهران ۹۶-۹۵)

۱) نَعَم، أعرِفُ صَدیقَکَ. ۲) نَعَم، تَعرِفُهُ. ۳) نَعَم ، أعْرِفُهُ. ۴) نَعَم ، تَعرِفُ صَدیقی.

۷- کدام‌یک از گزینه‌های زیر می‌تواند پاسخ برای این سؤال باشد؟ (نمونه‌دولتی قم۱۴۰۰-۱۳۹۹)

«کیف تَخرُجُ فاطمهُ مِنَ الحدیقَةِ؟ .....»

۱) اخرُجُ بِهُدوءٍ. ۲) تَخرُجُ بِسُرعَةٍ. ۳) أخرُجُ غَداً. ۴) خَرَجتُ بِدقَّةٍ.

۸- معلم از علی خواست که برای هر فعل ماضی، فعل مضارع بنویسد؛ کدام پاسخ صحیح است؟ (ماضی و مضارع، تیزهوشان و نمونه‌دولتی فارس ۹۳-۹۲)

۱) دَفَنا، نَدْفِنُ ۲) فَقَدَتْ، تَفقُدُ ۳) تَرَکنَ، یَترُکنَ ۴) تَعِبَت، تَعِبنَ

۹- اگر فعل جملهٔ «المؤمناتُ یَتْرُکنَ البَیتَ» را به ابتدای جمله بیاوریم، فعل جمله کدام می‌شود؟ (فعل مضارع، تیزهوشان و نمونه‌دولتی آذربایجان شرقی ۹۳-۹۲)

۱) تَتْرُکینَ ۲) تَترُکُ ۳) یَترُکُ ۴) تَترُکنَ

۱۰- ترجمهٔ صحیح واژه‌های «تُدَرِّسینَ، تَدْرُسُ، دِراسَةٌ، دِراسیَّةٌ» به‌ترتیب در کدام گزینه آمده است؟ (واژه‌شناسی، نمونه‌دولتی مازندران ۹۶-۹۵)

۱) درس می‌خوانی، درس می‌دهی، تحصیل، تحصیلی ۲) درس می‌دهی، درس می‌خوانی، تحصیل، تحصیلی

۳) درس می‌دهی، درس می‌خواند، تحصیلی، تحصیل ۴) درس می‌خوانی، درس می‌دهد، تحصیل، تحصیلی

۱۱- در جای خالی عبارت «أَیْنَ .....؟» تَسْجُدُ فی بَیتِها» کدام گزینه را می‌توان قرار داد؟ (کاربرد فعل مضارع، شبیه‌سازی شده تیزهوشان و نمونه‌دولتی ۹۵-۹۴)

۱) سَجَدَت ۲) تَسجُدُ ۳) اَسجُدُ ۴) نَسجُدُ

۱۲- در کدام عبارت، فعل به صورت صحیح به کار رفته است؟ (نمونه‌دولتی گلستان۱۴۰۰-۱۳۹۹)

۱) یا أخَواتی، لاتَرقُدوا کَثیراً ۲) أُنظر إلی السَّماءِ یا زُمَلاتی ۳) ألمُؤمِناتُ لا تَکذِبنَ فِی الحیا ۴) هُما جَعَلَتا الکُتُبَ عَلَی المِنضَدَةِ

۱۳- کدام پاسخ برای سؤال (هَل تُساعِدُ والِدَتها؟) درست است؟ (نمونه دولتی آذربایجان شرقی و خراسان رضوی ۱۴۰۱-۱۴۰۰)

۱) نَعَم، تُساعِدُ والِدَتها / لا، لاتُساعِدُها ۲) نَعَم، تُساعِدُ والِدَتی / لا، لاتُساعِدُها

۴) نَعَم، أُساعِدُها / لا، لا أُساعِدُ والِدَها ۴) نَعَم، أُساعِدُ والِدَتها / لا، لایُساعِدُ والِدَتها

۱۴- گزینهٔ مناسب برای جای خالی کدام است؟ «اَنا وَ جَدَّتی ..... کُرسِیّاً خَشَبِیّاً الآن.» (ارتباط بین اسم و فعل، پیشرفت تحصیلی سمپاد ۹۶-۹۵)

۱) اَصْنَعُ ۲) نَصْنَعُ ۳) صَنَعنا ۴) سَنَصْنَعُ

۱۵- ترجمهٔ نامناسب کدام است؟ «..... کَتَبنَ.» (ارتباط اسم و فعل، پیشرفت تحصیلی سمپاد ۹۶-۹۵)

۱) هُنَّ ۲) اَلنِّساء ۳) صَدیقاتی ۴) الرِّجال

۱۶- واژه‌های به کار رفته در کدام گزینه، به‌ترتیب جاهای خالی عبارت زیر را کامل می‌کند؟ (ارتباط اسم و فعل، مسابقات علمی اصفهان ۹۵-۹۴)

«..... سَتَطْبُخْنَ طَعاماً..... »

۱) اَلنِّساءُ، قَبلَ ساعَةٍ ۲) اَلمَرأةُ، غَداً ۳) الأخواتُ، أَمسِ ۴) البَناتُ، بَعدَ ساعَةٍ

۱۷- اگر فعل عبارت «سَأَلَ المُعَلِّمُ تَلامیذِهِ عَنِ الدَّرسِ الجَدیدِ» را به صیغهٔ «جمع مؤنث غایب» تبدیل کنیم، جواب صحیح کدام است؟ (فعل ماضی، نمونه‌دولتی ۸۹-۸۸)

۱) سَأَلنَ المُعَلِّماتُ تِلمیذاتِهِنَّ عَنِ الدَّرسِ الجَدیدِ. ۲) سَأَلَتْ المُعَلِّماتُ تِلمیذاتِهِنَّ عَنِ الدَّرسِ الجَدیدِ.

۳) سَألتُنَّ المُعَلِّماتُ تِلمیذاتِهِنَّ عَنِ الدَّرسِ الجَدیدِ. ۴) سَألتُم المُعَلِّماتُ تِلمیذاتِهِنَّ عَنِ الدَّرسِ الجَدیدِ.

۱۸- جملهٔ «..... سعیدٌ و علیٌ بابَ هذا البُستانِ» با کدام گزینه، کامل می‌شود؟ (ماضی منفی، نمونه‌دولتی فارس ۹۱-۹۰)

۱) ما فَتَحَ ۲) لا فَتَحا ۳) ما فَتَحوا ۴) ما فَتَحا

۱۹- در عبارت «وَجَدْتُ اِمرأةً تَحکُمُ فی مَملَکَةِ سَبَأَ و النّاسُ فیها یَعبُدونَ الشَّمسَ» نوع و صیغهٔ فعل‌ها به‌ترتیب در کدام گزینه آمده است؟ (فعل‌شناسی، تیزهوشان و نمونه‌دولتی کرمانشاه ۹۳-۹۲)

۱) مضارع، اول شخص مفرد / ماضی، مفرد مؤنث غایب / مضارع، جمع مذکر غایب

۲) ماضی، اول شخص مفرد / مضارع، مفرد مؤنث مخاطب / مضارع، جمع مذکر مخاطب

۳) ماضی، اول شخص مفرد /مضارع، مفرد مؤنث غایب / مضارع، جمع مذکر غایب

۴) ماضی، اول شخص جمع / مضارع، مفرد مذکر مخاطب / مضارع، جمع مذکر غایب

پاسخ‌های کاملاً تشریحی و آموزشی

عربی پایه نهم

فیلم‌های آموزشی درس (۱)

درس اول
یادآوری

۱ گزینهٔ «۱»

فعل ماضی با (ما) منفی می‌شود.

۲ گزینهٔ «۴»

«اِثنان : دو»، «ثلاثَة : سه»، «أَربَعَةُ : چهار»

۳ گزینهٔ «۳»

۴ گزینهٔ «۱»

با توجه به فعل مستقبل «سَوفَ اَطْبُخُ» زمان آینده باید باشد ولی تمام گزینه‌های دیگر، معنی گذشته دارند.

۵ گزینهٔ «۳»

گزینهٔ (۱) ترجمهٔ «مَلابِسَ الجَمیلة» لباس‌های زیبای من می‌شود.
گزینهٔ (۲) الثّامِنَةُ إلّا رُبْعاً: ساعت هفت و چهل و پنج دقیقه است.
گزینهٔ (۴) اِعمَلوا انجام دهید، تَعمَلون: انجام می‌دهید.

۶ گزینهٔ «۴»

سؤال: «آیا دوستم را می‌شناسی؟»
پاسخ نادرست: «بله، می‌شناسی دوستم را»

۷ گزینهٔ «۲»

جمله دربارهٔ سوم شخص مفرد است و پاسخ آن نیز باید سوم شخص باشد. فعل سؤال مضارع است و جواب آن نیز مضارع.
«کیفَ» برای پرسش در مورد چگونگی است و «به‌سرعت» پاسخ درست می‌باشد.

۸ گزینهٔ «۳»

با توجه به اینکه درگزینهٔ (۱) ریشهٔ «دَفَنا» دَفَنَ می‌باشد بنابراین فعل (دَفَنا) صیغهٔ مثنی مذکر غایب است و (تَفَقُّدْ) مصدر است و (تَعِبْنَ) خود ماضی است.

۹ گزینهٔ «۲»

فعل در ابتدای جمله به‌صورت مفرد، می‌آید.

۱۰ گزینهٔ «۲»

تُدَرِّسینَ از (دَرَّسَ) به معنی درس می‌دهی و تَدرُسُ از (دَرَسَ) یعنی درس می‌خوانی و دِراسَة به معنی تحصیل و (دِراسِیَّة) به معنی تحصیلی می‌باشد.

۱۱ گزینهٔ «۲»

با توجه به پاسخ که فعل سوم شخص مفرد مؤنث است پس پاسخ هم باید همان فعل سوم شخص باشد (پاسخ سوم شخص با همان سوم شخص است)

۱۲ گزینهٔ «۴»

معنی گزینهٔ(۴): آن‌ها کتاب‌ها را روی میز قرار دادند.
هما و جَعَلَتا مثنی مؤنث برای سوم شخص هستند.

۱۳ گزینهٔ «۱»

در پاسخ (هَل = آیا) نعم (بله) یا لا (نه خیر) می‌آید.
هَل تُساعِدُ والدتها (آیا مادرش را یاری می‌دهد.)
نَعَم، تساعِدُ والدتها (بله مادرش را یاری می‌دهد.)
لا، لاتساعِدُها (نه یاری‌اش نمی‌کند.)
علت نادرستی سایر گزینه‌ها:
۲) سؤال در مورد سوم شخص است در پاسخ ضمیر متصل (ها) ضمیر متصل (ی) نادرست است.
در گزینهٔ (۲) گفته شده: (بله، مادرم را یاری می‌کند.)

۱۴ گزینهٔ «۲»

با توجه به کلمهٔ (الآن) فعل مضارع باید باشد و با توجه به اَنَا و جَدَّتی (مثنی) فعل مناسب، فعل (نَصنَعُ) که اول شخص جمع است و برای مثنی و جمع مشترک است، می‌باشد.

۱۵ گزینهٔ «۴»

همهٔ گزینه‌ها با توجه به فعل کَتَبْنَ که (جمع مؤنث) است، برای جمع مؤنث می‌باشند، ولی گزینهٔ (۴) جمع مذکر است.

۱۶ گزینهٔ «۴»

با توجه به این‌که فعل (سَتَطْبُخْنَ) که جمع مؤنث است، اسم هم باید جمع مؤنث باشد و با توجه به این‌که فعل (سَتَطْبُخْنَ) فعل مستقبل است زمان بعد از آن هم باید اشاره به آینده باشد. (بَعدَ ساعَةٍ)

فیلم‌های آموزشی درس (۲)

۱۷ گزینهٔ «۲» ★★★

فعل در ابتدای جمله، به‌صورت مفرد می‌آید.

۱۸ گزینهٔ «۱» ★★★

فعل در ابتدای جمله، به‌صورت مفرد می‌آید.

۱۹ گزینهٔ «۳» ★★★

۲۰ گزینهٔ «۱» ★★★

۲۱ گزینهٔ «۳» ★★★

در گزینهٔ «۱» (فَواکِه) جمع است و در گزینهٔ «۲» (عِندَما) به معنی هنگامی که، صحیح است و (نَأتی) یعنی می‌آییم. و در گزینهٔ «۴» (لا اَعرِفُ) فعل مضارع است.

۲۲ گزینهٔ «۴» ★★★

با توجه به این‌که سؤال با فعل (دوم شخص جمع) می‌باشد، بنابراین پاسخ باید با فعل اول شخص جمع یعنی (نَکتُبُ) می‌آمد.

درس دوم
وزن کلمات

۱ گزینهٔ «۲» ★☆☆

«صَحیفَتِهِم»: «روزنامه دیواری‌شان»

۲ گزینهٔ «۱» ★☆☆

در گزینهٔ «۱» کلمهٔ « اِستِتار» بر وزن اِفتعال می‌باشد و دو کلمهٔ دیگر بر وزن اِستفعال هستند.
وزن کلمات سایر گزینه‌ها: ۲- مُفاعَلَة ۳- اِفتعال ۴- تَفَعُّل

۳ گزینهٔ «۲» ★☆☆

«تَصادَمَ» سه حرف اصلی «ص. د. م» « مَفتوح» سه حرف اصلی « ف. ت. ح»

۴ گزینهٔ «۳» ★☆☆

«یَد: دست»، « لِسان: زبان»، « سِنّ: دندان»، « رأس: سر» اعضای بدن.

۵ گزینهٔ «۴» ★☆☆

۶ گزینهٔ «۴» ★☆☆

گزینهٔ «۱» به معنی (گذرگاه پیاده) گزینهٔ «۲» به معنی (بیمارستان) و گزینهٔ «۳» به معنی (آرام) می‌باشد.

۷ گزینهٔ «۳» ★☆☆

۸ گزینهٔ «۲» ★★☆

همگی بر وزن فاعل هستند (خالق: آفریننده) ـ (عالم: دانا) (ضارب: زننده)
کلماتی که بر وزن فاعل هستند بر انجام دهندهٔ کار دلالت دارند.

۹ گزینهٔ «۱» ★★☆

«محمود، ستایش شده»، «اِستِماع: اِفتِعال»، «تَعلیم: عالِم»

۱۰ گزینهٔ «۳» ★★☆

«ذاکِر» بر وزن «فاعِل» «مَطرود» بر وزن «مَفعول»

۱۱ گزینهٔ «۱» ★★☆

وزن گزینهٔ «۱» انفِعال و بقیه افتعال می‌باشد.

۱۲ گزینهٔ «۴» ★★☆

«یَرفَعُ: بالا می‌برد»، «آمنوا: ایمان آورده‌اند»، «مِنکُم: از شما»

۱۳ گزینهٔ «۲» ★★☆

استمداد، ریشه‌اش (م. د. د) پس وزنش استِفعال و انحصار ریشه‌اش (ح. ص. ر) و وزنش انفِعال است.

۱۴ گزینهٔ «۱» ★★☆

اِنکَسَرَ دو حرف زائد دارد ولی بقیه یک حرف زائد دارند.

۱۵ گزینهٔ «۴» ★★☆

از نظر ترجمه با هم متناسب هستند. «هرکس سخنش زیاد شود، خطایش زیاد می‌شود». «سخن مانند داروست کمش سود می‌رساند، زیادش کشنده است.»

۱۶ گزینهٔ «۲» ★★☆

هیچ‌کدام از کلمات در وزن «فُعْل» نمی‌باشند.

۱۷ گزینهٔ «۲» ★★☆

« اِمتِناع (وزن) اِفتعال» « تعلیم (وزن) تَفعیل» «عِباد (ترجمه) بندگان»

۱۸ گزینهٔ «۲» ★★☆

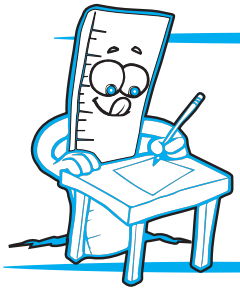

آزمون مدارس تیزهوشان (سمپاد) پایهٔ نهم
ورودی سال تحصیلی ۱۳۹۶-۱۳۹۵

استعداد تحلیلی — **۱۳۹۶-۱۳۹۵**

● در سؤال‌های «۱» تا «۷» ، گزینهٔ ناهماهنگ‌تر با دیگر گزینه‌ها را انتخاب کنید. (اجزا و روابط تصویر)

۱-

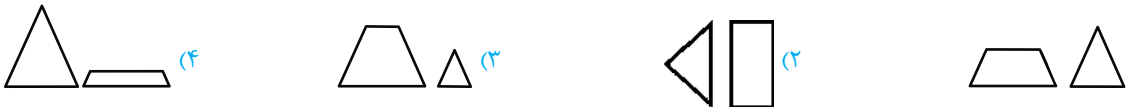

۲-

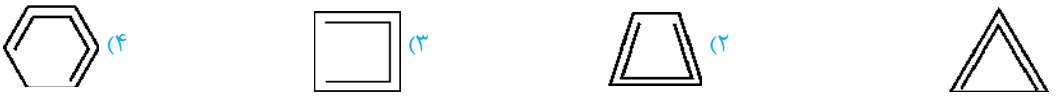

۳-

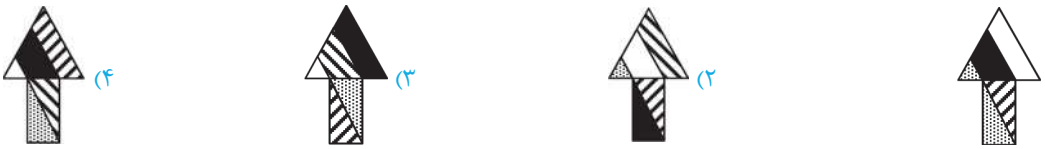

۴-

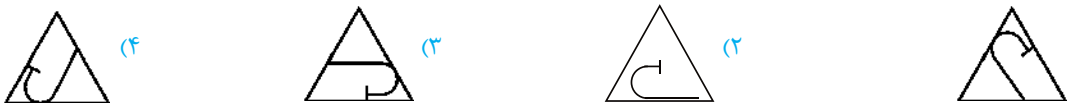

۵-

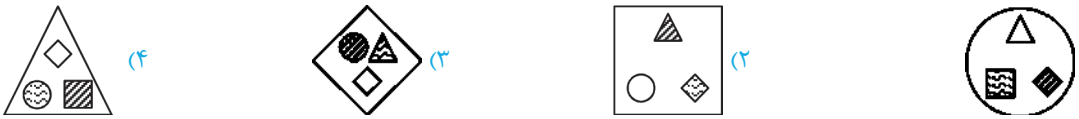

۶-

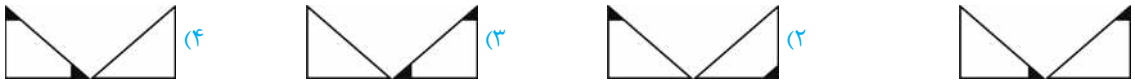

۷-

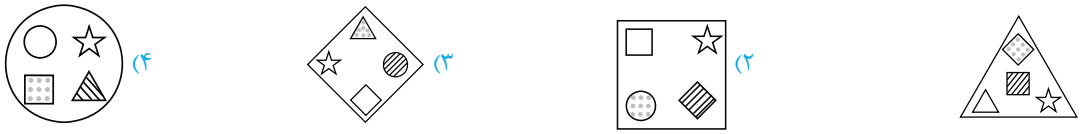

● در سؤال‌های «۸» تا «۱۲» با توجّه به تصاویر داده شده، گزینهٔ مناسب‌تر را برای پرکردن جای خالی انتخاب کنید. (دنبالهٔ تصاویر)

۸-

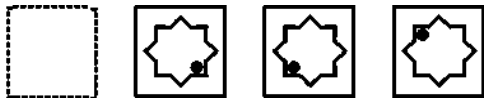

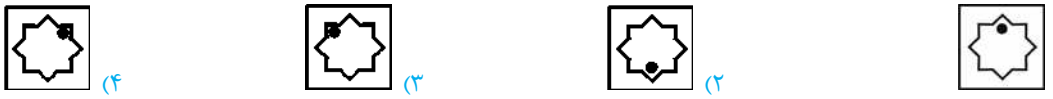

۹-

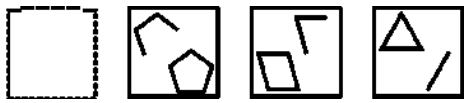

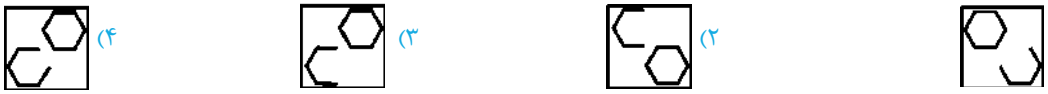

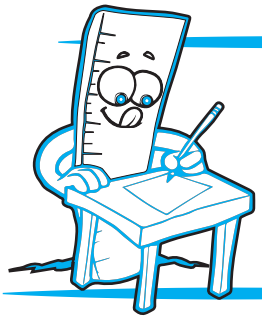

آزمون مدارس تیزهوشان (سمپاد) پایهٔ نهم
ورودی سال تحصیلی ۱۳۹۷-۱۳۹۶

استعداد تحلیلی ۱۳۹۷-۱۳۹۶

● در پرسش‌های «۱» تا «۱۱» با توجه به تصاویر داده‌شده، گزینهٔ مناسب‌تر را برای پرکردن جای خالی انتخاب کنید. (دنبالهٔ تصاویر)

۱-

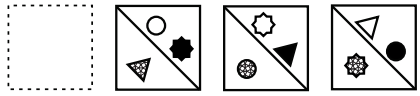

۱) 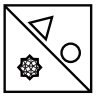
۲) 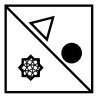
۳) 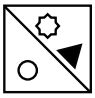
۴) 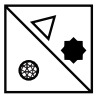

۲-

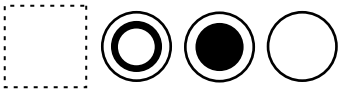

۱) 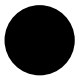
۲) 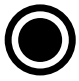
۳) 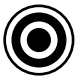
۴) 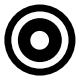

۳-

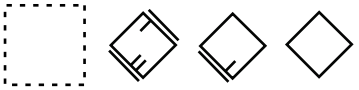

۱) 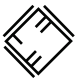
۲) 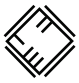
۳) 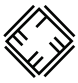
۴) 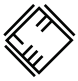

۴-

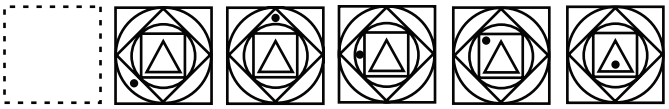

۱) 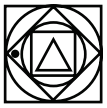
۲) 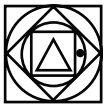
۳) 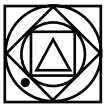
۴) 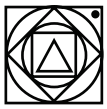

۵- (سؤالات ۵ تا ۱۱، تکمیل جدول‌ها و شکل‌ها)

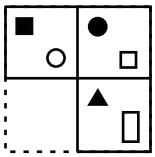

۱) 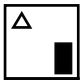
۲) 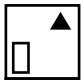
۳) 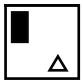
۴) 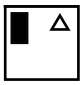

۶-

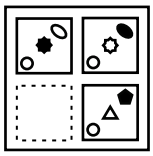

۱) 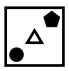
۲) 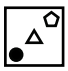
۳) 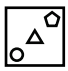
۴) 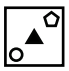

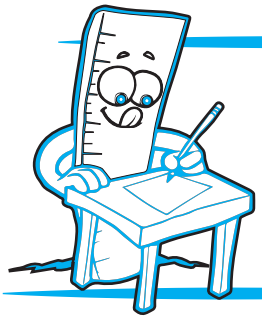

آزمون مدارس تیزهوشان (سمپاد) پایهٔ نهم
ورودی سال تحصیلی ۱۳۹۸-۱۳۹۷

استعداد تحلیلی | **۱۳۹۸-۱۳۹۷**

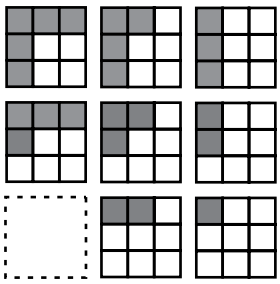

● در پرسش‌های «۱» تا «۱۰» با توجه به تصاویر داده شده، گزینهٔ مناسب‌تر را برای پرکردن جای خالی انتخاب کنید. (تکمیل جدول‌ها و شکل‌ها)

۱-

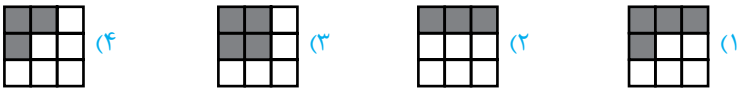

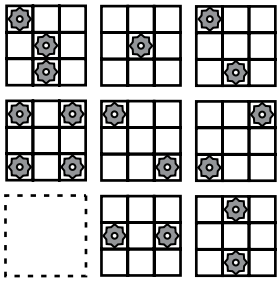

۲-

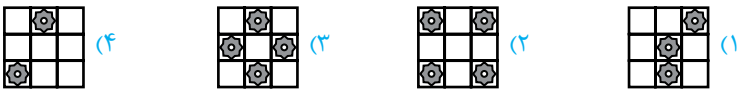

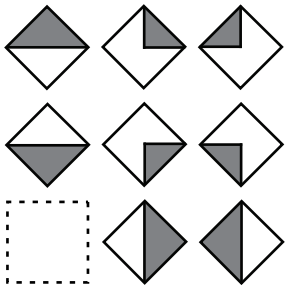

۳-

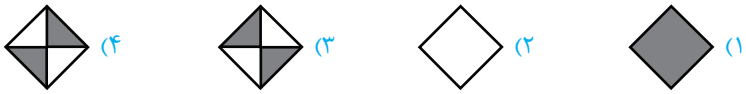

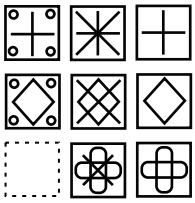

۴-

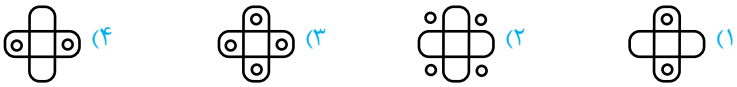

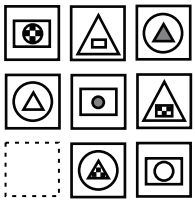

۵-

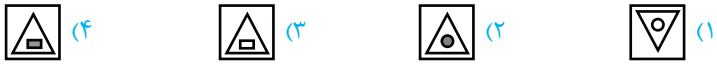

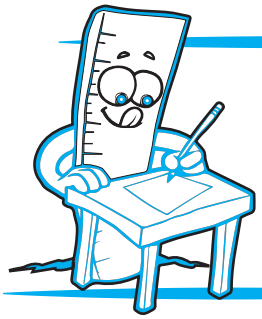

آزمون مدارس تیزهوشان (سمپاد) پایهٔ نهم
ورودی سال تحصیلی ۱۳۹۹-۱۳۹۸

استعداد تحلیلی ۱۳۹۹-۱۳۹۸

۱- رابطهٔ نانوا با خوردن، همانند رابطهٔ ..... (تناسب واژگان)

۱) جراح با بیهوشی ۲) نویسنده با خواندن ۳) باغبان با آبیاری ۴) پلیس با اجرای قانون

۲- عبارت «هرکه بامش بیش، برفش بیشتر» با کدام گزینه ارتباط معنایی بیشتری دارد؟ (تناسب واژگان)

۱) دردسر روزگار قسمت هرکس بود / هر که توانگر بود دردسرش بیشتر
۲) نگفتم روزه بسیاری نپاید؟ / ریاضت بگذرد، سختی سرآید
۳) گویند سنگ لعل شود در مقابل صبر / آری شود ولیک به خون جگر شود
۴) مخند ای نوجوان زنهار بر موی سفید ما / که این برف پریشان سیر بر هر بام می‌بارد

۳- عبارت زیر را به‌طور منطقی مرتب کنید. (تکمیل متن و جمله)

الف) امروزه ستاره‌شناسان ابزارآلات زیادی را مورد استفاده قرار می‌دهند تا سیارات و اجرام آسمانی را مطالعه کنند.

ب) اخیراً هم برای آموختن دربارهٔ اشیایی که دورتر هستند، از تلسکوپ‌های رادیویی و انرژی ساطع‌شده از اشیاء فضایی بهره می‌گیرند.

ج) برخی از این ابزارها، تلسکوپ‌های عظیمی هستند که تصاویری نزدیک، از اشیاء فضایی در اختیار فضانوردان قرار می‌دهند.

د) این تلسکوپ‌ها به ستاره‌شناسان کمک می‌کنند تا دربارهٔ اشیایی که نسبتاً به زمین نزدیک هستند مثل خورشید، سیاره و ستاره‌های دنباله‌دار مطالعه کنند.

۱) الف ـ ج ـ ب ـ د ۲) ج ـ د ـ ب ـ الف ۳) الف ـ ج ـ د ـ ب ۴) ب ـ د ـ الف ـ ج

۴- مورچه‌خوارها مورچه نیستند و از خانواده پستانداران‌اند. مورچه‌خوارها از مورچه‌ها بزرگترند و گوش‌های بلندتری دارند. نوزادان مورچه هنگام تولد برهنه و درمانده هستند؛ اما بچه‌های مورچه‌خوارها از یک لایهٔ خز پوشیده شده‌اند و از محیط اطراف خود آگاه هستند. مورچه‌خوارها و مورچه‌ها در همهٔ موارد زیر با هم در تضاد هستند، به‌جز: (درک و تحلیل متن)

۱) اندازه‌شان ۲) رنگ بدنشان ۳) نوزادان تازه متولدشده ۴) گونهٔ جانوری

● **متن زیر را بخوانید و براساس آن، سؤالات ۵ تا ۷ را پاسخ دهید.** (درک و تحلیل متن)

تاریخ نخستین لوحه‌ها به خط میخی که در ناحیهٔ بین‌النهرین کشف شده‌اند به سه تا پنج هزار سال پیش از میلاد می‌رسد. برای نوشتن مطلبی به خط میخی یا آن را با فشار نوک قلم فلزی بر روی گل رسی می‌نگاشتند و یا بر روی سنگ، برنز، مس، طلا یا نقره حک می‌کردند. صدها هزار لوحه به خط میخی از گِل رُس در دست است که اسنادی به زبان‌های گوناگون، از جمله سومری، آکدی، بابلی، هیتی و فارسی باستان، بر آن‌ها نقش بسته است. خط میخی تا حدود ۶۰۰ سال قبل از میلاد رواج داشت.

دومین خط دوران باستان خط مصری است که سه نوع از آن به نام‌های هیروگلیفی، کاهنی و همگانی شهرت دارد و تقریباً به قدمت خط ناحیه بین‌النهرین است. تاریخ قدیمی‌ترین آثار این خط به حدود ۳۰۰۰ سال قبل از میلاد می‌رسد. گرچه در آغاز هزاره سوم قبل از میلاد، خط هیروگلیفی نظام پیشرفته‌ای بود و احتمالاً قرن‌ها پیش از آن تاریخ، مورد استفاده بوده است. با این حال دانشمندان عقیده دارند که نظام خطی بین‌النهرین از قدمت بیشتری برخوردار است. خط اصیل هیروگلیفی نظام خطی نوشته‌های یادگاری بود، به این معنی که آن را برای نوشتن بر روی یادبودهای سنگی و گورها به کار می‌بردند، هرچند که گاهی هم از آن برای نوشتن بر روی پاپیروس و پارچه استفاده می‌شد. خط کاهنی برای مقاصد مذهبی به کار می‌رفت و خط همگانی، خط رایج روزمره بود.

۵- کدام‌یک از موارد زیر از کاربردهای خط هیروگلیفی است؟ (درک و تحلیل متن)

۱) تهیه لوحه‌هایی از گل رس ۲) تهیه لوحه‌های سنگ گور ۳) ثبت مطالب تاریخی ۴) حکاکی بر روی فلزات

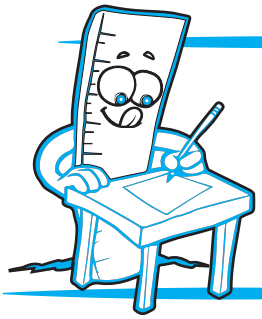

آزمون مدارس تیزهوشان (سمپاد) پایهٔ نهم
ورودی سال تحصیلی ۱۴۰۰-۱۳۹۹

دفترچهٔ شماره (۱): آزمون استعداد تحلیلی

تعداد سؤال: ۵۰ — زمان: ۵۰ دقیقه

استعداد تحلیلی — ۱۴۰۰-۱۳۹۹

تذکر مهم: در آزمون اصلی تعدادی از سوالات دارای اشکال بودند که توسط مؤلفین لوح برتر اصلاح شده است.

بخش اول

به‌جای علامت سؤال کدام گزینه قرار می‌گیرد؟ (سؤالات ۱ تا ۷)

۱- (دنبالهٔ تصاویر)

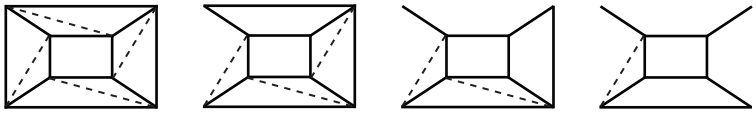

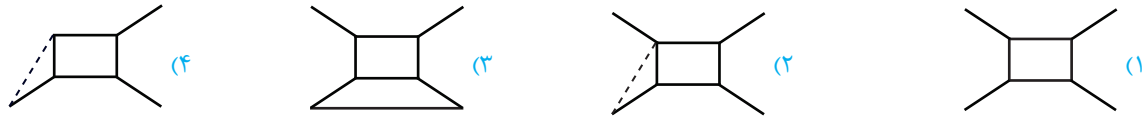

۲- (دنبالهٔ تصاویر)

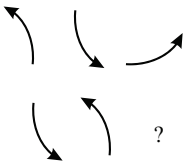

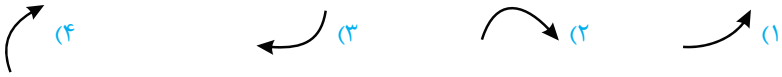

۳- (تکمیل جدول‌ها و شکل‌ها)

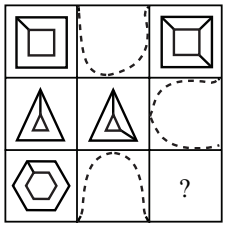

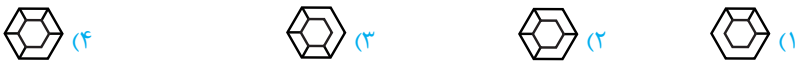

۴- (دنبالهٔ تصاویر)

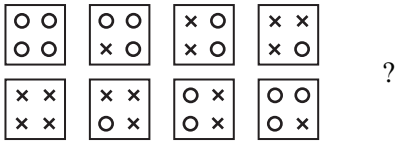

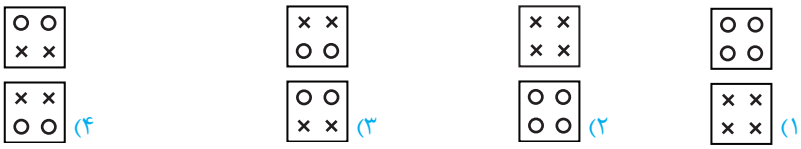

۵- (تکمیل جدول‌ها و شکل‌ها)

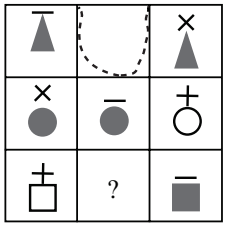

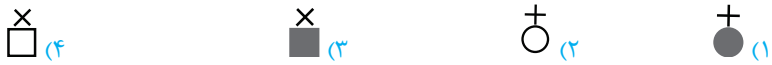

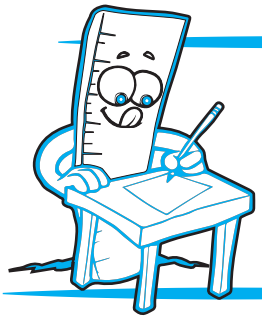

آزمون مدارس تیزهوشان (سمپاد) پایهٔ نهم
ورودی سال تحصیلی ۱۴۰۱-۱۴۰۰

دفترچهٔ اول : استعداد تحلیلی (هوش، خلاقیت و تحلیل مطالب)

تاریخ آزمون: جمعه ۲۱ خرداد ۱۴۰۰ — ساعت برگزاری : ۹ صبح

تعداد پرسش‌ها: ۵۰ سؤال (ردیف ۱ تا ۵۰) — مدت پاسخگویی: ۵۰ دقیقه

استعداد تحلیلی ۱۴۰۱-۱۴۰۰

در پرسش‌های ۱ و ۲، نزدیک‌ترین معنی را برای هر کلمه انتخاب کنید. (تناسب واژگان)

۱- فرزانه

۱) آزاده ۲) شادمان ۳) خوشبخت ۴) دانا

۲- دهشت

۱) آشوب ۲) سخت ۳) خطر ۴) ترس

۳- در متن زیر، کدام گزینه به مفهومی که زیر آن خط کشیده شده است نزدیک‌تر است؟ (درک و تحلیل متن)

کسی مژده پیش انوشیروان برد و گفت: شنیدم که فلان دشمن تو را خدای عزّوجلّ برداشت. انوشیروان گفت: «هیچ شنیده‌ای که مرا بگذاشت؟»

۱) فناپذیری بندگان ۲) بخشیدن بندگان ۳) بزرگ‌داشتن بندگان ۴) پشتیبانی بندگان

۴- برای تکمیل جمله، کدام گزینه مناسب است؟ (درک و تحلیل متن)

اگرچه اجسام کیهانی از زمان شکل‌گیری کرهٔ زمین، به زمین برخورد کرده‌اند، اما انسان‌های امروز، اخیراً از آن‌ها آگاه شده‌اند. دو قرن پیش این ایده که اشیای پیرامون خورشید می‌توانند با زمین برخورد کنند ..... بود.

۱) محتمل و غیرقابل‌باور ۲) مشکوک و متقن ۳) مشکوک و غیرقابل‌باور ۴) محتمل و مردود

۵- با کدام گزینه می‌توان دو کلمهٔ چهارحرفی ساخت که هر دو به معنای «غالب» باشند؟ (روابط حروف)

۱) پ ر ن ب و ر ت م ۲) ب پ ر ق ی چ ر م ۳) ت ش ی و ر ه ب ک ۴) س چ ه م ر ل ی ط

۶- با کدام گزینه می‌توان دو کلمهٔ پنج حرفی ساخت که هر دو به معنای «پیشامد» باشند؟ (روابط حروف)

۱) ث ر ج ا ح د ا م ا ه ۲) م ن آ ز ر ا و ا ل ف ۳) س ا ر ب ی ن ا ی د س ۴) ی ق م ش و ی ت ا د ل

در پرسش‌های ۷ تا ۹، مناسب‌ترین گزینه را برای پرکردن جای خالی انتخاب کنید. (تکمیل متن و جمله)

۷- نابینایی در شب، چراغ به دست و سبو ..... دوش، ..... راهی می‌رفت. یکی او را گفت: تو که چیزی نمی‌بینی، چراغ به چه کارت می‌آید؟ گفت: چراغ از ..... کوردلان تاریک‌اندیش است ..... به من تنه نزنند و سبوی مرا نشکنند.

۱) به ـ بر ـ برای ـ باری ۲) بر ـ در ـ بهر ـ تا ۳) به ـ تا ـ بهر ـ تا ۴) بر ـ به ـ برای ـ باری

۸- او پیش پدربزرگش رفت و گفت: «من همه جای دنیا را جست‌وجو کردم. من همهٔ قاره‌های دنیا را زیر پا گذاشتم. با افراد بسیاری آشنا شدم. خیلی چیزها یاد گرفتم؛ ..... راز زندگی را پیدا نکردم». پدربزرگ جواب داد: «اما تو راز زندگی را پیدا کرده‌ای، ..... سفرت، خودش راز زندگی بود. ..... این سفر، تو تمام چیزهایی را که ..... لذّت‌بردن از یک زندگی ارزشمند و پربار لازم است، به‌دست آورده‌ای».

۱) اما ـ باری ـ با ـ در ۲) اما ـ زیرا ـ در ـ برای ۳) لیکن ـ چون ـ با ـ باری ۴) لیکن ـ اما ـ از ـ برای

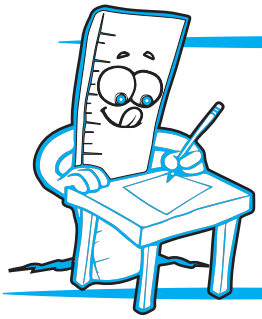

آزمون مدارس تیزهوشان (سمپاد) پایهٔ نهم
ورودی سال تحصیلی ۱۴۰۲-۱۴۰۱

دفترچهٔ اول : استعداد تحلیلی (هوش، خلاقیت و تحلیل مطالب)

تعداد پرسش‌ها: ۵۰ سؤال (ردیف ۱ تا ۵۰) — مدت پاسخگویی: ۵۰ دقیقه

استعداد تحلیلی — ۱۴۰۲-۱۴۰۱

* در پرسش‌های «۱» و «۲» از ترکیب حروف کدام گزینه، می‌توان کلمه‌ای ساخت که به مفهوم عبارت ابتدایی آن نزدیک‌تر باشد؟ (روابط حروف)

۱- یک دسته گل دِماغ‌پرور / از خرمن صد گیاه بهتر

۱) ب ی ا ی ز ی ۲) و ل ح پ ص م ر ۳) و ب ش ی و ی خ ۴) ی گ گ د ز و ه ی

۲- در پوستین خلق افتادن

۱) ا م ف خ ل ت ۲) ی گ ب و د ی ۳) ی ی ی گ ر پ ۴) م ا ح ص ت ب

* در پرسش‌های «۳» و «۴» با استفاده از همهٔ حروف کدام دو دستهٔ زیر می‌توان کلمه‌ای مترادف با کلمهٔ متن پرسش ساخت؟ (روابط حروف)

۳- مدهوش

(۱) ر ت م (۲) خ ب ی (۳) گ ه ت (۴) ح ا ا

(۵) ت و ق (۶) س ش ر (۷) ا ن ا (۸) پ ر ع

۱) ۱ و ۴ ۲) ۳ و ۶ ۳) ۲ و ۷ ۴) ۵ و ۸

۴- تابان

(۱) ه د ر (۲) ه د ن (۳) ف ر غ (۴) ی ب ن

(۵) و ش ی (۶) ا ن ز (۷) ب و ی (۸) ر و ف

۱) ۱ و ۵ ۲) ۲ و ۴ ۳) ۳ و ۷ ۴) ۶ و ۸

* در پرسش‌های «۵» و «۶» با استفاده از همهٔ حروف کدام دو دستهٔ زیر می‌توان کلمه‌ای متضاد با کلمهٔ متن پرسش ساخت؟ (روابط حروف)

۵- تن‌آسا

(۱) ن ر پ (۲) ذ خ ر (۳) ت و ر (۴) و ش گ

(۵) ش خ ک (۶) ی ا ر (۷) ه ک م (۸) س ت و

۱) ۱ و ۳ ۲) ۵ و ۸ ۳) ۲ و ۴ ۴) ۶ و ۷

۶- راغب

(۱) و ن ا (۲) ن ز ر (۳) خ ه ا (۴) خ د ل

(۵) ه و ا (۶) ت ق م (۷) گ ا ی (۸) ش ا ی

۱) ۱ و ۳ ۲) ۴ و ۵ ۳) ۲ و ۷ ۴) ۶ و ۸

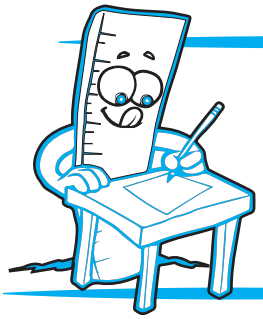

آزمون مدارس تیزهوشان (سمپاد) پایهٔ نهم
ورودی سال تحصیلی ۱۴۰۳-۱۴۰۲

دفترچهٔ اول : استعداد تحلیلی (هوش، خلاقیت و تحلیل مطالب)

تعداد پرسش‌ها: ۵۰ سؤال (ردیف ۱ تا ۵۰) **مدت پاسخگویی: ۵۰ دقیقه**

با توجه به متن زیر، شرح وظایف سمپاد در اساس‌نامهٔ مصوب شورای عالی انقلاب فرهنگی، به سؤالات ۱ و ۲ پاسخ دهید.

*** شناسایی و فراهم آوردن زمینه‌های رشد و ارتقای فرهنگی، پژوهشی و علمی استعدادهای برتر دانش‌آموزان در سراسر کشور؛**
*** برنامه‌ریزی مناسب برای حضور دانش‌پژوهان کشور در عرصه‌های علمی پژوهشی جهانی؛**
*** تقویت معرفت و تربیت دینی، اعتلای هویت اسلامی ـ ایرانی و ارتقای دلبستگی ملی دانش‌آموزان صاحب استعدادهای برتر؛**
*** هدایت تحصیلی و شغلی دانش‌آموزان صاحب استعدادهای برتر برای رفع نیازها و اولویت‌های علمی، فناوری، فرهنگی، ادبی، هنری و مدیریتی کشور؛**
*** شناسایی، حمایت و استفاده از روش‌های بهره‌مندی از ظرفیت نهادهای مردمی و غیردولتی واجد شرایط به‌ویژه فارغ‌التحصیلان سمپاد؛**
*** حمایت از پژوهش‌های علمی در زمینه‌های مربوط به شناسایی و پرورش دانش‌آموزان صاحب استعدادهای برتر؛**
*** آموزش و ارتقای توانمندی کارشناسان و معلمان در راستای شناسایی و پرورش دانش‌آموزان صاحب استعدادهای برتر؛**
*** تألیف، تدوین و انتشار آثار مکتوب و محصولات چندرسانه‌ای آموزشی برای ارتقای سطح علمی معلمان و دانش‌آموزان صاحب استعدادهای برتر؛**
*** کمک به تأمین امکانات مادی و کمک‌آموزشی برای دانش‌آموزان مستعد محروم و وابسته به خانواده‌های کم‌بضاعت و مستضعف.**

۱. کدام گزینه از مسئولیت‌های اساسی سمپاد در قبال صاحبان استعدادهای برتر است؟ (درک و تحلیل متن)

۱) شناسایی ۲) هدایت و شکوفایی ۳) تقویت هویت دینی و ملی ۴) هر سه مورد

۲. کدام گزینه خارج از وظایف سمپاد است؟ (درک و تحلیل متن)

۱) ارائهٔ آموزش‌های علمی و فرهنگی به صاحبان استعدادهای برتر در خارج از مدارس سمپاد
۲) همکاری با دانشگاه‌ها در انجام پایان‌نامه‌هایی در زمینهٔ طراحی آزمون‌های استعدادسنجی
۳) همکاری با دانشگاه فرهنگیان برای برگزاری دوره‌های آموزش ضمن خدمت معلمان در زمینهٔ کشف و هدایت بهینهٔ دانش‌آموزان با استعدادهای برتر
۴) پذیرش تعدادی از دانش‌آموزان محروم در مدارس سمپاد بدون لزوم شرکت در آزمون ورودی

۳. ترتیب حروف الفبای فارسی را به‌صورت معکوس در نظر بگیرید (ی اول و الف آخر). حروفی را که در موقعیت فرد کلمهٔ «بهجت تبریزی» قرار دارند، با حرف بعد از خود (در ترتیب معکوس الفبایی) و حروفی را که در موقعیت زوج این کلمه قرار دارند با حروف قبل از خود (در ترتیب معکوس الفبایی) جایگزین می‌کنیم (سی و دومین حرف، حرف قبلی اولین حرف فرض می‌شود). سپس حروف جایگزین شده را به‌ترتیب معکوس الفبایی منظم می‌کنیم. حروف تکراری فقط یک بار خواهند آمد. کدام‌یک از گزینه‌های زیر سومین حرف از سمت راست خواهد بود؟ (روابط حروف)

۱) ذ ۲) ث ۳) ژ ۴) ر

۴. چنانچه حروف تشکیل‌دهندهٔ «محمدنقی براهنی» را به‌ترتیب الفبا مرتب کنیم، چند حرف در همان موقعیت قبلی قرار خواهند گرفت؟

(روابط حروف)

۱) یک ۲) سه ۳) چهار ۴) پنج

۵. محمود از نقطهٔ «الف» ۱۲ کیلومتر به‌سمت غرب حرکت کرد تا به نقطهٔ «ب» رسید. او در نقطهٔ «ب» به‌سمت چپ پیچید و پس از طی ۱۵ کیلومتر دوباره به چپ پیچید و ۵ کیلومتر ادامه داد. او دوباره به چپ پیچید و پس از ۱۰ کیلومتر به راست پیچید تا به نقطهٔ «م» برسد. چنانچه نقطهٔ شروع دقیقاً در شمال نقطهٔ پایانی باشد، فاصلهٔ بین نقاط «ب» و «م» چند کیلومتر است؟

(جهت‌یابی و آرایش قرارگرفتن)

۱) ۱۰ ۲) ۱۱ ۳) ۱۲ ۴) ۱۳

منزل دارا در ۲۵کیلومتری جنوب منزل ابوذر، منزل ستار در ۱۰کیلومتری شرق منزل دارا، منزل ابراهیم در ۱۵کیلومتری شمال منزل ستار، منزل بهروز در ۱۵کیلومتری شرق منزل ابراهیم، منزل غلام‌حسن در ۲۰کیلومتری جنوب منزل بهروز، منزل نصرت در ۲۰کیلومتری غرب منزل غلام‌حسن، منزل حافظ در ۱۵کیلومتری شرق منزل ابوذر، منزل راستین در ۱۵کیلومتری جنوب منزل حافظ و منزل منصور در ۱۵کیلومتری شرق منزل ستار قرار دارد. با توجه به این توضیحات به سؤالات ۶ و ۷ پاسخ دهید.

۶. با توجه به موقعیت منازل افراد نسبت به هم، کدام گزینه با بقیه متفاوت است؟ (جهت‌یابی و آرایش قرارگرفتن)

۱) منصور و بهروز ۲) ستار و ابراهیم ۳) منصور و غلام‌حسن ۴) حافظ و راستین

۷. با توجه به موقعیت منازل افراد نسبت به هم، کدام گزینه با بقیه متفاوت است؟ (جهت‌یابی و آرایش قرارگرفتن)

۱) ابوذر و دارا ۲) حافظ و ابوذر ۳) حافظ و راستین ۴) ستار و ابراهیم

۹ دستگاه خودرو در طبقات جداگانهٔ یک پارکینگ طبقاتی پارک شده‌اند. طبقهٔ همکف ۱، طبقهٔ اول ۲ و به همین ترتیب تا طبقهٔ ۹ نام‌گذاری شده‌اند. تعداد طبقات بالاتر از پراید کمتر از ۴ است. بین پراید و سمند دقیقاً ۴ خودرو پارک شده است. پژو بلافاصله در طبقهٔ بالایی سمند قرار گرفته است. دقیقاً ۲ خودرو بین پژو و شاهین قرار دارد. شاهین در یکی از طبقات زیر پژو است. تعداد خودروهایی که زیر شاهین هستند برابر تعداد خودروهایی است که بالای پیکان قرار دارند. ساینا در یکی از طبقات فرد درست بالای دنا پارک شده است. دقیقاً ۱ خودرو بین ساینا و رانا قرار دارد. تیبا نیز در یکی از طبقات زیر رانا پارک شده است. با توجه به این اطلاعات به سؤال‌های ۸ و ۹ پاسخ دهید.

۸. در طبقهٔ بالا و پایین رانا چه خودروهایی پارک شده است؟ (جهت‌یابی و آرایش قرارگرفتن)

۱) سمند و ساینا ۲) ساینا و پژو ۳) دنا و پژو ۴) سمند و دنا

۹. کدام‌یک از خودروهای زیر به‌ترتیب (از راست به چپ) در طبقات زوج و فرد پارک شده‌اند؟ (جهت‌یابی و آرایش قرارگرفتن)

۱) پراید ـ سمند ۲) دنا ـ تیبا ۳) شاهین ـ پیکان ۴) پژو ـ دنا

هنگامی که به یک رایانه فهرستی از کلمات و اعداد داده می‌شود، رایانه طی گام‌هایی آن‌ها را براساس قواعدی خاص، جابه‌جا می‌کند. در زیر نمونه‌ای از ورودی و خروجی گام‌ها آمده است.

ورودی	خاک، وطن، جان، دشمن، پاک، مادر، دوست، دل، نگهبان، یادگار، قدیم، جسم
گام اول	وطن، پاک، نگهبان، خاک، دشمن، یادگار، قدیم، دل، جسم، مادر، جان، دوست
گام دوم	دشمن، دوست، جسم، جان، دل، نگهبان، قدیم، خاک، وطن، پاک، مادر، یادگار
گام سوم	جسم، قدیم، یادگار، دل، مادر، پاک، وطن، خاک، دشمن، جان، نگهبان، دوست
گام چهارم	یادگار، دوست، جان، خاک، دشمن، نگهبان، وطن، دل، جسم، قدیم، مادر، پاک
گام پنجم	وطن، دشمن، مادر، دوست، خاک، جان، جسم، یادگار، دل، نگهبان، پاک، قدیم

ورودی زیر را در نظر بگیرید:
دریا، جان، آرش، پرستار، رها، دلاور، شهید، فداکار، جنگ، آبادان، تاریک، قدرت

۱۰. در گام چهارم بین «شهید» و «جان»، چند کلمه وجود دارد؟ (روابط حروف)

۱) ۳ ۲) ۵ ۳) ۴ ۴) ۲

۱۱. در گام پنجم اگر جای «دلاور» با «دریا» و «آبادان» با «جنگ» عوض شود، چند کلمه بین «آبادان» و «دریا» وجود خواهد داشت؟ (روابط حروف)

۱) ۷ ۲) ۶ ۳) ۵ ۴) ۴

(۱) هفت دانش‌آموز به نام‌های پرویز، کامران، رهام، سیروس، طهماسب، یاور و وحید در تعدادی آزمون شرکت کرده‌اند.
(۲) در این آزمون‌ها، هیچ دو دانش‌آموزی نمرهٔ برابر دریافت نکرده‌اند.
(۳) در برخی آزمون‌ها رهام بیشترین نمره و طهماسب کمترین نمره را گرفته‌اند.
(۴) در باقی‌ماندهٔ آزمون‌ها، نمرهٔ سیروس بیشترین و نمرهٔ یاور کمترین بوده است.
(۵) رتبهٔ پرویز همیشه بلافاصله پس از رتبهٔ وحید بوده است.
(۶) کامران همیشه رتبهٔ پنجم را داشته است.
(۷) نمرهٔ طهماسب همیشه کمتر از رهام بوده است.
اگر رتبهٔ یک را به بهترین فرد بدهیم، با توجه به اطلاعات ارائه‌شده به سؤالات ۱۲ و ۱۳ پاسخ دهید.

۱۲. چنانچه در آزمونی رهام بالاترین نمره را به‌دست آورده باشد، کدام گزینه می‌تواند رتبهٔ یاور و سیروس باشد؟ (جهت‌یابی و آرایش قرارگرفتن)

۱) دوم و چهارم ۲) چهارم و ششم ۳) سوم و ششم ۴) سوم و چهارم

۱۳. اگر در آزمونی یاور در رتبهٔ آخر باشد، بهترین رتبه برای طهماسب کدام می‌تواند باشد؟ (جهت‌یابی و آرایش قرارگرفتن)

۱) دوم ۲) سوم ۳) چهارم ۴) ششم

در جداول زیر، هر حرف با حاصل‌ضرب اعداد مربوط به ستون و سطر، با دو رقم، رمزگذاری می‌شود. برای مثال حرف «م» با کدهای ۳۰، ۶۴ و ۰۰ رمزگذاری می‌شود.

	۵	۶	۷	۸	۹
۵	ع	ل	ه	ظ	ح
۶	م	ا	ی	ت	ث
۷	چ	ق	ب	ی	س
۸	ی	و	ن	م	د
۹	گ	خ	ی	و	ن

	۰	۱	۲	۳	۴
۰	ب	ح	ق	م	د
۱	م	ه	ج	ا	ط
۲	ف	ش	ع	د	ع
۳	ت	ذ	ر	ه	س
۴	ی	د	ط	ی	ث

۱۴. کدام گزینه رمز معادل «هدایت طیب» است؟ (کدگذاری)

۱) ۰۱، ۰۶، ۳۶، ۶۳، ۰۰، ۰۸، ۰۰، ۴۹
۲) ۳۵، ۰۶، ۳۰، ۶۳، ۰۰، ۰۸، ۰۰، ۴۹
۳) ۳۵، ۷۲، ۰۳، ۴۲، ۴۸، ۰۸، ۳۵، ۴۲
۴) ۰۱، ۰۶، ۳۶، ۶۳، ۵۴، ۰۸، ۱۲، ۱۶

۱۵. کدام گزینه رمز معادل «مسوولیت اثرگذاری» است؟ (کدگذاری)

۱) ۳۰، ۱۲، ۷۲، ۷۲، ۳۰، ۴۰، ۴۸، ۰۳، ۴۵، ۰۶، ۴۵، ۰۳، ۳۶، ۰۶، ۴۰
۲) ۶۴، ۶۳، ۴۸، ۷۲، ۳۰، ۶۳، ۰۰، ۳۶، ۱۶، ۰۶، ۴۵، ۰۳، ۰۳، ۰۶، ۰۰
۳) ۶۴، ۱۲، ۴۸، ۴۸، ۵۶، ۱۲، ۴۸، ۳۶، ۱۶، ۰۶، ۴۵، ۰۳، ۰۳، ۰۶، ۶۳
۴) ۳۰، ۷۹، ۴۸، ۷۲، ۳۰، ۰۰، ۰۰، ۰۳، ۴۵، ۰۶، ۴۵، ۰۳، ۰۳، ۰۶، ۱۲

*** در سؤال‌های ۱۶ تا ۲۰ به‌جای علامت سؤال کدام گزینه قرار می‌گیرد؟**

۱۶. (تکمیل جدول‌ها و شکل‌ها)

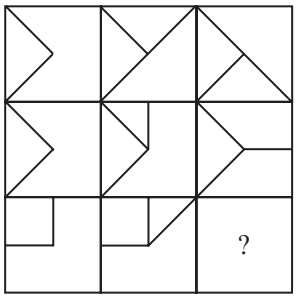

۱) 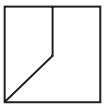
۲) 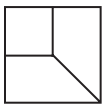
۳) 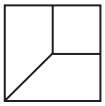
۴) 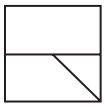

۱۷. (تکمیل جدول‌ها و شکل‌ها)

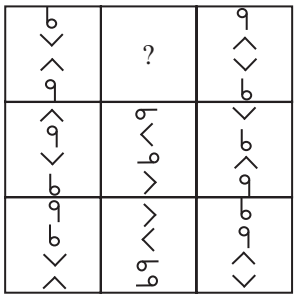

۱) 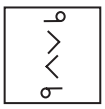
۲) 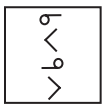
۳) 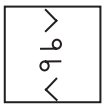
۴) 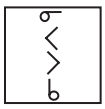

۱۸. (دنبالهٔ تصاویر)

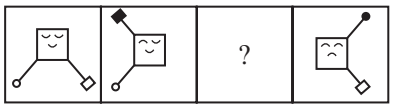

۱) 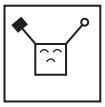
۲) 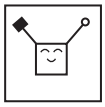
۳) 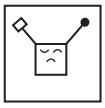
۴) 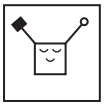

۱۹. (دنبالهٔ تصاویر)

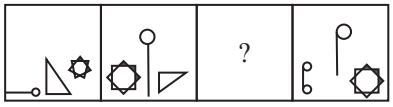

۱) 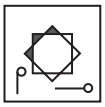
۲) 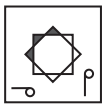
۳) 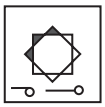
۴) 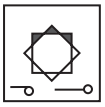

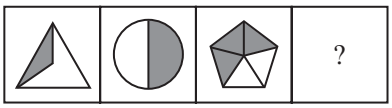

.۲۰ (دنبالهٔ تصاویر)

۱) 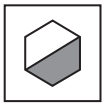
۲) 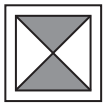
۳) 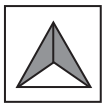
۴) 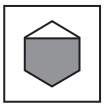

*** در سؤال‌های ۲۱ و ۲۲ کدام گزینه مشابهت بیشتری با شکل سمت چپ دارد؟**

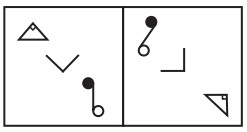

.۲۱ (اجزا و روابط تصاویر)

۱) 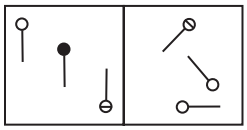
۲) 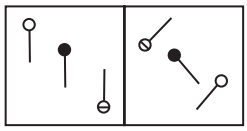
۳) 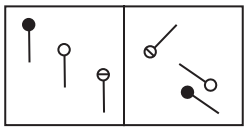
۴) 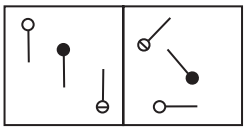

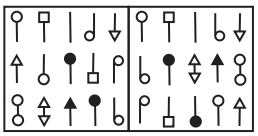

.۲۲ (اجزا و روابط تصاویر)

۱) 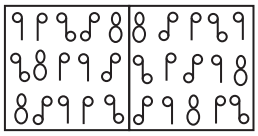
۲) 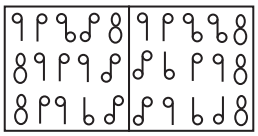
۳) 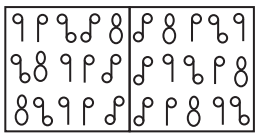
۴) 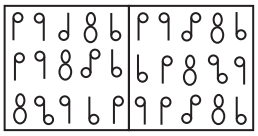

.۲۳ سن ۵ نفر از اعضای خانواده در مجموع ۱۶۹ سال است. مریم و اسماعیل در مجموع ۹۸، اسماعیل و ماهان در مجموع ۹۰، ماهان و جواد در مجموع ۵۰، جواد و جاوید در مجموع ۳۵ سال دارند. مریم، ماهان و جاوید، به‌ترتیب چند سال دارند؟ (معما و استدلال منطقی)

۱) ۳۶، ۲۱، ۱۴
۲) ۳۶، ۱۴، ۲۱
۳) ۴۴، ۳۶، ۲۱
۴) ۴۴، ۳۶، ۵۲

*** در سؤال‌های ۲۴ و ۲۵، چهار شکل آمده است که هریک با یک کد مشخص شده‌اند. با توجه به کدهای ارائه شده، کد شکل سمت راست را شناسایی کنید.**

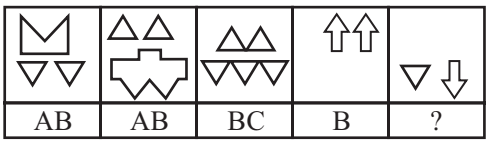

.۲۴ (اجزا و روابط تصاویر)

۱) AD
۲) B
۳) C
۴) A

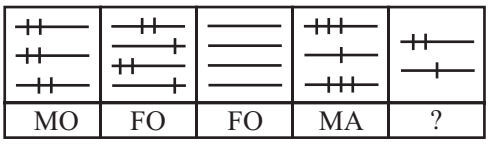

.۲۵ (اجزا و روابط تصاویر)

۱) MA
۲) FM
۳) MO
۴) FA

* در سؤال‌های ۲۶ و ۲۷ کدام گزینه می‌تواند گروه‌بندی مناسب‌تری برای شکل‌ها باشد؟

۲۶.

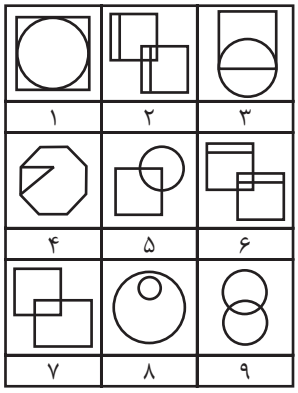

(اجزا و روابط تصاویر)

۱) {۴,۵,۲} {۶,۹,۸} {۳,۱,۷}
۲) {۷,۵,۳} {۹,۶,۲} {۱,۴,۸}
۳) {۹,۸,۴} {۷,۶,۲} {۵,۳,۱}
۴) {۲,۵,۴} {۲,۱,۸} {۶,۷,۳}

۲۷. (اجزا و روابط تصاویر)

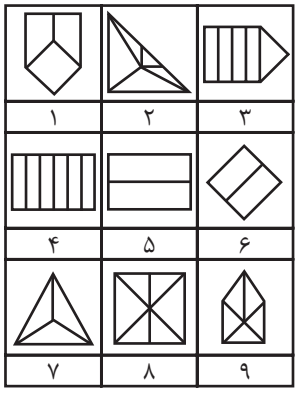

۱) {۹,۷,۳} {۸,۴,۲} {۵,۶,۱}
۲) {۸,۴,۳} {۹,۷,۵} {۶,۲,۱}
۳) {۹,۴,۳} {۸,۷,۲} {۶,۵,۱}
۴) {۹,۸,۲} {۷,۴,۳} {۶,۵,۱}

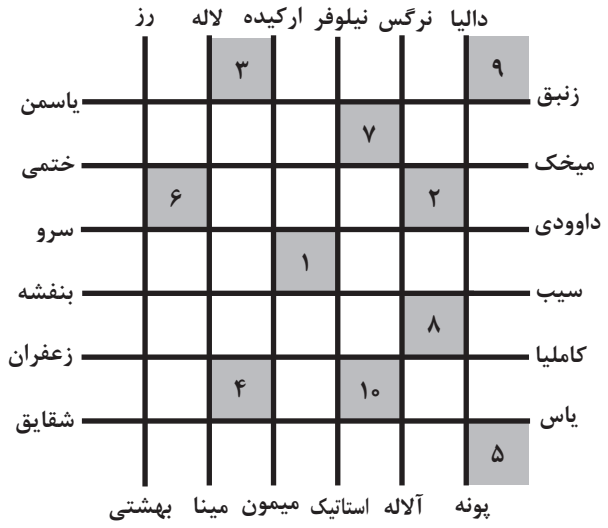

شکل روبه‌رو نقشهٔ شهری تاریخی است. خطوط افقی و عمودی نشان‌دهندهٔ خیابان‌ها، اسامی گل‌ها نشان‌دهندهٔ دروازه‌های شهر و اعداد داخل مربع‌های خاکستری، نشان‌دهندهٔ مکان‌های تاریخی هستند. برای بازدید از یک مکان تاریخی باید از دو ضلع آن عبور کرد. هر مسافر قرار است از یک دروازه وارد، دقیقاً از یک مکان تاریخی بازدید کند و از دروازهٔ دیگری خارج شود. فاصلهٔ هر دو چهارراه مجاور یک کیلومتر است.

* از بین دو مسیر، مسیر کوتاه‌تر مسیر بهتر محسوب می‌شود.

* در صورت برابر بودن مسافت‌ها، مسیری بهتر است که چرخش کمتری داشته باشد.

* در این شهر گردش‌به‌چپ ممنوع است!

۲۸. طول بهترین مسیر از استاتیک به شقایق چند کیلومتر است؟ (معما و استدلال منطقی)

۱) ۵ ۲) ۷ ۳) ۹ ۴) ۱۵

۲۹. تردد بین کدام دو دروازه غیرممکن است؟ (معما و استدلال منطقی)

۱) پونه به یاس ۲) داوودی به رز ۳) استاتیک به آلاله ۴) رز به مینا

۳۰. برای رسیدن از ختمی به میخک بهترین مسیر یکتا نیست. این مسیرها از کدام مکان‌های تاریخی می‌گذرند؟ (معما و استدلال منطقی)

۱) ۲ و ۶ ۲) ۶ و ۷ ۳) ۲ و ۷ ۴) ۲، ۶ و ۷

* در سؤال‌های ۳۱ و ۳۲ چهار جمله آمده است که از لحاظ ترتیب منطقی، منظم نیستند. وقتی گزینه‌ها را براساس یک نظم منطقی تنظیم کنیم، ترتیب گزینه‌ها از راست به چپ چگونه خواهد بود؟

۳۱. (تکمیل متن و جمله)

۱. ویژگی‌های شخصیتی مانند پایداری هیجانی نیز نقش مهمی در روان‌آشفتگی دارند.
۲. عامل اصلی روان‌آشفتگی هنگام بحران، واکنش نظام‌مندی است که در اثر استرس ایجاد می‌شود.
۳. مسیرهای مختلفی می‌توانند در نهایت منجر به روان‌آشفتگی شوند.
۴. مستندات علمی به‌خوبی نقش واکنش به استرس را در ایجاد روان‌آشفتگی نشان داده‌اند.

۱) ۳، ۲، ۴، ۱ ۲) ۲، ۳، ۱، ۴ ۳) ۴، ۱، ۲، ۳ ۴) ۲، ۳، ۴، ۱

۳۲. (تکمیل متن و جمله)

۱. هریک برای هدفی و حاجتی ساخته شده‌اند.
۲. دست‌ها برای کارکردن، پاها برای راه‌رفتن و چشم‌ها برای دیدن.
۳. ای مفضل در همه اعضای بدن و تدبیر آن‌ها تفکر کن.
۴. همچنین اگر در جمیع اعضا تأمل کنی، می‌بینی هریک برای کاری خلق شده‌اند.

۱) ۴، ۲، ۱، ۳ ۲) ۳، ۲، ۱، ۴ ۳) ۳، ۴، ۱، ۲ ۴) ۳، ۱، ۲، ۴

۳۳. صرف‌نظر از درستی پاسخ‌ها، برای پاسخ به سؤال «آیا پذیرش دانش‌آموز در مدارس سمپاد باید فقط براساس آزمون‌های ورودی انجام شود؟» کدام گزینه ارتباط مستقیم‌تری دارد؟ (درک و تحلیل متن)

الف) بله، آزمون ورودی سمپاد معمولاً یک آزمون معتبر است.
ب) خیر، تعداد سؤال‌هایی که در این آزمون پرسیده می‌شود خیلی زیاد است.
ج) خیر، می‌توان از روش‌های جایگزین هم استفاده کرد.
د) بله، هیچ روشی غیر از آزمون برای ورود به مدارس سمپاد مناسب نیست.

۱) فقط ج ۲) ب و ج ۳) فقط ب ۴) ج و د

* در سؤال‌های ۳۴ و ۳۵ الگوی اشتراک شکل‌های هندسی در سمت چپ در کدام‌یک از گزینه‌ها مشاهده می‌شود؟

۳۴. (موقعیت نقاط)

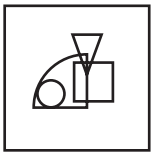

۱) 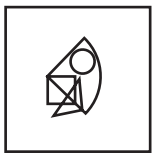
۲) 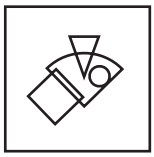
۳) 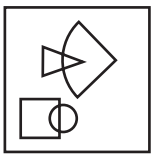
۴) 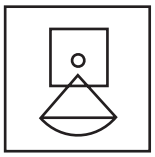

۳۵. (موقعیت نقاط)

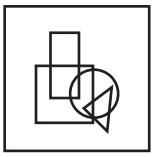

۱) 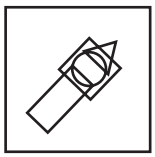
۲) 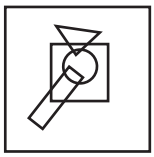
۳) 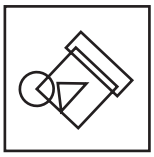
۴) 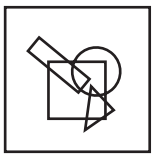

۳۶.

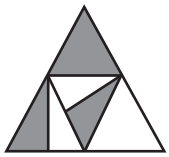

اگر با شکل روبه‌رو یک هرم بسازیم کدام شکل قابل مشاهده نیست؟ (تجسم سه‌بعدی)

۱) 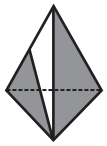

۲) 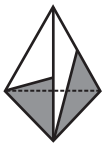

۳) 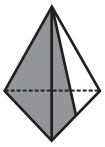

۴) 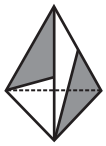

۳۷.

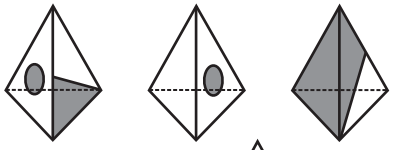

سه شکل زیر سه منظر از یک هرم است. گستردهٔ هرم کدام گزینه است؟ (تجسم سه‌بعدی)

۱) 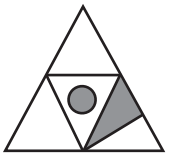

۲) 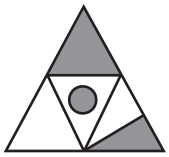

۳) 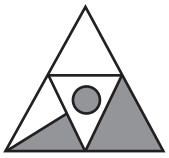

۴) 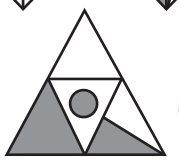

۳۸. «پیش‌فرض» عبارتی است که متن براساس آن بنا شده است. هر استدلالی بدون قبول درستی پیش‌فرض‌هایش ناقص است. مشخص کنید استدلال «در سال گذشته قیمت بلیط‌های هواپیما، برخلاف قیمت بلیط قطار، افزایش قابل توجهی داشته است. بنابراین پیش‌بینی می‌شود که تعداد مسافرت‌های داخلی با هواپیما به میزان قابل توجهی کمتر شده باشد.»، براساس کدام پیش‌فرض الف، ب یا ج بنا شده است؟ (درک و تحلیل متن)

الف) پروازهای هوایی از نظر کیفیت و سهولت دسترسی بهبود قابل ملاحظه‌ای نداشته‌اند یا این عوامل در تصمیم‌گیری اغلب مسافران بی‌تأثیرند.

ب) هزینهٔ رفت‌وآمد عامل مهمی در انتخاب وسیلهٔ مسافرت است.

ج) تعداد افرادی که مایل هستند با اتومبیل شخصی یا قطار مسافرت کنند، بیشتر شده است.

۱) الف ۲) ب ۳) ج ۴) الف و ب

شش عضو هیئت‌علمی به نام‌های باقری، خدایی، آیت‌اللهی، نعمتی، فتح‌آبادی و یاری عضو سه گروه روان‌شناسی، اخلاق و فلسفه هستند. در هر گروه ۲ نفر عضوند. دانشگاه‌های محل تحصیل ایشان متفاوت و عبارت‌اند از تهران، شهید بهشتی، خوارزمی، زنجان، سنندج و تبریز. اعضای گروه روان‌شناسی در دانشگاه‌های تهران و خوارزمی تحصیل نکرده‌اند. فردی که در دانشگاه شهید بهشتی تحصیل کرده با یاری در گروه فلسفه کار می‌کند. کسی که در دانشگاه زنجان تحصیل کرده عضو گروهی که باقری و یاری با هم هستند، نیست. نعمتی و فتح‌آبادی عضو گروه اخلاق نیستند و نعمتی در دانشگاه سنندج تحصیل نکرده است. آیت‌اللهی و فتح‌آبادی در هیچ‌کدام از دانشگاه‌های خوارزمی و تهران تحصیل نکرده‌اند.

۳۹. چه کسی می‌تواند در دانشگاه تهران تحصیل کرده باشد؟ (معما و استدلال منطقی)

۱) خدایی ۲) باقری ۳) فتح‌آبادی ۴) نعمتی

۴۰. کدام گزینه محل تحصیل نعمتی را در بر می‌گیرد؟ (معما و استدلال منطقی)

۱) سنندج یا زنجان ۲) خوارزمی یا تهران ۳) تبریز یا زنجان ۴) زنجان

۴۱. کدام‌یک از ترکیبات زیر درست است؟ (معما و استدلال منطقی)

۱) باقری، فلسفه، بهشتی ۲) خدایی، روان‌شناسی، تبریز

۳) فتح‌آبادی، فلسفه، خوارزمی ۴) آیت‌اللهی، روان‌شناسی، سنندج

۴۲. کدام گزاره معادل این عبارت است: «اگر اتفاق (الف) بیفتد، اتفاق (ب) هم خواهد افتاد»؟ (معما و استدلال منطقی)

۱) اگر اتفاق (ب) بیفتد اتفاق (الف) هم خواهد افتاد.

۲) اتفاق (الف) نمی‌افتد، یا اینکه اتفاق (ب) خواهد افتاد.

۳) اتفاق (ب) علت اتفاق (الف) است.

۴) اتفاق (الف) علت اتفاق (ب) است.

۴۳. کدام گزاره این عبارت را نقض می‌کند: «اگر مسعود مهربان نباشد، حتماً سخت‌کوش است.»؟ (معما و استدلال منطقی)

۱) مسعود مهربان نیست.
۲) مسعود هم مهربان و هم سخت‌کوش است.
۳) مسعود نه مهربان و نه سخت‌کوش است.
۴) هر سه مورد

۴۴. مرضیه از گزارهٔ (الف) طی یک استدلال چندمرحله‌ای نتیجه گرفته است که «۲ عددی فرد است». اگر همهٔ مراحل استدلال مرضیه درست باشند، کدام گزینه منطقی است؟ (معما و استدلال منطقی)

۱) گزارهٔ (الف) نادرست است.
۲) گزارهٔ (الف) درست است.
۳) گزارهٔ (الف) می‌تواند درست یا نادرست باشد.
۴) گزارهٔ (الف) بی‌معناست.

*** در سؤال‌های ۴۵ تا ۴۷ چند مثلث در شکل سمت چپ وجود دارد؟**

۴۵.

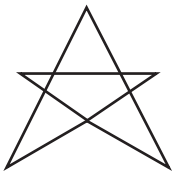

(شمارش شکل‌ها)

۱) ۵
۲) ۱۵
۳) ۱۰
۴) ۲۰

۴۶.

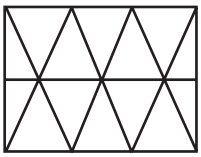

(شمارش شکل‌ها)

۱) ۱۴
۲) ۱۸
۳) ۲۲
۴) ۲۴

۴۷.

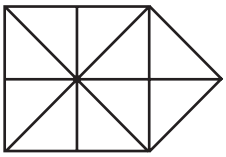

(شمارش شکل‌ها)

۱) ۲۱
۲) ۱۹
۳) ۱۷
۴) ۲۳

۴۸.

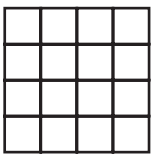

با کنار هم قرار دادن کاشی‌های موجود در کدام گزینه می‌توان شکل سمت چپ را ساخت؟ (تکمیل پازل‌ها)

۱) 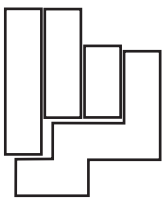

۲) 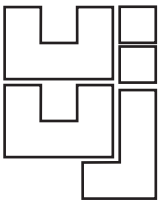

۳) 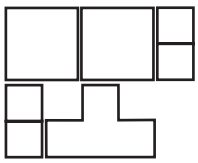

۴) 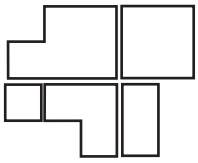

۴۹.

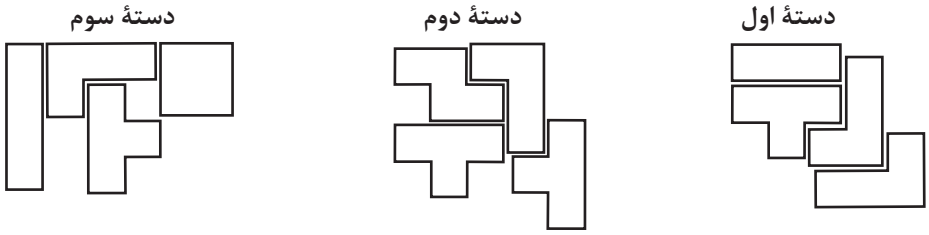

هر دسته از قطعات زیر شامل ۴ کاشی با اشکال داده شده است. با کنار هم قرار دادن ۴ کاشی موجود در کدام دسته می‌توان مستطیل ساخت؟ (تکمیل پازل‌ها)

۱) دستهٔ اول و دوم ۲) دستهٔ دوم و سوم ۳) دستهٔ اول و سوم ۴) دستهٔ اول، دوم و سوم

۵۰. کلمات زیر را مرتب کنید تا بیتی از پروین اعتصامی در مورد اهمیت نیکوکاری و گذرابودن زیبایی ظاهری به‌دست آید. کلمات اول در مصرع اول و دوم به‌ترتیب در کدام گزینه آمده است؟ (تکمیل متن و جمله)

{تا توانی، دائم، در، روی، شو، که، نکوکار، نکویی، نمانده است، نیکو}

۱) نکوکار و نمانده است ۲) نکوکار و نکویی ۳) دائم و نیکو ۴) دائم و نمانده است

دفترچهٔ دوم : استعداد تحصیلی

تعداد پرسش‌ها: ۵۰ سؤال (ردیف ۵۱ تا ۱۰۰) **مدت پاسخگویی: ۷۰ دقیقه**

قرآن و معارف اسلامی ۱۴۰۲-۱۴۰۳

پاسخ صحیح پرسش‌های زیر را از میان گزینه‌ها انتخاب کنید و شمارهٔ آن را در پاسخ‌برگ، از ردیف «۵۱» تا «۶۰» علامت بزنید.

بِسمِ اللهِ الرَّحمٰنِ الرَّحیم

وَلَوْ أَنَّهُمْ صَبَرُوا حَتَّىٰ تَخْرُجَ إِلَيْهِمْ لَكَانَ خَيْرًا لَهُمْ وَاللهُ غَفُورٌ رَّحِيمٌ «۵» يَا أَيُّهَا الَّذِينَ آمَنُوا إِن جَاءَكُمْ فَاسِقٌ بِنَبَإٍ فَتَبَيَّنُوا أَن تُصِيبُوا قَوْمًا بِجَهَالَةٍ فَتُصْبِحُوا عَلَىٰ مَا فَعَلْتُمْ نَادِمِينَ «۶» وَاعْلَمُوا أَنَّ فِيكُمْ رَسُولَ اللهِ لَوْ يُطِيعُكُمْ فِي كَثِيرٍ مِّنَ الْأَمْرِ لَعَنِتُّمْ وَلَٰكِنَّ اللهَ حَبَّبَ إِلَيْكُمُ الْإِيمَانَ وَزَيَّنَهُ فِي قُلُوبِكُمْ وَكَرَّهَ إِلَيْكُمُ الْكُفْرَ وَالْفُسُوقَ وَالْعِصْيَانَ أُولَٰئِكَ هُمُ الرَّاشِدُونَ «۷» فَضْلًا مِّنَ اللهِ وَنِعْمَةً وَاللهُ عَلِيمٌ حَكِيمٌ «۸» وَإِن طَائِفَتَانِ مِنَ الْمُؤْمِنِينَ اقْتَتَلُوا فَأَصْلِحُوا بَيْنَهُمَا فَإِن بَغَتْ إِحْدَاهُمَا عَلَى الْأُخْرَىٰ فَقَاتِلُوا الَّتِي تَبْغِي حَتَّىٰ تَفِيءَ إِلَىٰ أَمْرِ اللهِ فَإِن فَاءَتْ فَأَصْلِحُوا بَيْنَهُمَا بِالْعَدْلِ وَأَقْسِطُوا إِنَّ اللهَ يُحِبُّ الْمُقْسِطِينَ «۹» إِنَّمَا الْمُؤْمِنُونَ إِخْوَةٌ فَأَصْلِحُوا بَيْنَ أَخَوَيْكُمْ وَاتَّقُوا اللهَ لَعَلَّكُمْ تُرْحَمُونَ «۱۰» يَا أَيُّهَا الَّذِينَ آمَنُوا لَا يَسْخَرْ قَوْمٌ مِّن قَوْمٍ عَسَىٰ أَن يَكُونُوا خَيْرًا مِّنْهُمْ وَلَا نِسَاءٌ مِّن نِّسَاءٍ عَسَىٰ أَن يَكُنَّ خَيْرًا مِّنْهُنَّ وَلَا تَلْمِزُوا أَنفُسَكُمْ وَلَا تَنَابَزُوا بِالْأَلْقَابِ بِئْسَ الِاسْمُ الْفُسُوقُ بَعْدَ الْإِيمَانِ وَمَن لَّمْ يَتُبْ فَأُولَٰئِكَ هُمُ الظَّالِمُونَ «۱۱» يَا أَيُّهَا الَّذِينَ آمَنُوا اجْتَنِبُوا كَثِيرًا مِّنَ الظَّنِّ إِنَّ بَعْضَ الظَّنِّ إِثْمٌ وَلَا تَجَسَّسُوا وَلَا يَغْتَب بَّعْضُكُم بَعْضًا أَيُحِبُّ أَحَدُكُمْ أَن يَأْكُلَ لَحْمَ أَخِيهِ مَيْتًا فَكَرِهْتُمُوهُ وَاتَّقُوا اللهَ إِنَّ اللهَ تَوَّابٌ رَّحِيمٌ «۱۲»

۵۱. برای دست زدن به آیات شریفهٔ بالا و قرائت کردن آن‌ها، به‌ترتیب، داشتن وضو چه حکمی دارد؟ (نهم، وضو، درس ۶)

۱) مستحب ـ واجب ۲) واجب ـ واجب ۳) واجب ـ مستحب ۴) مستحب ـ مستحب

۵۲. معنای صحیح واژگان «أَخَوَيْكُمْ» در آیهٔ «۱۰» و «لَا يَسْخَرْ» در آیهٔ «۱۱»، به‌ترتیب، در کدام گزینه آمده است؟

(نهم، انس قرآن، درس ۴)

۱) دو برادرتان ـ نباید مسخره کند ۲) برادرانتان ـ نباید مسخره کند

۳) دو برادرتان ـ مسخره نمی‌کند ۴) برادرانتان ـ مسخره نمی‌کند

۵۳.

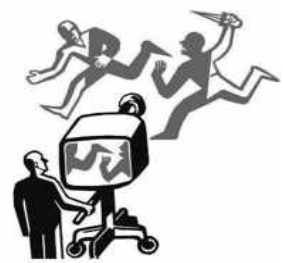

مفهوم تصویر روبه‌رو با کدام‌یک از آیات شریفهٔ سورهٔ حجرات تناسب بیشتری دارد؟ (نهم، قرآن، درس ۴)

۱) آیهٔ شریفهٔ ۵
۲) آیهٔ شریفهٔ ۶
۳) آیهٔ شریفهٔ ۷
۴) آیهٔ شریفهٔ ۸

۵۴. مفهوم کدام‌یک از آیات زیر از مفهوم آیهٔ شریفهٔ «یا وَیْلَتَی لَیْتَنِی لَمْ أَتَّخِذْ فُلَاناً خَلِیلًا» (فرقان: ۲۸) دورتر است؟
(نهم، دوست‌یابی، درس ۸)

۱) آیهٔ شریفهٔ ۱۱ ۲) آیهٔ شریفهٔ ۱۰ ۳) آیهٔ شریفهٔ ۹ ۴) آیهٔ شریفهٔ ۸

۵۵. کدام‌یک از ترکیب‌ها و عبارت‌های زیر به‌درستی ترجمه شده‌اند؟ (نهم، انس با قرآن، درس ۴)

۱) عَسَیٰ أَن یَکُونُوا خَیْرًا مِّنْهُمْ: شاید از آن‌ها بهتر باشید.
۲) لَعَلَّکُمْ تُرْحَمُونَ: شاید شما مورد رحمت قرار گیرید.
۳) لَایَسْخَرْ قَوْمٌ مِّن قَوْمٍ: گروهی از گروهی دیگر تمسخر نکند.
۴) عَسَیٰ أَن یَکُنَّ خَیْرًا مِّنْهُنَّ: شاید بهترینِ آن‌ها باشند.

۵۶. کدام‌یک از عبارات زیر به «شناخت صحیح از خداوند با تفکر در آیات قرآن» کمک کمتری می‌کند؟ (نهم، شناخت خدا، درس ۲)

۱) وَلَوْ أَنَّهُمْ صَبَرُوا حَتَّیٰ تَخْرُجَ إِلَیْهِمْ لَکَانَ خَیْرًا لَّهُمْ وَاللهُ غَفُورٌ رَّحِیمٌ
۲) فَأَصْلِحُوا بَیْنَهُمَا بِالْعَدْلِ وَأَقْسِطُوا إِنَّ اللهَ یُحِبُّ الْمُقسِطِینَ
۳) حَبَّبَ إِلَیْکُمُ الْإِیمَانَ وَکَرَّهَ إِلَیْکُمُ الْکُفْرَ وَالْفُسُوقَ وَالْعِصْیَانَ
۴) بِئْسَ الاِسْمُ الْفُسُوقُ بَعْدَ الْإِیمَانِ وَمَن لَّمْ یَتُبْ فَأُولَئِکَ هُمُ الظَّالِمُونَ

۵۷. کدام‌یک از نعمت‌های الهی در عبارت شریف «فَضْلًا مِّنَ اللهِ وَنِعْمَةً» مورد اشاره قرار گرفته است؟ (نهم، قرآن، درس ۴)

۱) اَللهُ عَلِیمٌ حَکِیمٌ
۲) وَاعْلَمُوا أَنَّ فِیکُمْ رَسُولَ اللهِ
۳) وَلَکِنَّ اللهَ حَبَّبَ إِلَیْکُمُ الْإِیمَانَ وَزَیَّنَهُ فِي قُلُوبِکُمْ
۴) لَوْ یُطِیعُکُمْ فِي کَثِیرٍ مِّنَ الأَمْرِ لَعَنِتُّمْ

۵۸. پیام کدام آیهٔ شریفه به مفهوم این شعر از پروین اعتصامی نزدیک‌تر است؟ (نهم، قرآن، درس ۴)

سیر یک روز طعنه زد به پیاز — که تو مسکین چقدر بدبویی
گفت از عیب خویش بی‌خبری — زان ره از خلق عیب می‌جویی

۱) آیهٔ شریفهٔ ۱۱ ۲) آیهٔ شریفهٔ ۱۲ ۳) آیهٔ شریفهٔ ۸ ۴) آیهٔ شریفهٔ ۹

۵۹. کدام گزینه به مفهوم عبارت شریف «إِنَّمَا الْمُؤْمِنُونَ إِخْوَةٌ» نزدیک‌تر است؟ (نهم، قرآن، درس ۴)

۱) قطعاً مؤمنان فقط با هم مهربانی می‌کنند، نه جنگ و نزاع.
۲) مؤمنان باید فقط با هم مهربانی کنند، نه با کسان دیگر.
۳) فقط مؤمنان باید با هم مهربانی کنند، نه کسان دیگر.
۴) مؤمنان فقط باید با هم مهربانی کنند، نه جنگ و نزاع.

۶۰. کدام گزینه صحیح است؟ (نهم، قرآن، درس ۴)

۱) آیهٔ شریفهٔ ۶ مؤمنان را از اینکه کاری از روی نادانی انجام دهند که موجب پشیمانی شود، برحذر می‌دارد.
۲) آیهٔ شریفهٔ ۷ مؤمنان را از اینکه کفر و فسق و عصیان در نظرشان محبوب شود، برحذر می‌دارد.
۳) آیهٔ شریفهٔ ۹ مؤمنان را از اینکه با برادران مؤمن خود جنگ و خون‌ریزی کنند، برحذر می‌دارد.
۴) آیهٔ شریفهٔ ۱۱ مؤمنان را از اینکه گروهی دیگر از مؤمنان بهتر و نیکوکارتر از آنان باشند، برحذر می‌دارد.

زبان و ادبیات فارسی ۱۴۰۲-۱۴۰۳

پاسخ صحیح پرسش‌های زیر را از میان گزینه‌ها انتخاب کنید و شمارهٔ آن را در پاسخ‌برگ، از ردیف «۶۱» تا «۷۰» علامت بزنید.

۶۱. در کدام گزینه کلمات هم‌خانواده وجود ندارد؟ (نهم، املا، درس ۱۴)

۱) نعمتت بار خدایا ز عدد بیرون است / شکر انعام تو هرگز نکند شکرگزار

۲) اهل هر خانواده، حریم و حرمت یکدیگر و اجتماع را پاس می‌دارند.

۳) ستاره‌ای بدرخشید و ماه مجلس شد / دل رمیدهٔ ما را انیس و مونس شد

۴) سرو چمان من چرا میل چمن نمی‌کند / همدم گل نمی‌شود، یاد سمن نمی‌کند

۶۲. با توجه به اشعار زیر، کدام گزینه صحیح است؟ (نهم، دانش‌های زبانی، درس ۷)

* نیابد بدو نیز اندیشه راه / که او برتر از نام و از جایگاه
* تا بود وردت دعا و درس قرآن غم مخور
* آینه چون نقش تو بنمود راست / خود شکن آیینه شکستن خطاست
* چون تو را نوح است کشتیبان ز طوفان غم مخور

۱) «اندیشه»، «ورد»، «نقش» و «کشتیبان» مسند هستند.
۲) «راه»، «دعا»، «نقش» و «نوح» مسند هستند.
۳) «برتر»، «دعا»، «خطا» و «کشتیبان» مسند هستند.
۴) «برتر»، «ورد»، «خطا» و «نوح» مسند هستند.

۶۳. در همهٔ گزینه‌ها، فعلی وجود دارد که در طول تاریخ، ساختارش تغییر کرده و امروزه جور دیگری به کار می‌رود، به‌جز ..... . (نهم، دانش‌های زبانی، درس ۱۱)

۱) تا توانی می‌گریز از یار بد / یار بد بدتر بود از مار بد

۲) به درگاه لطف و بزرگیش بر / بزرگان نهاده بزرگی ز سر

۳) اگر کار به دست من استی، یک ساعت از خدمتت نیاسودمی.

۴) همچو ماهی که فتد ز آب برون، آل نبی / می‌تپیدی دلشان سوخته در بر، تشنه

۶۴. در کدام گزینه غلط املایی وجود دارد؟ (نهم، املا، درس ۱۷)

۱) آدمی باید در محاوراتی که در حضور او میان دو کس رود، خوظ ننماید.

۲) مدافعان ناگزیر شدند به آن سوی شط خرّمشهر کوچ کنند.

۳) نقاشی من تصویر مار بوآ بود که فیلی را بلعیده بود و هضم می‌کرد.

۴) الیوم، استعمال توتون و تنباکو، در حکم محاربه با امام زمان است.

۶۵. در کدام گزینه تشبیه وجود ندارد؟ (نهم، دانش‌های ادبی، درس ۱)

۱) عقل حیران شود از خوشهٔ زرین عنب / فهم عاجز شود از حقهٔ یاقوت انار

۲) سعدیا راست‌رُوان گوی سعادت بردند / راستی کن که به منزل نرسد کج‌رفتار

۳) تا چند منزوی، در کنج خلوتی؟ / دربسته تا به کی، در محبس تنی؟

۴) همسال‌های من، پروانگان شدند / جستند از این قفس، گشتند دیدنی

۶۶. بین کلمات زیر، چند کلمهٔ جمع وجود دارد؟ (نهم، واژه‌نامه، درس ۱۴)

احزان، کنعان، دودمان، معاصی، مساکین، رعایا، تماثیل، کامکار، اجتماع، رادان

۱) ۴ ۲) ۵ ۳) ۶ ۴) ۷

۶۷. در همهٔ گزینه‌ها جابه‌جایی ضمیر پیوسته وجود دارد، به‌جز ..... . (نهم، دانش‌های زبانی، درس ۱۷)

۱) آن‌که وُرا دوست‌ترین بود گفت / در بن چاهیش بباید نهفت
۲) به لطفم بخوان و مران از درم / ندارد به‌جز آستانت سرم
۳) چراغ یقینم فرا راه دار / ز بد کردنم دست کوتاه دار
۴) نگاهی کن که رو آرم به سویت / رهی بنما که جا گیرم به کویت

۶۸. در تمام گزینه‌ها کلمه‌ای وجود دارد که در معنایی متفاوت با معنای امروزی‌اش به‌کار رفته، به‌جز ..... . (نهم، واژه‌نامه، درس ۱۰)

۱) ندانی که ایران نشست من است؟ / جهان سربه‌سر زیر دست من است؟

۲) گشت حیران آن مبارز زین عمل / وز نمودن عفو و رحم بی‌محل

۳) خداوند گوسفند را بگوی که گرگ برد.

۴) اسکندر یکی از کارگزاران خود را عزل کرد و عملی خسیس به وی داد.

۶۹. در کدام گزینه، «ی» آخر کلمه، «آ» خوانده نمی‌شود؟ (نهم، واژه‌نامه، درس ۱۷)

۱) زی پدرش رفت و خبردار کرد / تا پدرش چارهٔ آن کار کرد

۲) چو ما را به دنیا تو کردی عزیز / به عقبی همین چشم داریم نیز

۳) پس ای محمّد صعود کن / صعود کن تا سدرةالمنتهی

۴) خدای تعالی، گشاده‌روی و آسان‌گیر را دوست دارد.

۷۰. کدام گزینه تلمیح ندارد؟ (نهم، دانش‌های ادبی، درس ۱۰)

۱) دوستی از من به من نزدیک‌تر / از رگ گردن به من نزدیک‌تر

۲) ای هدهد صبا به سبا می‌فرستمت / بنگر که از کجا به کجا می‌فرستمت

۳) یوسف گم‌گشته بازآید به کنعان غم مخور / کلبهٔ احزان شود روزی گلستان غم مخور

۴) دشمن بدعهد بی‌انصاف / با هجوم بی‌امان خود / مرزها را جابه‌جا می‌کرد

مطالعات اجتماعی ۱۴۰۲-۱۴۰۳

پاسخ صحیح پرسش‌های زیر را از میان گزینه‌ها انتخاب کنید و شمارهٔ آن را در پاسخ‌برگ، از ردیف «۷۱» تا «۸۰» علامت بزنید.

۷۱. کدام‌یک از اقدامات زیر در راستای افزایش بهره‌وری صورت می‌گیرد؟ (نهم، درس ۲۳)

۱) استفاده نکردن از منابع طبیعی

۲) دفن پسماندهای شهری در نقاط دوردست

۳) بهره‌گیری از سامانه‌های حمل‌ونقل دریایی

۴) صادرات گستردهٔ منابع اولیه به سایر نقاط

۷۲. کدام گزینه تعریف «طرح» و «لایحه» است؟ (هشتم، درس ۴)

۱) پیشنهاد مجلس که در مجلس مورد بررسی قرار می‌گیرد ـ پیشنهاد دولت که در هیئت دولت مورد بررسی قرار می‌گیرد.

۲) پیشنهاد دولت که در هیئت دولت مورد بررسی قرار می‌گیرد ـ پیشنهاد مجلس که در مجلس مورد بررسی قرار می‌گیرد.

۳) پیشنهاد مجلس که در هیئت دولت مورد بررسی قرار می‌گیرد ـ پیشنهاد دولت که در مجلس مورد بررسی قرار می‌گیرد.

۴) پیشنهاد مجلس که در مجلس مورد بررسی قرار می‌گیرد ـ پیشنهاد دولت که در مجلس مورد بررسی قرار می‌گیرد.

۷۳. رئیس‌جمهور بعد از انتخاب توسط مردم به‌ترتیب کدام مراحل را طی می‌نماید؟ (هشتم، درس ۳)

۱) اجرای مراسم تحلیف ـ دریافت حکم تنفیذ ـ گرفتن رأی اعتماد وزیران ـ تشکیل کابینه

۲) دریافت حکم تنفیذ ـ اجرای مراسم تحلیف ـ تشکیل کابینه ـ گرفتن رأی اعتماد وزیران

۳) دریافت حکم تنفیذ ـ اجرای مراسم تحلیف ـ گرفتن رأی اعتماد وزیران ـ تشکیل کابینه

۴) اجرای مراسم تحلیف ـ دریافت حکم تنفیذ ـ تشکیل کابینه ـ گرفتن رأی اعتماد وزیران

۷۴. محمد، معلمی جوان است و هفته‌ای یک روز، به‌طور رایگان به مدرسهٔ کودکان کار (بی‌بضاعت) می‌رود و ریاضی و هنر تدریس می‌کند. کدام گزینه، به‌ترتیب، (هویت فردی ـ هویت اجتماعی ـ هنجار ـ ارزش ـ اعتقاد) او را بیان می‌کند؟ (نهم، درس ۱۷)

۱) هنرمندی جوان ـ معلم ـ تدریس هنر و ریاضی به‌طور رایگان ـ رضایت خداوند ـ کمک به دیگران

۲) هنرمندی جوان ـ معلم ـ تدریس هنر و ریاضی به‌طور رایگان ـ کمک به دیگران ـ رضایت خداوند

۳) معلم ـ هنرمندی جوان ـ تدریس هنر و ریاضی به‌طور رایگان ـ رضایت خداوند ـ کمک به دیگران

۴) معلم ـ هنرمندی جوان ـ تدریس هنر و ریاضی به‌طور رایگان ـ کمک به دیگران ـ رضایت خداوند

۷۵. در ابتدای کدام دورهٔ حکومتی در ایران، زبان نگارش نامه‌ها، فرمان‌های حکومتی و دفترهای دیوانی از عربی به فارسی تغییر کرد؟ (هشتم، درس ۱۴)

۱) سلجوقیان ۲) خوارزمشاهیان ۳) غزنویان ۴) تیموریان

۷۶. چه کسی افرادی را برای فراگیری علوم و فنون جدید، به انگلستان فرستاد؟ (نهم، درس ۱۴)

۱) امیرکبیر ۲) عباس‌میرزا ۳) قائم‌مقام فراهانی ۴) میرزاحسن رشدیه

۷۷. برای بیان عوامل مؤثر در شکل‌گیری پایه‌های اقتصادی قاره‌های آمریکا و استرالیا، کدام گزینه دقیق‌تر است؟ (هشتم، درس‌های ۲۳ و ۲۴)

۱) دسترسی به اقیانوس‌ها ـ ویژگی آب و هوایی ۲) رشد گردشگری ـ وجود آبراهه‌های مهم

۳) وجود منابع غنی ـ حضور نیروی انسانی ماهر ۴) موقعیت استراتژیک ـ وقوع جنگ جهانی دوم

۷۸. کدام گزینه آب و هوایی با ویژگی «زمستان معتدل و پرباران و تابستان گرم و خشک» را بیان می‌کند؟ (هشتم، درس ۱۸)

۱) معتدل مدیترانه‌ای ۲) قاره‌ای یا بری ۳) معتدل اقیانوسی ۴) مرطوب استوایی

۷۹. طویل‌ترین رود اروپا و پرآب‌ترین رود جهان، به‌ترتیب، کدام است؟ (هشتم، درس‌های ۲۱ و ۲۳)

۱) نیل ـ آمازون ۲) دانوب ـ آمازون ۳) نیل ـ ولگا ۴) دانب ـ ولگا

۸۰. درختان مانگرو از جمله گیاهان زیست‌بوم ..... هستند. (نهم، درس ۵)

۱) ساوان ۲) توندرا ۳) تایگا ۴) استوایی

علوم تجربی ۱۴۰۲-۱۴۰۳

پاسخ صحیح پرسش‌های زیر را از میان گزینه‌ها انتخاب کنید و شمارهٔ آن را در پاسخ‌برگ، از ردیف «۸۱» تا «۹۰» علامت بزنید.

۸۱.

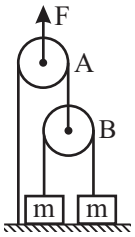

دو وزنهٔ m هر کدام به جرم ۶kg با طناب‌هایی به دو قرقرهٔ A و B وصل شده‌اند. اگر اندازهٔ نیروی F برابر ۳۶۰ نیوتن باشد، شتاب حرکت وزنهٔ m (سمت راست) چقدر خواهد بود؟ ($g = ۱۰\frac{m}{s^۲}$ ، از اصطکاک و جرم قرقره‌ها و طناب‌ها چشم‌پوشی کنید.) (نهم، فصل ۴)

۱) $۱۰\frac{m}{s^۲}$ ۲) $۶\frac{m}{s^۲}$

۳) $۵\frac{m}{s^۲}$ ۴) $۱۵\frac{m}{s^۲}$

۸۲.

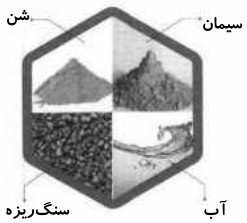

برای تولید بتن از سنگ‌ریزه، شن، آب و سیمان استفاده می‌کنند و آن‌ها را خوب با هم مخلوط می‌کنند. به‌تدریج، سیمان سفت و محکم می‌شود و آجرها را به هم می‌چسباند. در فرایند سفت‌شدن بتن، دمای بتن هم کمی افزایش می‌یابد. در حین سفت‌شدن بتن، فرایند شیمیایی روی داده است یا فرایند فیزیکی؟ (هفتم، فصل ۵)

۱) فرایند فیزیکی، زیرا می‌توان دوباره سیمان را خرد کرد و مواد اولیه را به دست آورد (البته آبش تبخیر شده است.)

۲) فرایند شیمیایی، زیرا ماده‌ای جدید حاصل شده است.

۳) فرایند شیمیایی و فیزیکی روی نداده است؛ بلکه فقط چند ماده مخلوط شده‌اند و در کنار هم قرار گرفته‌اند.

۴) تشکیل شدن بتن جزو فرایندهای استثنایی است و آن را نمی‌توان واکنش شیمیایی یا فیزیکی دانست.

۸۳. قطاری که ســـاعت ۸ صبح از تهران به‌سمت ورامین حرکت می‌کند، ساعت ۹ صبح به ورامین می‌رسد. قطار دیگری که ساعت ۸:۳۰ صبح از ورامین حرکت می‌کند، دو ساعت بعد (یعنی ۱۰:۳۰ صبح) به تهران می‌رسد. اگر سرعت قطارها در هر دو مسیر ثابت باشد، در چه ساعتی این دو قطار از کنار هم عبور می‌کنند؟ (نهم، فصل ۴)

۱) ۸:۴۰ صبح ۲) ۸:۴۵ صبح ۳) ۸:۵۰ صبح ۴) ۸:۵۵ صبح

۸۴.

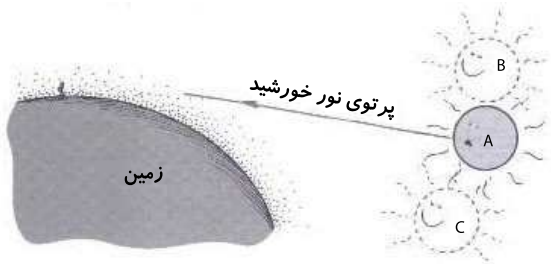

رضا با عینک ایمنی در حال نگاه کردن به خورشید در هنگام غروب است. خورشید واقعاً در موقعیت A قرار دارد. با توجه به تغییر چگالی هوای جوّ در ارتفاع‌های مختلف، رضا خورشید را در چه موقعیتی می‌بیند؟ (هشتم، فصل ۱۵)

۱) A
۲) B
۳) C
۴) A یا C

۸۵.

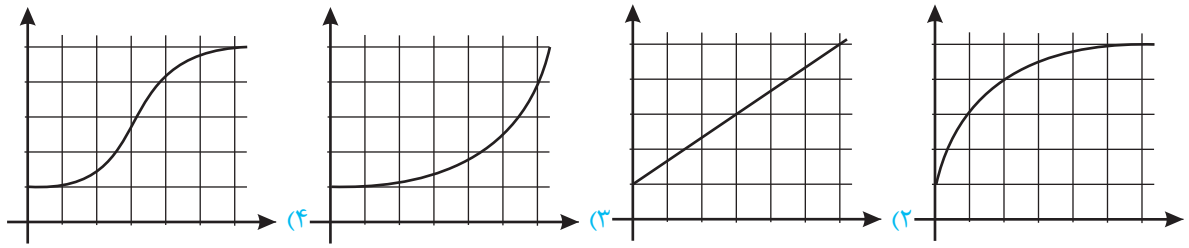

میزان انتقال انرژی گرمایی بین دو محل، به اختلاف دمای بین آن دو محل بســـتگی دارد. برای بررسی این موضوع، کتری حاوی آب $20^\circ C$ را روی اجاق‌گاز قرار می‌دهیم و در زمان‌های مختلف دمای آب را اندازه می‌گیریم تا آب به جوش آید. با فرض ثابت بودن شعلهٔ اجاق‌گاز، نمودار تغییرات دمای آب برحسب زمان چگونه است؟ (هفتم، فصل ۱۰)

۸۶. وقتی یک لیتر مادهٔ A را با یک لیتر مادهٔ B مخلوط کنیم، چگالی محلول حاصل برابر $3\frac{g}{cm^3}$ می‌شود. وقتی یک لیتر مادهٔ A را با یک لیتر مادهٔ C مخلوط کنیم، چگالی محلول حاصل برابر $6\frac{g}{cm^3}$ می‌شود. اگر یک لیتر مادهٔ B را با یک لیتر مادهٔ C مخلوط کنیم، چگالی محلول حاصل حداکثر تا چه مقداری می‌تواند باشد؟ (توجه: فرض کنید در حین مخلوط کردن ماده‌های A، B و C حجم مخلوط برابر مجموع حجم مواد اولیه است.) (هفتم، فصل ۲)

۱) $3\frac{g}{cm^3}$ ۲) $4/5\frac{g}{cm^3}$ ۳) $9\frac{g}{cm^3}$ ۴) $18\frac{g}{cm^3}$

۸۷. عنصر A با عنصر B ترکیب یونی تشکیل می‌دهد. عنصر B با عنصر C ترکیب اشتراکی (کووالانسی) تشکیل می‌دهد. عنصر C با عنصر D ترکیب کووالانسی تشکیل می‌دهد. عنصر D با عنصر E ترکیب یونی تشکیل می‌دهد. عنصر F با عنصر E واکنش نمی‌دهد. عنصر C با عنصر F پیوند یونی تشکیل می‌دهد. می‌خواهیم یک آلیاژ، یک پیوند یونی و یک پیوند اشتراکی جدید ایجاد کنیم. این کار به کمک کدام‌یک از عناصر زیر به‌ترتیب از راست به چپ امکان‌پذیر است؟ (نهم، فصل ۲)

۱) A−D، D−B و D−C
۲) A−C، F−B و D−A
۳) D−E، E−A و F−C
۴) A−E، E−B و D−B

۸۸. می‌خواهیم چند گیاه را در نور مصنوعی پرورش بدهیم. برای این منظور، از چهار لامپ ۱۰۰وات با رنگ‌های مختلف استفاده می‌کنیم و آن‌ها را در فواصل یکسان از گیاه قرار می‌دهیم. رشد گیاه در نور کدام‌یک از لامپ‌های زیر کمتر از همه است؟ (نهم، فصل ۱۲)

۱) زرد ۲) بنفش ۳) آبی ۴) سبز

۸۹. به این دو پدیده توجه کنید: (هشتم، فصل ۹)

*** در سال ۱۷۹۱ لوئیجی گالوانی موقعی که سرگرم تشـــریح قورباغه‌ای در آزمایشگاه بود، یک گیرهٔ برنجی را در نخاع جانور قرار داد و متوجه شد که پس از برخورد ماهیچهٔ پای قورباغه با چاقوی جراحی، خصوصاً وقتی قسمت بالای چاقو با گیره تماس پیدا کند، ماهیچه به‌شدت منقبض می‌شود.**

*** اگر شما دندانی پرشده با ماده‌ای فلزی داشته باشید و چیزی مانند یک زرورق آلومینیمی را بجوید، متوجه گزگزی در لثه‌های خود می‌شوید.**

کدام‌یک از مطالب زیر در رابطه با این دو پدیده درست است؟

۱) هر دو نشانگر این است که دو فلز مختلف در کنار هم می‌توانند سیستم عصبی موجودات زنده را تحریک کنند.

۲) هر دو نشانگر این است که بدن ما و قورباغه به آلومینیم، فلز برنج، چاقوی جراحی (فولاد) و مادهٔ پرکنندهٔ دندان حساس است.

۳) این دو پدیده هیچ ارتباطی به هم ندارند؛ زیرا سیستم عصبی دوزیستان به سیستم بدن مهره‌داران هیچ شباهتی ندارد.

۴) این دو پدیده هیچ ارتباطی به هم ندارند؛ زیرا سیستم عصبی دوزیستان به سیستم بدن پستانداران هیچ شباهتی ندارد.

۹۰.

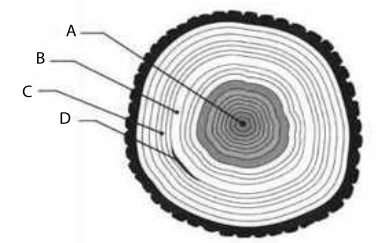

درختی را که در سال ۱۳۸۰ هجری خورشیدی کاشته شده بود، بریدند و دیدند که مقطع آن همانند شکل روبه‌رو است. در طول عمر این درخت، حدوداً در چه سالی بارندگی خوب بوده است و این متناظر با کدام ناحیه است؟ (نهم، فصل ۱۲)

۱) ۱۳۸۵، A

۲) ۱۳۹۲، B

۳) ۱۳۹۳، C

۴) ۱۳۹۴، D

ریاضیات ۱۴۰۲-۱۴۰۳

پاسخ صحیح پرسش‌های زیر را از میان گزینه‌ها انتخاب کنید و شمارهٔ آن‌را در پاسخ‌برگ، از ردیف «۹۱» تا «۱۰۰» علامت بزنید.

۹۱. مجموع ضرایب عبارت $(۱۴۰۲x^{۳}-۱۴۰۱)^{۴}$ برابر کدام گزینه است؟ (نهم، عبارت‌های جبری، اتحاد مربع دوجمله‌ای و مزدوج)

۱) صفر ۲) ۱ ۳) ۱۹۶۴۲۰۲ ۴) ۳۹۲۸۴۰۱

۹۲. خط L با معادلهٔ $(k+۱)x-\frac{k}{۲}y=۲k$ از نقطهٔ $\begin{bmatrix}۲\\۱\end{bmatrix}$ عبور می‌کند. کدام نقطه بالای خط L قرار دارد؟

(نهم، خط و معادله‌های خطی، مختصات رسم خط و اجزای آن)

۱) $\begin{bmatrix}۳\\۳\end{bmatrix}$ ۲) $\begin{bmatrix}۱\\-۲\end{bmatrix}$ ۳) $\begin{bmatrix}۲\\۰\end{bmatrix}$ ۴) $\begin{bmatrix}۰\\-۳\end{bmatrix}$

۹۳. اگر $\mathbb{Z}$ مجموعهٔ اعداد صحیح و $A\subseteq\mathbb{Z}$، آنگاه تعریف می‌کنیم $-A=\mathbb{Z}-A$. چه تعداد از عبارات زیر صحیح است؟

(نهم، مجموعه‌ها، اعمال مجموعه‌ها)

۱) یکی ۲) دو تا

۳) سه تا ۴) چهار تا

$A\cup(-A)=A$ $\quad -(A\cup B)=(-A)\cup(-B)$

$-(-A)=A$ $\quad A\cap(-A)=\varnothing$

۹۴.

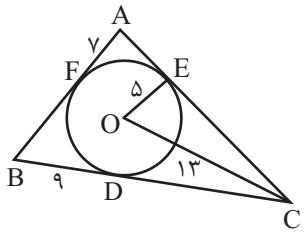

در شکل روبه‌رو، دایره در نقاط D، E و F بر اضلاع مثلث ABC مماس است و O مرکز دایره است. محیط مثلث ABC چقدر است؟ (نهم، استدلال و اثبات در هندسه، دایره‌ها)

$AF=۷\ ,\ OE=۵$

$OC=۱۳\ ,\ BD=۹$

۱) ۲۸ ۲) ۵۲

۳) ۵۶ ۴) ۷۲

۹۵. در غربال اراتستن اعداد ۱ تا ۱۰۰۰۰، عدد ۶۰۰۳ چندمین عددی است که خط می‌خورد؟ (هشتم، اعداد اول)

۱) ۶۰۰۰ ۲) ۶۰۰۱ ۳) ۶۰۰۲ ۴) ۷۰۰۱

۹۶. اگر $x > 2$ حاصل عبارت روبه‌رو کدام گزینه است؟ (نهم، توان و ریشه، ریشه)

$$\frac{\sqrt[3]{27(x-2)^2}\times\sqrt{(x-2)^{-1}}}{\sqrt[3]{(x-2)^{-1}}\times(-3^2)}$$

۱) $3\sqrt{x-2}$ ۲) $-3\sqrt{x-2}$ ۳) $\frac{-\sqrt{x-2}}{3}$ ۴) $\frac{-3}{\sqrt{x-2}}$

۹۷. کدام گزینه بین 2^{1401} و 2^{1402} قرار دارد و بر ۲۸۰۴ بخش‌پذیر است؟ (نهم، توان و ریشه، توان)

۱) $2^{1392}\times 701$ ۲) $2^{1400}+2^{1401}$ ۳) $2^{1396}\times 35$ ۴) $2^{1400}\times 1402$

۹۸.

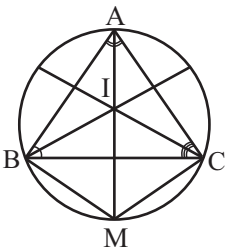

در شکل روبه‌رو، AM نیمساز زاویه A است و همهٔ نیمسازهای داخلی مثلث ABC یکدیگر را در I قطع می‌کنند. کدام گزینه صحیح است؟ (نهم، استدلال و اثبات در هندسه، دایره‌ها)

۱) $AI = MI = CI$ ۲) $BM = MC = AI$

۳) $AI = BI = CI$ ۴) $MI = MC = MB$

۹۹. مجموع ارقام 9999999^2 برابر کدام گزینه است؟ (نهم، عبارت‌های جبری، اتحاد مربع دوجمله‌ای و مزدوج)

۱) ۵۴ ۲) ۵۵ ۳) ۵۶ ۴) ۵۷

۱۰۰. اگر $\frac{x}{y}+\frac{y}{z}+\frac{z}{x}=10$ و $\frac{x}{z}+\frac{z}{y}+\frac{y}{x}=11$، حاصل $\frac{x^2}{y^2}+\frac{y^2}{z^2}+\frac{z^2}{x^2}$ کدام است؟

(نهم، عبارت‌های جبری، اتحاد مربع دوجمله‌ای و مزدوج)

۱) ۱۰۰ ۲) ۹۹ ۳) ۷۸ ۴) ۸۸

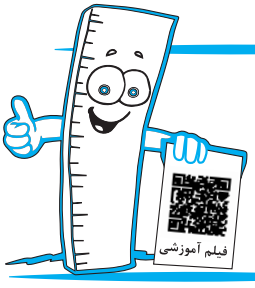

پاسخ‌های کاملاً تشریحی و آموزشی پایهٔ نهم
ورودی سال تحصیلی ۱۴۰۳-۱۴۰۲

استعداد تحلیلی

۱ گزینهٔ «۴» ★★☆

با توجه به متن، هرسه مورد از مسئولیت‌های اساسی سمپاد در قبال صاحبان استعدادهای برتر است.

۲ گزینهٔ «۴» ★★☆

گزینه‌های (۱)، (۲) و (۳) از وظایف سمپاد هستند ولی در متن راجع به گزینهٔ (۴) مطلبی وجود ندارد.

۳ گزینهٔ «۱» ★★★

با توجه به متن سؤال حروف مربوط را به‌صورت زیر مشخص می‌کنیم:

ب ه ج ت ت ب ر ی ز ی

ا ی ث ش پ پ ذ ا ر ا

حروف به‌دست‌آمده را به‌ترتیب معکوس مرتب می‌کنیم. یا می‌توانیم از چپ به راست به‌ترتیب الفبا مرتب کنیم.

ی ر (ذ) ث پ ا

سومین حرف از راست

۴ گزینهٔ «۳» ★★★

م ح م د ن ق ی ب ر ا (ه) ن (ی)

ترتیب الفبا: ا ب ح (د) ر (ق) م ن ن م (ه) ی (ی)

۵ گزینهٔ «۴» ★★★

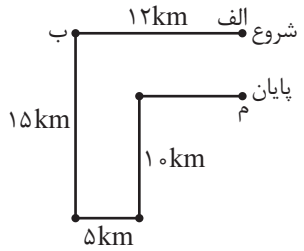

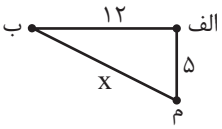

برای محاسبهٔ طول (ب م) از رابطهٔ فیثاغورس استفاده می‌کنیم:

$$x^۲ = ۵^۲ + ۱۲^۲$$

$$x^۲ = ۱۶۹ \Rightarrow x = ۱۳$$

روش دوم: فاصلهٔ (ب) تا (م) قطعاً از فاصلهٔ (الف) تا (ب) بیشتر است؛ بنابراین گزینه‌های (۱)، (۲) و (۳) حذف می‌شوند.

۶ گزینهٔ «۳» ★★★

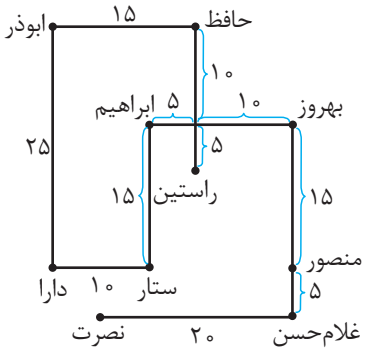

با توجه به شکل در گزینه‌های (۱)، (۲) و (۴) فاصلهٔ بین دو نفر ۱۵ کیلومتر است ولی در گزینهٔ (۳) فاصلهٔ منصور و غلام‌حسن ۵ کیلومتر است.

۷ گزینهٔ «۱» ★★☆

منازل ابوذر و دارا ۲۵ کیلومتر فاصله دارند ولی در گزینه‌های دیگر فاصلهٔ بین منازل دو نفر ۱۵ کیلومتر است.

۸ گزینهٔ «۳» ★★☆

با توجه به اطلاعات مسئله، خودروها به‌صورت مقابل پارک شده‌اند.

پیکان ← ۹

پراید ← ۸

ساینا ← ۷

دنا ← ۶

رانا ← ۵

پژو ← ۴

سمند ← ۳

تیبا ← ۲

شاهین ← ۱

۹ گزینهٔ «۱» ★★☆

۱۰ گزینهٔ «۳» ★★☆

بین کلمهٔ دوم و هفتم ورودی، در گام چهارم ۴ کلمه وجود دارد.

۱۱ گزینهٔ «۲»

اگر کلمات ورودی را از سمت راست از ۱ تا ۱۲ شماره‌گذاری کنیم در گام پنجم ترتیب شماره این‌گونه تغییر می‌کند.

۲، ۴، ۶، ۷، ۱، ۳، ۱۲، ۱۰، ۸، ۹، ۵، ۱۱

بنابراین ورودی:

(۱) (۲) (۳) (۴) (۵) (۶) (۷) (۸) (۹) (۱۰) (۱۱) (۱۲)

دریا، جان، آرش، پرستار، رها، دلاور، شهید، فداکار، جنگ، آبادان، تاریک، قدرت

در گام پنجم این‌گونه تغییر می‌کند:

جان، پرستار، دلاور، شهید، دریا، آرش، قدرت، آبادان، فداکار، جنگ، رها، تاریک

پس از جابه‌جایی:

جان، پرستار، دریا، شهید، دلاور، آرش، قدرت، جنگ، فداکار، آبادان، رها، تاریک

۱۲ گزینهٔ «۲»

چنانچه در آزمونی رهام بالاترین نمره باشد، طهماسب رتبهٔ هفتم را دارد. بنابراین فقط گزینهٔ (۲) می‌تواند رتبهٔ یاور و سیروس باشد، زیرا گزینه‌های دیگر با توجه به رتبه‌های پرویز و وحید مناسب نیستند و نحوهٔ قرارگرفتن رتبه‌ها با توجه به گزینه‌ها به‌صورت زیر است:

۱- رهام
۲- وحید
۳- پرویز
۴- یاور
۵- کامران
۶- سیروس
۷- طهماسب

۱۳ گزینهٔ «۴»

اگر یاور در رتبهٔ آخر باشد، سیروس رتبهٔ اول بوده است.

رتبهٔ پنجم نیز متعلق به کامران است. هر کدام از حالت‌های زیر می‌تواند رتبه‌ها را نشان دهد که در هر دو مورد طهماسب رتبهٔ ششم را دارد.

۱- سیروس	۱- سیروس
۲- وحید	۲- رهام
۳- پرویز	۳- وحید
۴- رهام	۴- پرویز
۵- کامران	۵- کامران
۶- طهماسب	۶- طهماسب
۷- یاور	۷- یاور

۱۴ گزینهٔ «۱»

با امتحان چندتا از حروف در گزینه‌ها، به‌سادگی مشخص می‌شود که گزینهٔ (۱) صحیح است.

۱۵ گزینهٔ «۲»

۱۶ گزینهٔ «۲»

در هر ردیف قسمت‌های مشترکِ شکل سمت راست و وسط به‌سمت چپ منتقل می‌شوند.

۱۷ گزینهٔ «۱»

در ردیف بالا هر نشانه ۹۰° پادساعتگرد می‌چرخد به ستون سمت راست حرکت می‌کند.

در ردیف دوم از سمت چپ هر نشانه ۹۰° پادساعتگرد می‌چرخد یک واحد به پایین رفته و به ستون وسط می‌رود.

و دوباره ۹۰° پادساعتگرد می‌چرخد و دوباره به مکان قبلی خودش به خانهٔ سمت راست می‌رود.

در ردیف سوم هر نشانه ۹۰° پادساعتگرد می‌چرخد و ۲ واحد به پایین می‌رود و دوباره پس از چرخش ۹۰° پادساعتگرد دوباره به مکان قبلی خودش برمی‌گردد.

۱۸ گزینهٔ «۲»

با توجه به علامت‌های چشم‌ها و دهان، در هر مرحله یکی از علامت‌ها تغییر می‌کند و گزینهٔ (۲) صحیح است. پاره‌خط‌هایی که به مربع و دایره وصل‌اند، هر مرحله ۹۰ درجه ساعتگرد اطراف مربع می‌چرخند و جایگاه آن‌ها با هم عوض می‌شود.

۱۹ گزینهٔ «۲»

اگر خانه‌های هر مربع را به‌صورت مقابل شماره‌گذاری کنیم، رابطهٔ بین شکل‌های خانهٔ ۱ و ۲ بین ۳ و ۴ نیز برقرار است.

۱	۲	۳	۴

شکل سمت راست خانهٔ (۲) از دوران ۹۰ درجه‌ای ساعتگرد شکل وسط خانهٔ (۱) به‌دست آمده است و کوچکتر شده است.

شکل وسط خانهٔ (۲) از دوران ۹۰ درجه‌ای پادساعتگرد شکل سمت چپ خانهٔ (۱) به‌دست آمده است و بزرگتر شده است.

به شکل سمت چپ خانهٔ (۲) با اضافه شدن یک قسمت شکل سمت راست خانهٔ (۱) به‌دست آمده است.

۲۰ گزینهٔ «۳»

از سمت چپ به راست هر شکل کسری را نشان می‌دهد که به‌ترتیب بزرگ‌تر می‌شوند.

$$\frac{۱}{۳}<\frac{۱}{۲}<\frac{۳}{۵}<\frac{۲}{۳}$$

۲۱ گزینهٔ «۲»

در سمت چپ، شکل‌های بالا و پایین جابه‌جا شده و ۴۵ درجه ساعتگرد چرخیده‌اند و شکل وسط در همان جایگاه، ۴۵° پادساعتگرد چرخیده است و همگی به سمت راست منتقل شده‌اند.

۲۲ گزینهٔ «۲»

شکل‌های ردیف اول در هر دو ستون یکی هستند و فقط جابه‌جا شده‌اند که با توجه به مکان آن‌ها فقط گزینهٔ (۲) صحیح است. شکل‌های ردیف دوم از ستون چپ و ردیف سوم از ستون راست با هم یکی هستند و برعکس.

۲۳ گزینهٔ «۳»

$$\left.\begin{array}{l}\text{مریم + اسماعیل} = ۹۸\\ \text{اسماعیل + ماهان} = ۹۰\\ \text{ماهان + جواد} = ۵۰\\ \text{جواد + جاوید} = ۳۵\end{array}\right\} \Rightarrow$$

$$\text{جواد + ماهان + اسماعیل + } \underbrace{\text{جاوید + جواد + ماهان + اسماعیل + مریم}}_{۱۶۹} = ۲۷۳$$

$$\Rightarrow \underbrace{\text{ماهان + اسماعیل}}_{۹۰} + \text{جواد} = ۱۰۴ \Rightarrow \text{جواد} = ۱۴$$

با جای‌گذاری در روابط فوق، سن همهٔ افراد به‌دست می‌آید.

جاوید = ۲۱ مریم = ۴۴ اسماعیل = ۵۴ ماهان = ۳۶

۲۴ گزینهٔ «۴»

اگر دو شکل یکسان باشند، حرف B قرار می‌گیرد.
اگر شکل‌ها متفاوت باشند، حرف A قرار می‌گیرد که گزینهٔ (۴) صحیح است.

۲۵ گزینهٔ «۴»

اگر تعداد خطوط افقی فرد باشد، حرف M و اگر زوج باشد، حرف F قرار می‌گیرد.
اگر تعداد خطوط عمودی فرد باشد، حرف A و اگر زوج باشد حرف O قرار می‌گیرد.

۲۶ گزینهٔ «۲»

شماره‌های (۲)، (۶) و (۹) از دو شکل یکسان تشکیل شده‌اند.
در شماره‌های (۱)، (۴) و (۸) یک شکل داخل شکل دیگر است. در شماره‌های (۳)، (۵) و (۷) دو شکل متفاوت با هم اشتراک دارند.

۲۷ گزینهٔ «۱»

در هر گروه، مجموع خط‌های تقارن شکل‌ها برابر با ۵ است.

۲۸ گزینهٔ «۳»

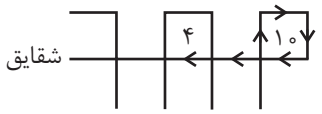

بهترین مسیر از استاتیک به شقایق در شکل مشخص شده است.

۲۹ گزینهٔ «۴»

برای تردد از دروازهٔ رُز به مینا حتماً باید گردش‌به‌چپ کرد که ممنوع است.

۳۰ گزینهٔ «۱»

از ختمی به میخک دو مسیر بهتر وجود دارد که یکی از آن‌ها از مکان ۶ و دیگری از مکان ۲ می‌گذرد.

۳۱ گزینهٔ «۱»

۳۲ گزینهٔ «۴»

۳۳ گزینهٔ «۴»

پاسخ‌های (الف) و (ب) ارتباط خیلی کمی با سؤال دارند. ولی پاسخ‌های (ج) و (د) برای سؤال مورد نظر مناسب هستند.

۳۴ گزینهٔ «۱»

در گزینه‌های (۲) و (۳) مثلث و مربع اشتراکی ندارند و حذف می‌شوند.
در گزینهٔ (۴) دایره و ربع دایره هیچ اشتراکی ندارند و حذف می‌شوند.

۳۵ گزینهٔ «۴»

در گزینهٔ (۳) مثلث و دایره هیچ اشتراکی ندارند و حذف می‌شوند.
در گزینه‌های (۱) و (۲) دایره کاملاً درون مربع قرار دارد و هر دو گزینه حذف می‌شوند.

۳۶ گزینهٔ «۲»

در گزینه‌های (۲) و (۴) دو وجهی که نصف آن‌ها رنگی است، در کنار هم قرار دارند ولی فقط در گزینهٔ (۴) به‌درستی در کنار هم هستند و این موضوع در گزینهٔ (۲) مشاهده نمی‌شود.

۳۷ گزینهٔ «۴»

گزینهٔ (۱) رد می‌شود چون وجه کاملاً سیاه ندارد.
گزینهٔ (۲) رد می‌شود چون اگر گسترده جمع شود، قسمت‌های سیاه‌رنگ کاملاً به هم نمی‌چسبند ولی در هرم قسمت‌های سیاه به هم چسبیده‌اند.
گزینهٔ (۳) نیز بعد از جمع‌شدن به‌صورت 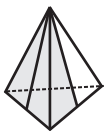 دیده می‌شود که شبیه هرم سؤال نیست بنابراین گزینهٔ (۴) صحیح است.

۳۸ گزینهٔ «۴»

۳۹ گزینهٔ «۱»

با توجه به متن، اطلاعات زیر به‌دست می‌آید:

گروه فلسفه
- باقری ← دانشگاه شهید بهشتی
- یاری ← دانشگاه سنندج یا تبریز یا خوارزمی یا تهران

گروه روان‌شناسی
- فتح‌آبادی ← دانشگاه زنجان یا سنندج یا تبریز
- نعمتی ← دانشگاه زنجان یا تبریز

گروه اخلاق
- خدایی ← دانشگاه تهران یا زنجان یا تبریز یا سنندج یا خوارزمی
- آیت‌اللهی ← دانشگاه زنجان یا سنندج یا تبریز

با توجه به اطلاعات فوق از بین گزینه‌ها فقط خدایی می‌تواند در دانشگاه تهران تحصیل کرده باشد.

۴۰ گزینهٔ «۳»

نعمتی در دانشگاه زنجان یا تبریز تحصیل کرده است.

فیلم‌های آموزشی

۴۱ گزینهٔ «۱»

۴۲ گزینهٔ «۲»

اگر اتفاق (الف) بیفتد، حتماً اتفاق (ب) خواهد افتاد.
ولی اگر اتفاق (الف) نیفتد در مورد اتفاق (ب) نظر قطعی نمی‌توان داد.
پس ممکن است اتفاق (ب) بیفتد یا نیفتد.

۴۳ گزینهٔ «۳»

«اگر مسعود مهربان نباشد، حتماً سخت‌کوش است»
بنابراین گزینهٔ (۳) با عبارت فوق تناقض دارد زیرا در گزینهٔ (۳) بیان شده «مسعود نه مهربان و نه سخت‌کوش است.» در صورتی که با توجه به عبارت مورد سؤال مسعود نامهربان حتماً باید سخت‌کوش باشد.

۴۴ گزینهٔ «۱»

نتیجهٔ «۲ عددی فرد است» کاملاً غلط است.
وقتی با استدلال از یک گزاره به نتیجهٔ غلط برسیم، نتیجه می‌شود گزارهٔ اولیه نادرست بوده است.

۴۵

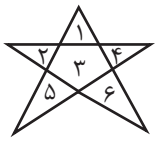

گزینهٔ «۳»

۵ مثلث یک‌قسمتی و ۵ مثلث سه‌قسمتی در شکل دیده می‌شود:

(۱),(۲),(۴),(۵),(۶)

(۱,۳,۵),(۲,۳,۴),(۲,۳,۶),(۳,۴,۵),(۱,۳,۶)

۴۶

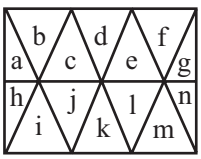

گزینهٔ «۴»

روی هم ۲۴ مثلث دیده می‌شود.

مثلث‌های تک‌قسمتی ۱۴ تا هستند:

(a),(b),(c),(d),(e),(f),(g),(h),(i),(j),
(k),(l),(m),(n)

مثلث‌های دوقسمتی ۲ تا هستند:

(g,n),(a,h)

مثلث‌های سه‌قسمتی ۴ تا هستند:

(a,h,b),(a,h,i),(g,n,m),(f,g,n)

مثلث‌های چهارقسمتی ۴ تا هستند:

(i,j,c,k),(k,l,e,m),(f,e,l,d),(d,c,j,b)

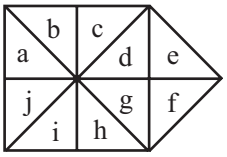

۴۷ گزینهٔ «۱»

روی هم ۲۱ مثلث دیده می‌شود.

مثلث‌های تک‌قسمتی ۱۰ تا هستند:

(a),(b),(c),(d),(e),(f),(g),(h),(i),(j)

مثلث‌های دوقسمتی ۷ تا هستند:

(a,j),(i,h),(g,d),(b,c),(e,f),(d,e),(g,f)

مثلث‌های چهارقسمتی ۴ تا هستند:

(j,a,b,c),(i,h,g,d),(b,c,d,g),(a,j,i,h)

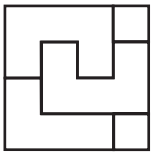

۴۸ گزینهٔ «۲»

۴۹ گزینهٔ «۱»

دستهٔ اول

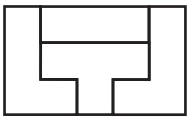

دستهٔ دوم

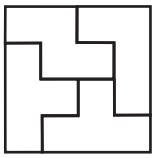

۵۰ گزینهٔ «۱»

نکوکار شو تا توانی که دائم نمانده است در روی نیکو نکویی

قرآن و معارف اسلامی

۵۱ گزینهٔ «۳»

در صفحهٔ ۶۵ کتاب پیام‌های آسمان آمده است: «برای دست‌زدن به آیات قرآن، وضوگرفتن واجب است. برای قرائت‌کردن قرآن، وضوگرفتن مستحب است.»

۵۲ گزینهٔ «۱»

در صفحهٔ ۴۸ انس با قرآن، «أخَوَیْکُم» دو برادرتان و در صفحهٔ ۴۷ «لایَسْخَر» نباید مسخره کند، ترجمه شده است.

۵۳ گزینهٔ «۲»

این آیه به این مطلب اشاره می‌کند: «هرگاه فاسقی خبری برای شما آورد، تحقیق کنید، مبادا به‌نادانی گروهی را آسیب رسانید و از آنچه کرده‌اید، پشیمان شوید.»

۵۴ گزینهٔ «۴»

آیه به این مطلب اشاره می‌کند: «وای بر من، کاش فلان شخص را دوست خود انتخاب نمی‌کردم.»

آیه‌های ۹، ۱۰ و ۱۱ به نقش ما در ارتباط با دیگران اشاره می‌کند و همچنین روش برخورد ما را در رابطه با مسلمانان و حفظ آبرو و اصلاح بین آن‌ها بیان می‌کند و تنها آیهٔ شمارهٔ ۸ است که به ویژگی‌ها و صفت‌های الهی می‌پردازد که دورترین ارتباط معنایی را با آیهٔ ۲۸ سورهٔ فرقان دارد.

۵۵ گزینهٔ «۲»

۱) عَسی أن یَکونوا خَیراً مِنهُم: شاید که بهتر از آن‌ها باشند.

۳) لایَسخَر قَومٌ مِّن قَومٍ: گروهی گروه دیگر را نباید مسخره کند.

۴) عَسی أن یَکُن خَیراً مِنهُنَّ: شاید که بهتر از آن‌ها باشند.

۵۶ گزینهٔ «۴»

یکی از راه‌های شناخت خدا از طریق شناخت صفات خدا است و توصیف خدا از خودش بی‌نقص است.

۱) اللهُ غَفُورٌ رَحیمٌ: خداوند بخشندهٔ مهربان است.

۲) إنَّ اللهَ یُحِبُّ المُقسِطینَ: خداوند عدالت‌پیشگان را دوست دارد.

۳) ایمان را برایتان محبوب و کفر و فسوق و عصیان را ناخوشایند می‌کند.

در هر سه آیه، صفات خداوند بیان می‌شود.

در آیهٔ شمارهٔ ۴، فسق بعد از ایمان بدنامی است و کسی که توبه نکند، از گروه ستمکاران است.

۵۷ گزینهٔ «۱»

صفحهٔ ۴۵ متن آیات، آیهٔ ۸ سورهٔ حجرات.

۵۸ گزینهٔ «۱»

در ترجمهٔ آیه آمده است: «ای کسانی که ایمان آورده‌اید، نباید استهزا (تمسخر) کنید گروهی گروه دیگر را.»

۵۹ گزینهٔ «۴»

در پاورقی صفحهٔ ۴۷ کتاب درسی قرآن، این جمله به این صورت ترجمه شده است.

۶۰ گزینهٔ «۳»

فقط در این آیه، مطالب بیان‌شده کاملاً با ترجمهٔ آیه مطابقت دارد.

۱) آیهٔ شریفهٔ ۶: «اگر فاسقی برای شما خبری آورد تفتیش کنید و... .»

۲) آیهٔ شریفهٔ ۷: «خداوند ایمان را برای شما محبوب گردانید و زینت داد آن را و... .»

۴) آیهٔ شریفهٔ ۱۱: «به این اشاره می‌کند که گروهی گروه دیگر را مورد استهزا قرار ندهد و... .»

زبان و ادبیات فارسی

۶۱ گزینهٔ «۴»

واژه‌های هم‌خانواده در سایر گزینه‌ها:

۱) نعمت، اِنعام / ۲) حریم، حرمت / ۳) انیس، مونس

(این سؤال، ترکیبی از درس‌های ۷، ۹ و ۱۰ پایهٔ هشتم و درس‌های ۱ و ۱۴ پایهٔ نهم است.)

۶۲ گزینهٔ «۳»

او از نام و جایگاه، برتر است.

تا وقتی ورد تو، دعا و درس قرآن بُوَد.

آیینه شکستن، خطا است.

وقتی نوح، کشتیبان تو است.

نقش دستوری واژه‌ها در سایر گزینه‌ها:

۱) اندیشه: نهاد / ورد: نهاد / نقش: مفعول / کشتیبان: مسند

۲) راه‌یافتن: فعل / دعا: مسند / نقش: مفعول / نوح: نهاد

۴) برتر: مسند / ورد: نهاد / خطا: مسند / نوح: نهاد

(این سؤال، ترکیبی از درس‌های ۱، ۴ و ۷ است.)

۶۳ گزینهٔ «۲»

۱) می‌گریز ۳) استی / نیاسودمی ۴) می‌تپیدی

(این سؤال، ترکیبی از درس‌های ۱ و ۱۴ پایهٔ هشتم و درس‌های ۴ و ۱۱ پایهٔ نهم است.)

۶۴ گزینهٔ «۱»

خوظ ← خوض

(این سؤال، ترکیبی از درس ۱۰ پایهٔ هشتم و درس‌های ۶، ۱۱ و ۱۷ پایهٔ نهم است.)

۶۵ گزینهٔ «۴»

آرایهٔ تشبیه در سایر گزینه‌ها:

۱) حقهٔ یاقوت انار ۲) گوی سعادت ۳) محبس تن

۶۶ گزینهٔ «۳»

احزان ← حُزن / معاصی ← معصیت / مساکین ← مسکین

رعایا ← رعیت / تماثیل ← تمثال / رادان ← راد

(این سؤال، ترکیبی از درس‌های ۲ و ۳ پایهٔ هشتم و درس‌های ۷، ۱۱ و ۱۴ پایهٔ نهم است.)

۶۷ گزینهٔ «۴»

در این گزینه، ضمیر پیوسته «ـَ ت» در جای اصلی خود آمده است.

اما در سایر گزینه‌ها، این ضمیرهای پیوسته جابه‌جایی دارند و در جای اصلی خود نیامده‌اند:

۱) «ـَ ش» در واژهٔ «چاهیش»

۲) «ـَ م» در واژه‌های «لطفم و درم»

۳) «ـَ م» در واژه‌های «یقینم و ز بد کردنم»

(این سؤال، ترکیبی از درس‌های ۸ و ۱۷ است.)

۶۸ گزینهٔ «۲»

در سایر گزینه‌ها، این واژه‌ها دچار تحوّل معنایی شده‌اند:

۱) نشست ۳) خداوند ۴) خسیس

(این سؤال، ترکیبی از درس‌های ۱ و ۱۲ پایهٔ هشتم و درس‌های ۸ و ۱۰ پایهٔ نهم است.)

۶۹ گزینهٔ «۱»

در این گزینه، «ی» در آخر واژهٔ «زی»، «آ» خوانده نمی‌شود.

سایر گزینه‌ها: ۲) عقبیٰ ۳) سدرةالمنتهیٰ ۴) تعالیٰ

(این سؤال، ترکیبی از درس‌های ۸، ۱۲ و ۱۷ است.)

۷۰ گزینهٔ «۴»

۱) اشاره به آیهٔ ۱۶ سورهٔ «ق»: «نَحنُ اَقْرَبُ اِلَیه مِنْ حَبلِ الْوَرید».

۲) اشاره به داستان حضرت سلیمان (ع)، هدهد و سرزمین سبا.

۳) اشاره به داستان حضرت یوسف (ع) و دوری آن حضرت از زادگاه خود «کنعان».

(این سؤال، ترکیبی از درس‌های ۱ و ۱۰ پایهٔ هشتم و درس‌های ۷ و ۱۰ پایهٔ نهم است.)

مطالعات اجتماعی

۷۱ گزینهٔ «۳» ★☆☆

بهره‌گیری از سامانه‌های حمل‌ونقل دریایی در راستای افزایش بهره‌وری صورت می‌گیرد؛ زیرا حمل‌ونقل ارزان کالاها و انرژی را میسر می‌سازد.
(ترکیبی از درس ۲۰ مطالعات اجتماعی هشتم و درس ۲۳ مطالعات اجتماعی نهم)

۷۲ گزینهٔ «۴» ★☆☆

طرح پیشنهادی است که نمایندگان مجلس، به مجلس ارائه می‌دهند و در مجلس آن را بررسی می‌کنند. لایحه، پیشنهادی است که دولت به مجلس ارائه می‌دهد.

۷۳ گزینهٔ «۳» ★★☆

بعد از اینکه مردم رئیس‌جمهور را انتخاب می‌کنند، رئیس‌جمهور از رهبر حکم تنفیذ دریافت می‌کند و در مرحلهٔ بعد، در مجلس شورای اسلامی مراسم تحلیف (سوگند) را اجرا می‌کند و بعد از آن، برای وزیران پیشنهادی خود از مجلس رأی اعتماد می‌گیرد و کابینهٔ خود را تشکیل می‌دهد.

۷۴ گزینهٔ «۲» ★☆☆

ـ هنرمند جوان، به هویت فردی اشاره می‌کند.
ـ معلم اشاره به هویت اجتماعی است.
ـ تدریس هنر و ریاضی به‌طور رایگان به هنجار اشاره می‌کند.
ـ کمک به دیگران ارزش است.
ـ رضایت خداوند اعتقاد است.

۷۵ گزینهٔ «۱» ★☆☆

در ابتدای دورهٔ سلجوقی، زبان‌نامه‌ها و فرمان‌های حکومتی و دفترهای دیوانی از عربی به فارسی تغییر کرد.

۷۶ گزینهٔ «۲» ★☆☆

یکی از اقدامات عباس‌میرزا برای پیشرفت ایران فرستادن افرادی به انگلستان برای فراگیری علوم و فنون جدید بود.

۷۷ گزینهٔ «۳» ★★☆

وجود منابع غنی و حضور نیروی انسانی ماهر از عوامل مؤثر در شکل‌گیری پایه‌های اقتصادی در دو قارهٔ آمریکا و استرالیا است.
(این سؤال، ترکیبی از درس‌های ۲۳ و ۲۴ مطالعات اجتماعی هشتم است.)
نکته: مؤلفان لوح برتر واژهٔ منطقه در متن سؤال را به عبارت قاره‌های آمریکا و استرالیا تغییر دادند.

۷۸ گزینهٔ «۱» ★☆☆

در آب و هوای مدیترانه‌ای زمستان‌ها معتدل و پرباران و تابستان‌ها گرم و خشک است.

۷۹ گزینهٔ «۲» ★★☆

دانوب طویل‌ترین رود اروپا و آمازون پرآب‌ترین رود جهان است.
(این سؤال ترکیبی از درس‌های ۲۱ و ۲۳ مطالعات اجتماعی هشتم است.)

۸۰ گزینهٔ «۴» ★☆☆

درختان شاه‌پسند (مانگرو)، نارگیل، قهوهٔ سودانی، هِوآ و بامبو از جمله گیاهان زیست‌بوم جنگل‌های بارانی استوایی هستند.

علوم تجربی

۸۱

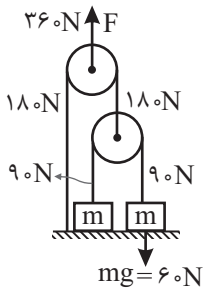

گزینهٔ «۳» ★★★

به جسم m (سمت راست) ۲ نیرو وارد می‌شود؛ یکی نیروی کششی ۹۰ نیوتون به‌سمت بالا و دیگری نیروی وزن ۶۰ نیوتون به‌سمت پایین که برایند آن‌ها ۳۰ نیوتون به‌سمت بالا خواهد بود.

$$\text{برآیند نیروها} = \sum F = ma$$
$$\text{نیروی خالص}$$
$$۹۰ - ۶۰ = ۶a \Rightarrow ۳۰ = ۶a \Rightarrow a = \frac{۳۰}{۶} = ۵\frac{m}{s^۲}$$

۸۲ گزینهٔ «۲» ★★☆

یکی از نشانه‌های تغییر شیمیایی تولید گرما است. هنگام تولید بتن، واکنش شیمیایی بین آب و سیمان رُخ داده است که این واکنش همراه با تولید گرما و گاز است.

۸۳ گزینهٔ «۳»

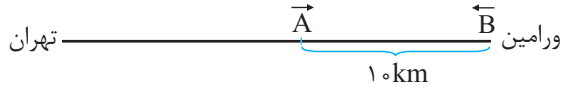

قطار B نیم ساعت دیرتر حرکت کرده است و قطار A کل مسیر را در یک ساعت طی می‌کند؛ بنابراین قطار A در زمان ۸:۳۰′ نیمی از مسیر را طی کرده است. اگر کل مسیر را به‌طور تقریبی ۲۰ کیلومتر در نظر بگیریم، باید حساب کنیم این دو قطار با سرعت نسبی در چه مدت‌زمانی نیمی از مسیر (۱۰ کیلومتر) را طی می‌کنند.

$$V_A = \frac{d}{t} \Rightarrow V_A = \frac{۲۰}{۱} = ۲۰\frac{km}{h}$$

$$V_B = \frac{d}{t} \Rightarrow V_B = \frac{۲۰}{۲} = ۱۰\frac{km}{h}$$

$$V = ۲۰ + ۱۰ = ۳۰\frac{km}{h}$$ نسبی A و B

کل $d = ۱۰km$ $\quad t = ?$

$$V = \frac{d}{t} \Rightarrow ۳۰ = \frac{۱۰}{t} \Rightarrow t = \frac{۱۰}{۳۰} = \frac{۱}{۳}$$ ساعت = ۲۰ دقیقه

یعنی ۲۰ دقیقه بعد از ساعت ۸:۳۰′ به هم می‌رسند؛ بنابراین زمانی که از کنار هم عبور می‌کنند، ساعت ۸:۵۰′ = ۲۰′ + ۸:۳۰′ است.

۸۴

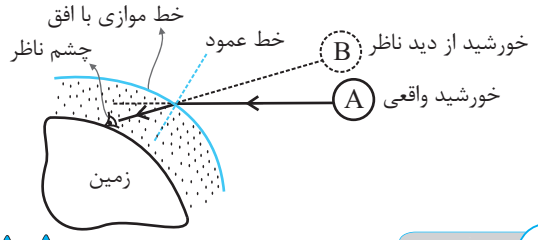

گزینهٔ «۲»

اتمسفر (جو) در نزدیکی سطح زمین، غلیظ‌تر از ارتفاعات است؛ چون تراکم مولکول‌های هوا و در نتیجه چگالی آن بیشتر است، بنابراین وقتی نور خورشید از یک محیط شفاف رقیق (اتمسفر ارتفاعات) به محیط شفاف غلیظ‌تر (اتمسفر نزدیک سطح زمین) وارد می‌شود، می‌شکند و به خط عمود نزدیک‌تر می‌شود؛ پس رضا تصویر خورشید را در موقعیت B مشاهده می‌کند.

۸۵ گزینهٔ «۱»

ابتدا گرما باعث افزایش دما می‌شود و رابطهٔ مستقیم بین دما و زمان وجود دارد؛ اما هنگامی که آب به جوش می‌آید، دمای آب افزایش پیدا نمی‌کند و گرما باعث بخار شدن آب می‌شود.

۸۶ گزینهٔ «۳»

$\rho_A + \rho_B = ۳\frac{gr}{cm^۳}$ یعنی بیشترین مقدار چگالی B می‌تواند ۳ باشد، این در صورتی است که چگالی A صفر باشد.

$\rho_A + \rho_C = \frac{۶gr}{cm^۳}$ یعنی بیشترین مقدار چگالی C می‌تواند ۶ باشد، این در صورتی است که چگالی A صفر باشد. بنابراین بیشترین مقدار چگالی محلول B + C می‌تواند $۹\frac{gr}{cm^۳}$ باشد.

$$\rho_B + \rho_C = ۳ + ۶ = ۹\frac{gr}{cm^۳}$$

تذکر: اشکال سؤال در قسمت پایانی سؤال (اگر یک لیتر مادهٔ B را با یک لیتر مادهٔ C مخلوط کنیم) اصلاح شد.

۸۷ گزینهٔ «۴»

نکته: پیوند یونی از واکنش شیمیایی بین یک فلز و یک نافلز ایجاد می‌شود اما پیوند کووالانسی (اشتراکی) از واکنش شیمیایی بین دو نافلز ایجاد می‌شود و آلیاژ مخلوطی از دو یا چند فلز است:

A + B → ترکیب یونی
B + C → اشتراکی
⇒ A فلز، B و C نافلز

C + D → کووالانسی → D نافلز

D + E → ترکیب یونی → E = فلز

E + F → واکنش نمی‌دهد $\xrightarrow{\text{فلز با فلز واکنش نمی‌دهد}}$ F = فلز

A − E ← فلز + فلز = آلیاژ

B − E ← نافلز + فلز = پیوند یونی

B − D ← نافلز + نافلز = پیوند اشتراکی

۸۸ گزینهٔ «۴»

نور خورشید به‌ترتیب ترکیبی از هفت طیف رنگی بنفش، نیلی، آبی، سبز، زرد، نارنجی و قرمز است که طول موج‌های مختلفی را شامل می‌شوند و همگی کم‌وبیش روی گیاه تأثیرگذار هستند. تأثیر نور سبز بر رشد گیاه بسیار اندک است و به‌تنهایی نقش خاصی در رشد گیاه ندارد.

نکته: برای به‌خاطرسپردن ترتیب طیف‌های رنگی می‌توانید از یادیار (قنزسانب): قرمز، نارنجی، زرد، سبز، آبی، نیلی و بنفش استفاده کنید.

۸۹ گزینهٔ «۱»

در صورتی که دو فلز با جنس مختلف و پتانسیل الکتریکی متفاوت درون یک محلول الکترولیت قرار گیرند، اختلاف پتانسیل باعث شارش الکترون‌ها بین این دو فلز می‌شود و این جریان الکتریکی می‌تواند باعث انقباض ماهیچهٔ پای قورباغه شود.

۹۰ گزینهٔ «۲»

هرچه میزان بارندگی سالانه بیشتر باشد، رشد آوندهای چوب و آبکش درختان و در نتیجه ضخامت حلقه‌های رشد سالانه بیشتر می‌شود. با توجه به تصویر، حلقهٔ B ضخامت زیادی دارد و مربوط به سال ۱۳۹۲ است.

نکته: آخرین حلقه (بیرونی‌ترین حلقه)، جدیدترین حلقه است و به سال ۱۴۰۲ مربوط می‌شود.

ریاضیات

۹۱ گزینهٔ «۲»

به‌ازای $x=1$ داریم:

$$(1402(1)^3-1401)^4=1^4=1$$

نکته: برای پیدا کردن مجموع ضرایب در یک چندجمله‌ای، کافی است تمامی متغیرها را عدد یک در نظر بگیریم.

۹۲ گزینهٔ «۴»

مختصات نقطه در معادله صدق می‌کند.

$$(k+1)(2)-\frac{k}{2}(1)=2k \Rightarrow \cancel{2k}+2-\frac{k}{2}=\cancel{2k}$$

$$\Rightarrow 2-\frac{k}{2}=0 \Rightarrow k=4$$

پس معادله خط به‌صورت $5x-2y-8=0$ است.

گزینه‌ها را در معادله خط جای‌گذاری می‌کنیم.

گزینهٔ ۱: $5(3)-2(3)-8=15-6-8=1>0$

گزینهٔ ۲: $5(1)-2(-2)-8=5+4-8=1>0$

گزینهٔ ۳: $5(2)-2(0)-8=10-0-8=2>0$

گزینهٔ ۴: $5(0)-2(-3)-8=0+6-8=-2<0$

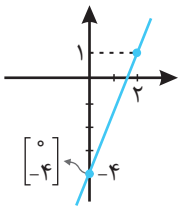

راه دوم: معادله خط به‌فرم استاندارد برابر است با:

$$y=\frac{5}{2}x-4$$

با رسم خط داریم:

x	۰	۲
y	−۴	۱
$\begin{bmatrix}x\\y\end{bmatrix}$	$\begin{bmatrix}0\\-4\end{bmatrix}$	$\begin{bmatrix}2\\1\end{bmatrix}$

به‌راحتی، از روی شکل می‌توان دید که نقطهٔ $\begin{bmatrix}0\\-3\end{bmatrix}$ بالای خط قرار دارد.

۹۳ گزینهٔ «۲»

با توجه به عبارت $-A=Z-A$ متوجه می‌شویم منظور از $-A$ متمم مجموعهٔ A نسبت به مجموعهٔ مرجع Z است.

ـ سؤال دربارهٔ مجموعهٔ B اطلاعاتی نداده پس می‌توانیم به‌جای B، هر مجموعهٔ دلخواهی را در نظر بگیریم. برای راحتی کار فرض کنیم $B=\varnothing$. همچنین باید $A\subseteq Z$ باشد پس می‌توانیم فرض کنیم $A=Z$. پس داریم:

طرف چپ: $-(A\cup B)=-(Z\cup\varnothing)=-Z=Z-Z=\varnothing$

طرف راست: $(-A)\cup(-B)=(-Z)\cup(-\varnothing)=\varnothing\cup Z=Z$

دو طرف برابر نیستند؛ در نتیجه $\Rightarrow -(A\cup B)\neq(-A)\cup(-B)$

ـ اگر $A=\varnothing$ باشد:

$$A\cup(-A)=\varnothing\cup(-\varnothing)=\varnothing\cup Z=Z\neq\varnothing$$

ـ عبارت $A\cap(-A)=\varnothing$ درست است زیرا:

$$A\cap(-A)=A\cap(Z-A)=\varnothing$$

ـ عبارت $-(-A)=A$ نیز درست است زیرا:

$$-(-A)=-(Z-A)=Z-(Z-A)=A$$

۹۴ گزینهٔ «۳»

AC مماس بر دایره است پس $\hat{E}=90^\circ$ و در مثلث قائم‌الزاویهٔ OEC داریم:

$$OC^2=OE^2+EC^2 \Rightarrow 13^2=5^2+EC^2$$

$$\Rightarrow EC^2=169-25=144 \Rightarrow EC=12$$

نکته: اگر از یک نقطه، خارج از دایره دو پاره‌خط مماس بر دایره رسم کنیم، اندازهٔ این دو پاره‌خط با هم برابرند. لذا:

$$\Rightarrow AF=AE=7$$

$$BF=BD=9$$

$$CE=CD=12$$

$$\Rightarrow \text{محیط مثلث}=2(7)+2(9)+2(12)=56$$

۹۵ گزینهٔ «۱»

عدد ۱ اولین عددی است که در غربال خط می‌خورد، سپس مضرب‌های مرکب عدد ۲ که ۴۹۹۹ عدد هستند، خط می‌خورند و پس از آن مضرب‌های مرکب عدد ۳ که فرد هستند یعنی اعداد $9,15,21,...,6003$ خط می‌خورند و تعداد آن‌ها برابر است با:

$$\text{تعداد} = \frac{6003-9}{6}+1=1000$$

پس تعداد اعداد خط‌خورده برابر است با:

$$1+4999+1000=6000$$

۹۶ گزینهٔ «۳»

$$\frac{\sqrt[3]{27(x-2)^2}\times\sqrt{(x-2)^{-1}}}{\sqrt[3]{(x-2)^{-1}}\times(-3^2)}=\frac{\sqrt[3]{27(x-2)^2}\times\sqrt{\frac{1}{x-2}}}{\sqrt[3]{\frac{1}{x-2}}\times(-9)}$$

$$=\frac{\sqrt[3]{27(x-2)^3}}{-9\sqrt{x-2}}=\frac{3(x-2)}{-9\sqrt{x-2}}=\frac{\sqrt{x-2}}{-3}$$

۹۷ گزینهٔ «۱»

گزینه‌ها را بررسی می‌کنیم:

گزینهٔ (۱):

$$2^{1402}=2^{1392}\times2^{10}$$

$$2^{1401}=2^{1392}\times2^{9}$$

$$2^{9}\times2^{1392}<701\times2^{1392}<2^{10}\times2^{1392}$$

هر دو شرط را دارد.

گزینهٔ (۲):

$$2^{1400}+2^{1401}=2^{1400}(1+2)=2^{1400}\times3$$

$$\begin{cases}2^{1401}=2\times2^{1400}\\2^{1402}=2^{2}\times2^{1400}\end{cases}\Rightarrow 2\times2^{1400}<3\times2^{1400}<2^{2}\times2^{1400}$$

شرط اول را دارد ولی بر ۲۸۰۴ بخش‌پذیر نیست.

گزینهٔ (۳):

$$2^{1401}=2^{1396}\times2^{5}$$

$$2^{1402}=2^{1396}\times2^{6}$$

$$2^{5}\times2^{1396}<35\times2^{1396}<2^{6}\times2^{1396}$$

شرط اول را دارد ولی بر ۲۸۰۴ بخش‌پذیر نیست.

گزینهٔ (۴):

$$2^{1400}\times2<2^{1400}\times1402\not<2^{1400}\times2^{2}$$

شرط دوم را دارد ولی عدد، بین 2^{1401} و 2^{1402} قرار ندارد.

تذکر: اشکال علمی: مؤلفین انتشارات لوح برتر گزینهٔ (۱) را به‌صورت $2^{1392}\times701$ اصلاح کردند.

در این‌صورت گزینهٔ (۱) صحیح است.

۹۸

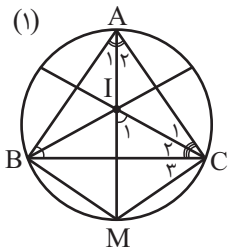

گزینهٔ «۴»

$$\hat{A}_1=\hat{A}_2\xrightarrow{\text{زاویه‌های محاطی‌اند}}\overset{\frown}{BM}=\overset{\frown}{CM}$$

$$\xrightarrow[\text{وترهای مساوی ایجاد می‌کنند}]{\text{کمان‌های مساوی،}}\overline{BM}=\overline{CM}\quad(1)$$

از طرفی زاویهٔ $\hat{I}_1$ زاویهٔ خارجی مثلث AIC است.

$$\begin{cases}\hat{I}_1=\hat{A}_2+\hat{C}_1\\\hat{C}_3=\hat{A}_1=\hat{A}_2\ (\hat{C}_3,\hat{A}_1\text{ محاطی روبه‌رو به BM هستند})\end{cases}$$

$$\Rightarrow\hat{I}_1=\hat{C}_3+\hat{C}_1\xrightarrow{\hat{C}_1=\hat{C}_2}\hat{I}_1=\hat{C}_3+\hat{C}_2$$

و در نتیجه مثلث MIC متساوی‌الساقین است. یعنی:

$$\overline{MC}=\overline{IM}\quad(2)$$

$$(1),(2)\Rightarrow\overline{MC}=\overline{IM}=\overline{BM}$$

۹۹ گزینهٔ «۱»

$$999999^2=(1000000-1)^2$$

$$=10^{12}+1-2\times10^{6}=\underbrace{999999}_{\text{۵ تا}}8\underbrace{00000}_{\text{۵ تا}}1$$

$$\Rightarrow\text{مجموع ارقام}=5\times9+8+1=54$$

۱۰۰ گزینهٔ «۳»

طرفین رابطه اول را به توان ۲ می‌رسانیم:

$$(\frac{x}{y}+\frac{y}{z}+\frac{z}{x})^2=10^2\Rightarrow$$

$$\Rightarrow\frac{x^2}{y^2}+\frac{y^2}{z^2}+\frac{z^2}{x^2}+2\frac{xy}{yz}+2\frac{yz}{zx}+2\frac{xz}{yx}=100$$

$$\Rightarrow\frac{x^2}{y^2}+\frac{y^2}{z^2}+\frac{z^2}{x^2}+2\underbrace{(\frac{x}{z}+\frac{y}{x}+\frac{z}{y})}_{11}=100$$

منابع، دروس و ضرایب آن‌ها در آزمون

محتوا و تعداد سؤالات آزمون تیزهوشان ورودی دهم

دفترچه آزمون	شماره ۱	شماره ۲					جمع
دروس	استعداد تحلیلی	قرآن و معارف اسلامی	زبان و ادبیات فارسی	مطالعات اجتماعی	علوم تجربی	ریاضیات	
تعداد سؤالات	۶۰	۱۰	۱۰	۱۰	۱۰	۱۰	۱۰۰ سؤال
زمان (دقیقه)	۷۵	۷۰					۱۴۵ دقیقه

دفترچه شماره یک شامل سؤالات استعداد تحلیلی، هوشِ کلامی و غیرکلامی و خلاقیت می‌باشد. هدف این سؤالات ارزیابی از توانایی تجزیه و تحلیل، ریشه‌یابی، طبقه‌بندی و سازماندهی مطالب و مسائل گوناگون می‌باشد. برای کسب مهارت در پاسخگویی به این سؤالات کتابِ «**هوش برتر نهم**» انتشارات لوح برتر را به شما پیشنهاد می‌کنیم. این کتاب حاوی درسنامهٔ کامل و بانک سؤالات بسیار قوی و جامعی می‌باشد و دارای سامانهٔ آزمون‌ساز آنلاین فوق پیشرفتهٔ رایگان است. دفترچه شماره دو شامل سؤالات درسی پایه نهم می‌باشد.

ضرایب انتخاب رشته برای مراکز تیزهوشان ورودی دهم

ضریب	قرآن و معارف اسلامی	زبان و ادبیات فارسی	مطالعات اجتماعی	علوم تجربی	ریاضیات
ریاضی فیزیک	۱	۲	۱	۲	۴
علوم تجربی	۱	۲	۱	۴	۲
ادبیات و علوم انسانی	۱	۴	۱	۲	۲
سمپاد مهارتی	۱	۲	۱	۳	۳

محتوا و تعداد سؤالات آزمون نمونه‌دولتی ورودی دهم

دروس	قرآن و پیام‌های آسمان	زبان و ادبیات فارسی	عربی	مطالعات اجتماعی	زبان انگلیسی	علوم تجربی	ریاضیات	جمع کل سؤالات	زمان کل (دقیقه)
تعداد	۱۰	۱۵	۸	۱۰	۷	۲۵	۲۵	۱۰۰	۱۲۰
ضریب	۲	۲	۱	۱	۱	۲	۳	مجموع ضرایب ۱۲	

برای موفّقیّت در هر دو آزمون، خود را با انواع سؤالات آشنا نموده و از تنوّع سؤالات موجود در منابع زیر استفاده کنید. در ادامه منابع منتشرشده توسط انتشارات لوح برتر برای آمادگی در آزمون تیزهوشان معرفی می‌کنیم.

۱- کتاب **هوش برتر نهم** (آموزش کامل و بانک سؤالات هوش و استعداد تحلیلی ویژهٔ سؤالات استعداد تحلیلی آزمون تیزهوشان نهم)

۲- کتاب **اسمارت نهم** (آموزش نکته به نکته و پیشرفته ریاضیات نهم ویژهٔ آزمون تیزهوشان و نمونه‌دولتی)

۳- کتاب **ایکیوسان پلاس نهم** (بانک سؤالات طبقه‌بندی و درس‌به‌درس تیزهوشان نمونه دولتی نهم)

۴- کتاب **ایکیوسان پلاس هشتم** (بانک سؤالات طبقه‌بندی و درس‌به‌درس تیزهوشان نمونه دولتی هشتم)

۵- کتاب **ایکیوسان پلاس هفتم** (بانک سؤالات طبقه‌بندی و درس‌به‌درس تیزهوشان نمونه دولتی هفتم)

۶- کتاب‌های سه جلدی **۳۲ استان نهم** ۱۳۹۷، ۱۴۰۰، ۱۴۰۱ و ۱۴۰۲ (بانک آزمون‌های جامع نمونه‌دولتی کل استان‌های‌کشور)

۷- کتاب **خان هفتم ریاضی** (آموزش نکته به نکته و پیشرفته ریاضیات هفتم ویژهٔ آزمون تیزهوشان و نمونه‌دولتی)

در پایان از معلّمان فرهیخته، والدین گرامی و دانش‌آموزان عزیز؛ درخواست می‌کنیم، نظرات و پیشنهادات خود را به ما منتقل نمایند.

صادق گرجی

مدیر انتشارات لوح برتر

انتشارات لوح برتر

نام و نام‌خانوادگی:

شماره داوطلبی:

استان: شهر:

مقطع: پایه:

لطفاً در این کادر چیزی ننویسید.

آزمون شماره:

تاریخ برگزاری:

لوح برتر

لطفاً گزینه را به‌صورت کامل و فقط با مداد مشکی نرم پر کنید. صحیح ● غلط ✓ ◆ ⊗ ⊘

۱	۱ ۲ ۳ ۴	۳۱	۱ ۲ ۳ ۴	۶۱	۱ ۲ ۳ ۴	۹۱	۱ ۲ ۳ ۴
۲	۱ ۲ ۳ ۴	۳۲	۱ ۲ ۳ ۴	۶۲	۱ ۲ ۳ ۴	۹۲	۱ ۲ ۳ ۴
۳	۱ ۲ ۳ ۴	۳۳	۱ ۲ ۳ ۴	۶۳	۱ ۲ ۳ ۴	۹۳	۱ ۲ ۳ ۴
۴	۱ ۲ ۳ ۴	۳۴	۱ ۲ ۳ ۴	۶۴	۱ ۲ ۳ ۴	۹۴	۱ ۲ ۳ ۴
۵	۱ ۲ ۳ ۴	۳۵	۱ ۲ ۳ ۴	۶۵	۱ ۲ ۳ ۴	۹۵	۱ ۲ ۳ ۴
۶	۱ ۲ ۳ ۴	۳۶	۱ ۲ ۳ ۴	۶۶	۱ ۲ ۳ ۴	۹۶	۱ ۲ ۳ ۴
۷	۱ ۲ ۳ ۴	۳۷	۱ ۲ ۳ ۴	۶۷	۱ ۲ ۳ ۴	۹۷	۱ ۲ ۳ ۴
۸	۱ ۲ ۳ ۴	۳۸	۱ ۲ ۳ ۴	۶۸	۱ ۲ ۳ ۴	۹۸	۱ ۲ ۳ ۴
۹	۱ ۲ ۳ ۴	۳۹	۱ ۲ ۳ ۴	۶۹	۱ ۲ ۳ ۴	۹۹	۱ ۲ ۳ ۴
۱۰	۱ ۲ ۳ ۴	۴۰	۱ ۲ ۳ ۴	۷۰	۱ ۲ ۳ ۴	۱۰۰	۱ ۲ ۳ ۴

۱۱	۱ ۲ ۳ ۴	۴۱	۱ ۲ ۳ ۴	۷۱	۱ ۲ ۳ ۴	۱۰۱	۱ ۲ ۳ ۴
۱۲	۱ ۲ ۳ ۴	۴۲	۱ ۲ ۳ ۴	۷۲	۱ ۲ ۳ ۴	۱۰۲	۱ ۲ ۳ ۴
۱۳	۱ ۲ ۳ ۴	۴۳	۱ ۲ ۳ ۴	۷۳	۱ ۲ ۳ ۴	۱۰۳	۱ ۲ ۳ ۴
۱۴	۱ ۲ ۳ ۴	۴۴	۱ ۲ ۳ ۴	۷۴	۱ ۲ ۳ ۴	۱۰۴	۱ ۲ ۳ ۴
۱۵	۱ ۲ ۳ ۴	۴۵	۱ ۲ ۳ ۴	۷۵	۱ ۲ ۳ ۴	۱۰۵	۱ ۲ ۳ ۴
۱۶	۱ ۲ ۳ ۴	۴۶	۱ ۲ ۳ ۴	۷۶	۱ ۲ ۳ ۴	۱۰۶	۱ ۲ ۳ ۴
۱۷	۱ ۲ ۳ ۴	۴۷	۱ ۲ ۳ ۴	۷۷	۱ ۲ ۳ ۴	۱۰۷	۱ ۲ ۳ ۴
۱۸	۱ ۲ ۳ ۴	۴۸	۱ ۲ ۳ ۴	۷۸	۱ ۲ ۳ ۴	۱۰۸	۱ ۲ ۳ ۴
۱۹	۱ ۲ ۳ ۴	۴۹	۱ ۲ ۳ ۴	۷۹	۱ ۲ ۳ ۴	۱۰۹	۱ ۲ ۳ ۴
۲۰	۱ ۲ ۳ ۴	۵۰	۱ ۲ ۳ ۴	۸۰	۱ ۲ ۳ ۴	۱۱۰	۱ ۲ ۳ ۴

۲۱	۱ ۲ ۳ ۴	۵۱	۱ ۲ ۳ ۴	۸۱	۱ ۲ ۳ ۴	۱۱۱	۱ ۲ ۳ ۴
۲۲	۱ ۲ ۳ ۴	۵۲	۱ ۲ ۳ ۴	۸۲	۱ ۲ ۳ ۴	۱۱۲	۱ ۲ ۳ ۴
۲۳	۱ ۲ ۳ ۴	۵۳	۱ ۲ ۳ ۴	۸۳	۱ ۲ ۳ ۴	۱۱۳	۱ ۲ ۳ ۴
۲۴	۱ ۲ ۳ ۴	۵۴	۱ ۲ ۳ ۴	۸۴	۱ ۲ ۳ ۴	۱۱۴	۱ ۲ ۳ ۴
۲۵	۱ ۲ ۳ ۴	۵۵	۱ ۲ ۳ ۴	۸۵	۱ ۲ ۳ ۴	۱۱۵	۱ ۲ ۳ ۴
۲۶	۱ ۲ ۳ ۴	۵۶	۱ ۲ ۳ ۴	۸۶	۱ ۲ ۳ ۴	۱۱۶	۱ ۲ ۳ ۴
۲۷	۱ ۲ ۳ ۴	۵۷	۱ ۲ ۳ ۴	۸۷	۱ ۲ ۳ ۴	۱۱۷	۱ ۲ ۳ ۴
۲۸	۱ ۲ ۳ ۴	۵۸	۱ ۲ ۳ ۴	۸۸	۱ ۲ ۳ ۴	۱۱۸	۱ ۲ ۳ ۴
۲۹	۱ ۲ ۳ ۴	۵۹	۱ ۲ ۳ ۴	۸۹	۱ ۲ ۳ ۴	۱۱۹	۱ ۲ ۳ ۴
۳۰	۱ ۲ ۳ ۴	۶۰	۱ ۲ ۳ ۴	۹۰	۱ ۲ ۳ ۴	۱۲۰	۱ ۲ ۳ ۴

اینجانب..... فرزند ..... با کدملی .....

صحت اطلاعات مندرج در پاسخ‌برگ را با مشخصات خود تایید می‌نمایم.

محل امضاء

اساتید فرهیخته و همکار ما در این مجموعه

اساتید و دوستان گرامی زیادی در سراسرکشور برای تولید این کتاب و سایر محصولات آموزشی، به ما کمک کرده‌اند، وظیفه خود می‌دانیم که از همهٔ آن‌ها صمیمانه تشکر و قدردانی نمائیم.

نواده اباذر
زهرا ابراهیمی
مرتضی احسانی‌صفت
مسعود ارغوانی
زهرا اسدی
هانیه اسکندری
محمد اصلی بیگی
علی اکبرنژاد
آنه‌گل الهیاری
محمود الهی‌نیا
امین امینی‌پویا
عبدالطیف ایری
تیمور ایری
محمود آرش
مجید آریان‌منش
محمد بابایار
جعفر بابایار
زکیه باقراسکویی
مجید باهوش
روشنک بهرامی
احمد بهشتی
قاسم بهفر
طاهر بهلکه
محمدصحت پارسه
اسماعیل پوررستمی
مهدی پوررسول
ابراهیم پورسالار
زهرا تارتار
عباس تقی‌پور
محمدرضا تقی‌پور
مصطفی تقی‌لو
ایرج جباری
فرشته جلالی
سولماز جمالی

زهرا جهان‌تیغی
مژگان حسن‌زاده
محمود حسنی‌سیانی
حسن حسونی
علی اکبر حسینی
حمید حق‌بین
محمد حیدری
احمد حیدری
راحله خداوردی‌زاده
حسین خسروی‌نیا
شکوفه خوشرو
کامران دانشور
بهرام دستوریان
عباسعلی دهشیری
زهرا دهقان‌نیری
مجید دهقانی
مهدی دهقانی‌پور
علی رحیمی
معصومه رستگارزاده
زهری حجت
زهرا زین‌الدینی
حسین ساکی
ایوب سبحانی
حمید سدیدی
راضیه سعادتی
فرهاد سعیدی
رضا سلیمانی
رضا سنگینیان
محمد شاه‌حسینی
عباس شجاع‌صفت
شیوا شریفی
علیرضا شفیعی
محمدحسین شکوهیان
حمید شهبازی

مایا شیدایی
رضوان شیرکوند
مدینه صادقی
رمضان صرفی
نرجس ضیایی
مهدی طاهری
عبدالرحمن عبادی‌راد
لیلا عربلو
ناصر عزیزی‌پور
فریده عطاردی
امیر عمرانی
تاج‌محمد عمرعطا
ابراهیم غلامی
عباس فرشادپور
عصمت فضایلی
سمیه فیروزی
قاسمی اصغر
مهدی قدیری
برات محمد قدیمی
غلامرضا قربانی
آق‌محمد قرنجیک
فرزانه قهرمان
مهرداد کاظمی
علی‌اکبر کاظمی
جواد کاوانلویی
زهرا کاوند
حمید کریمی
مریم کنگرلو
زینب کیانی
هوشنگ کیانی
جان‌محمد گلی
صدیقه گوهرشادی
مژگان لطفی
برات‌محمد قدیمی

سهراب محمدی
فریبرز محمدی
اصغر محمدی اصل
مریم محمودی
عباس مدنی
جرن مرادی
فاطمه مرادی
مسعود مرادی
امید مرادی
فیروزه مصلی‌نژاد
رضا مقدسی
منصور ملک‌محمدی
یزدان منصوری
مریم موحدی
سیدرحیم موسوی
فرهاد مهرافروز
جمال میرزاپور
حبیب اله میری
الهام نامداری
پروانه نباتی
نیره نجفی
محمد نجفی
فرحناز ندری
بهروز نقدی
لیلا نمدیان
الهام نوروزی
حامد نیک‌پی
علیرضا وجدی
سیدجواد هاشمی
ناهید هداوندخانی
شهلا همایی
حسین یادگاری
علی یاراحمدی
مریم یاری

لوح برتر انتخاب برترین ها

آموزش و درسنامه

تست های طبقه بندی تیزهوشان و نمونه دولتی

آزمون های جامع تیزهوشان هفت سال اخیر

فیلم های آموزشی حل تست ها

- ریاضی
- علوم تجربی
- فارسی
- آموزش قرآن
- عربی
- پیام‌های آسمان
- مطالعات اجتماعی
- زبان انگلیسی

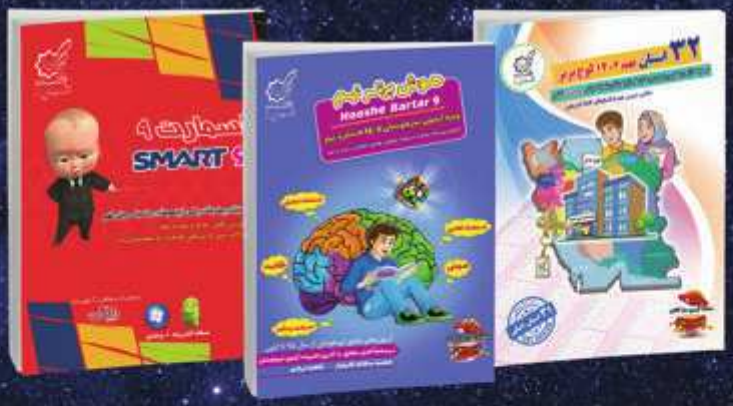

۰۲۱ - ۶۶ ۹۷۱ ۹۷۰ ۶۶ ۹۷۱ ۸۰٤ ۶۶ ۹۷۲ ٤۷۸ ۶۶ ۱۷۵ ۰۵۳

سایت و سامانهٔ آزمون‌ساز آنلاین www.Lohebartar.ir

Lohebartarpub