در کادر پایین چندتا عروسک خرسی می‌بینی؟ ساعت هم همان عدد را نشان می‌دهد.

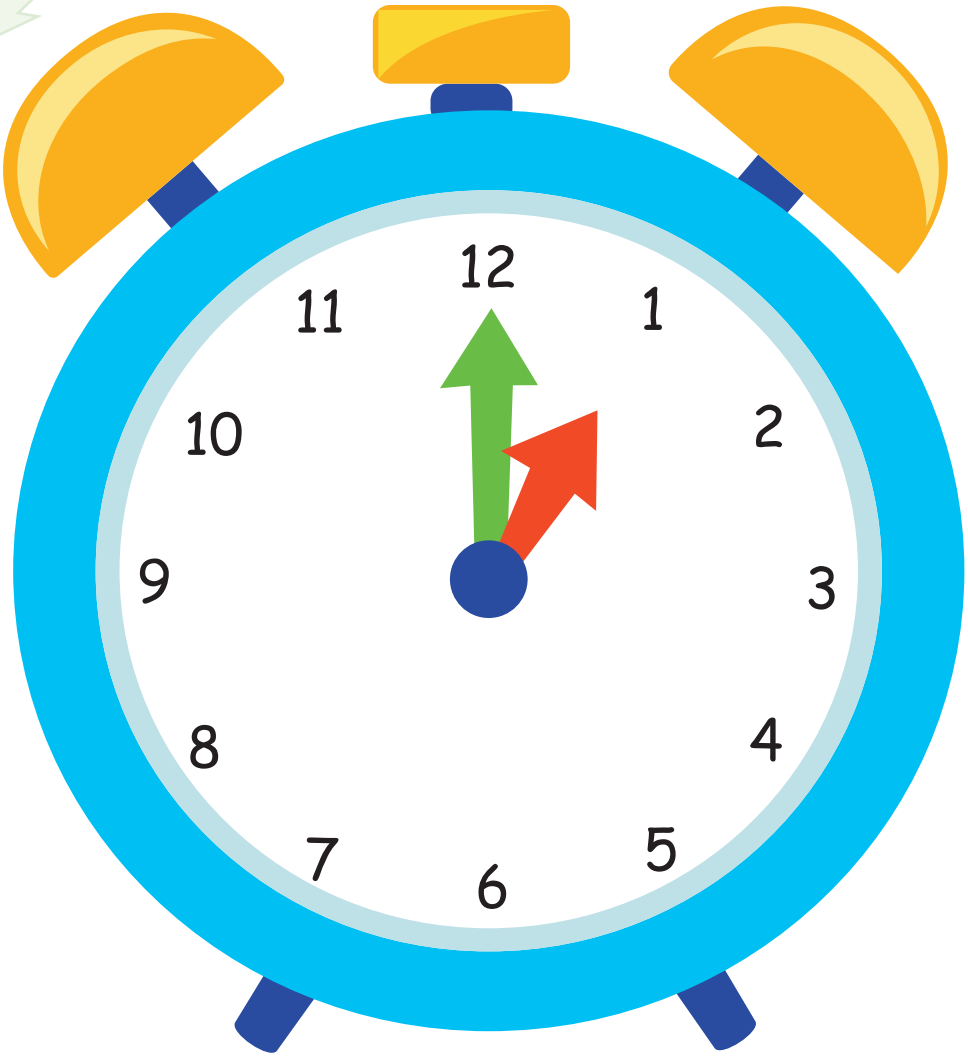

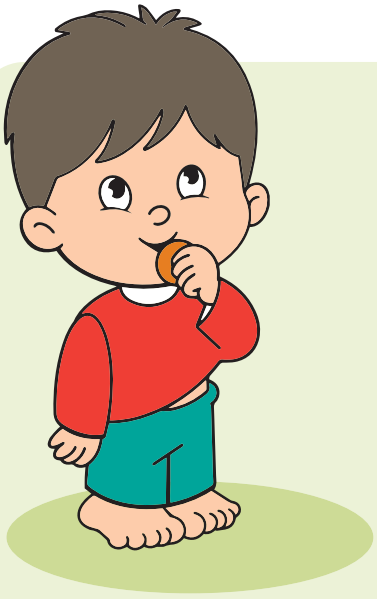

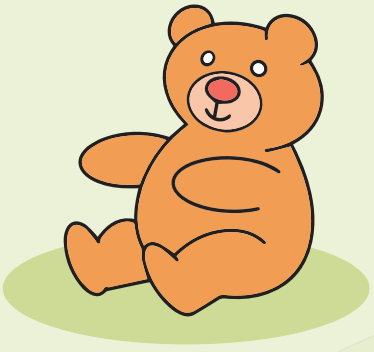

عدد را به ساعت برسان و بعد آن را روی ساعت بکش.

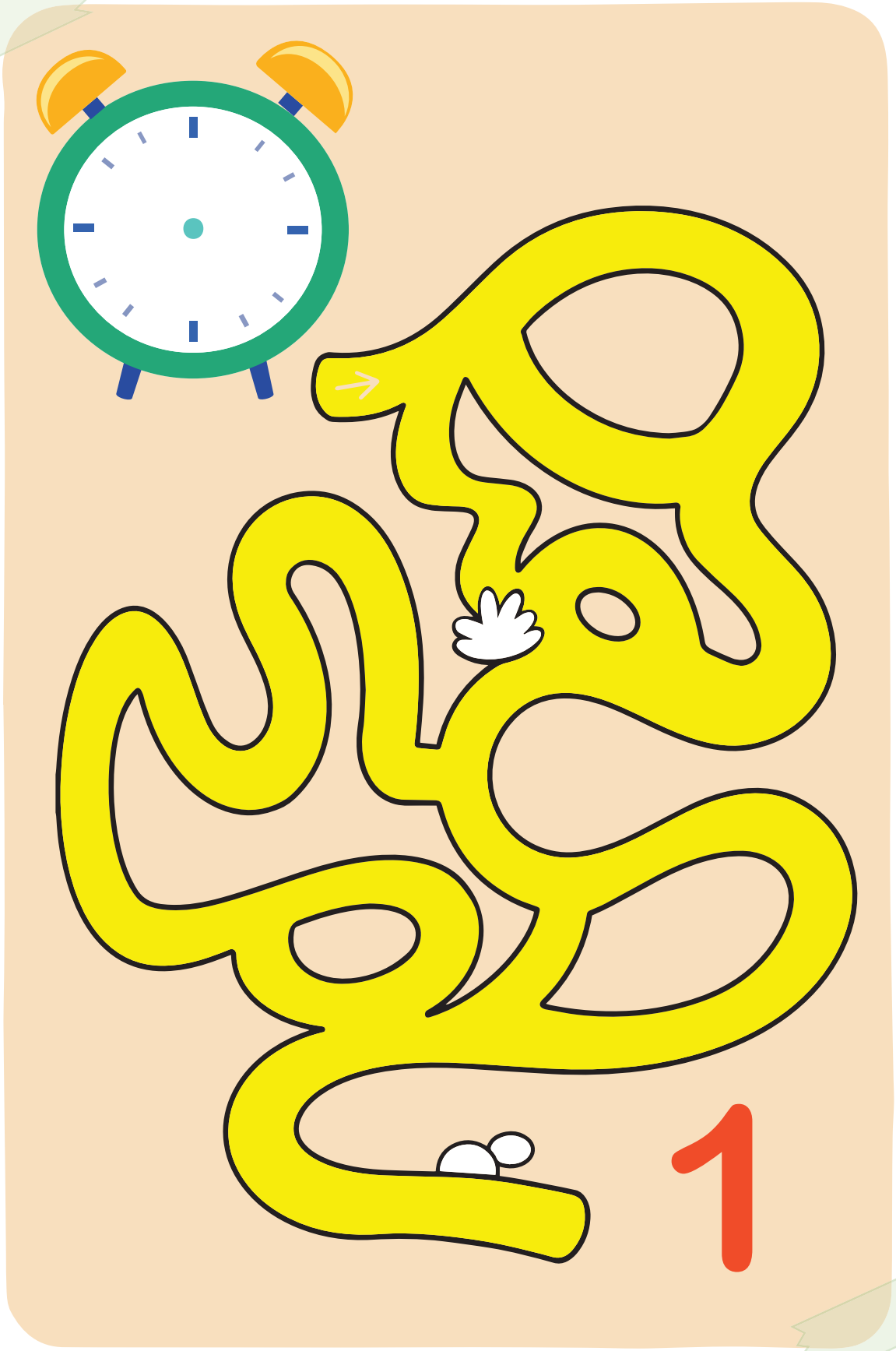

در کادر پایین چندتا پرنده می‌بینی؟ ساعت هم همان عدد را نشان می‌دهد.

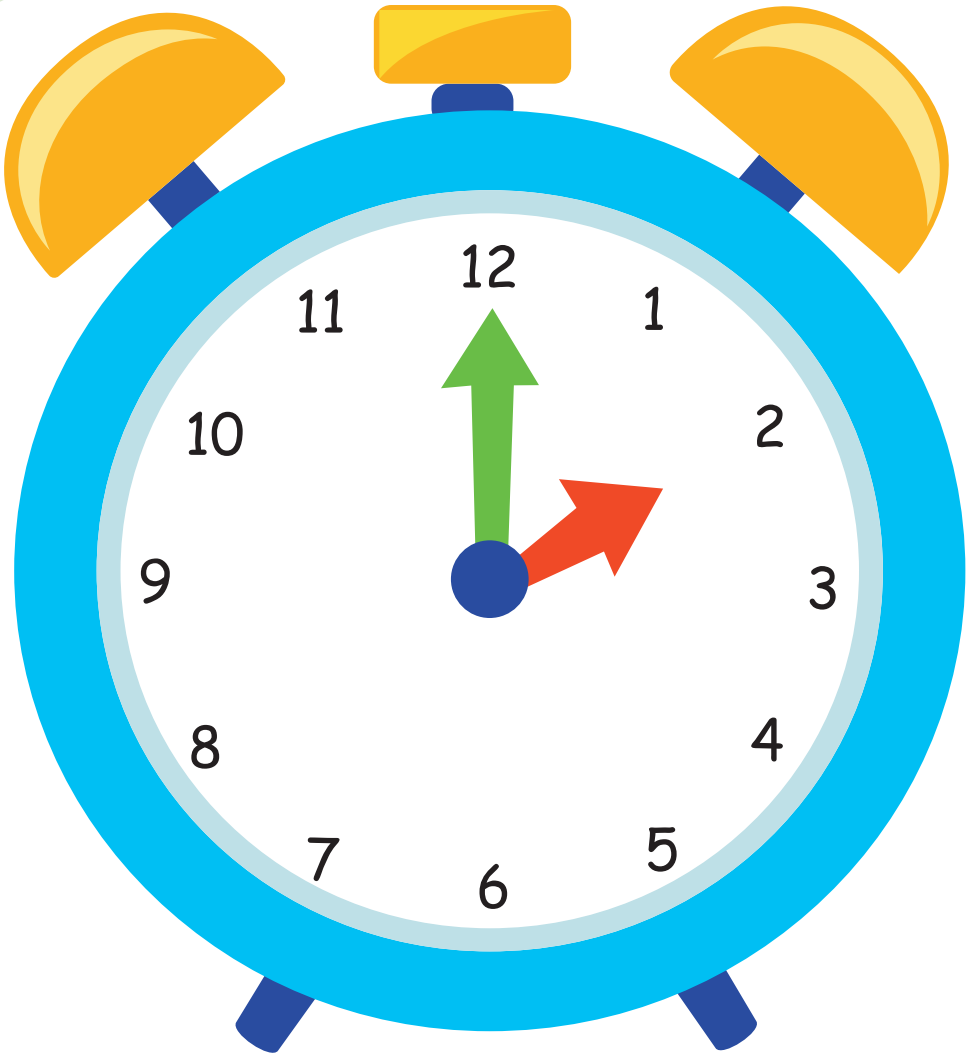

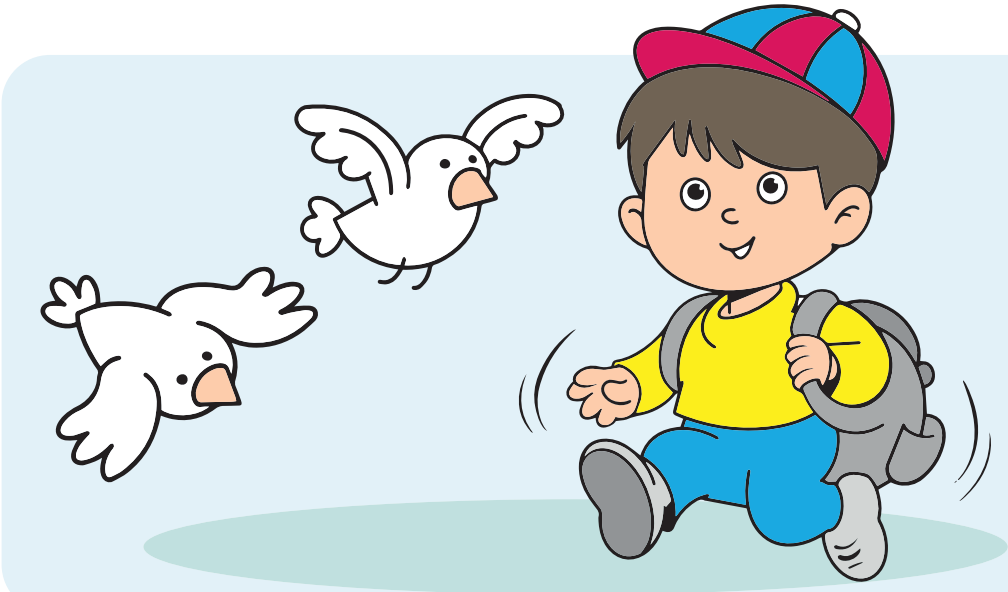

ساعت زیر چه عددی را نشان می‌دهد؟ به تعداد آن داخل ◯ خط بکش.

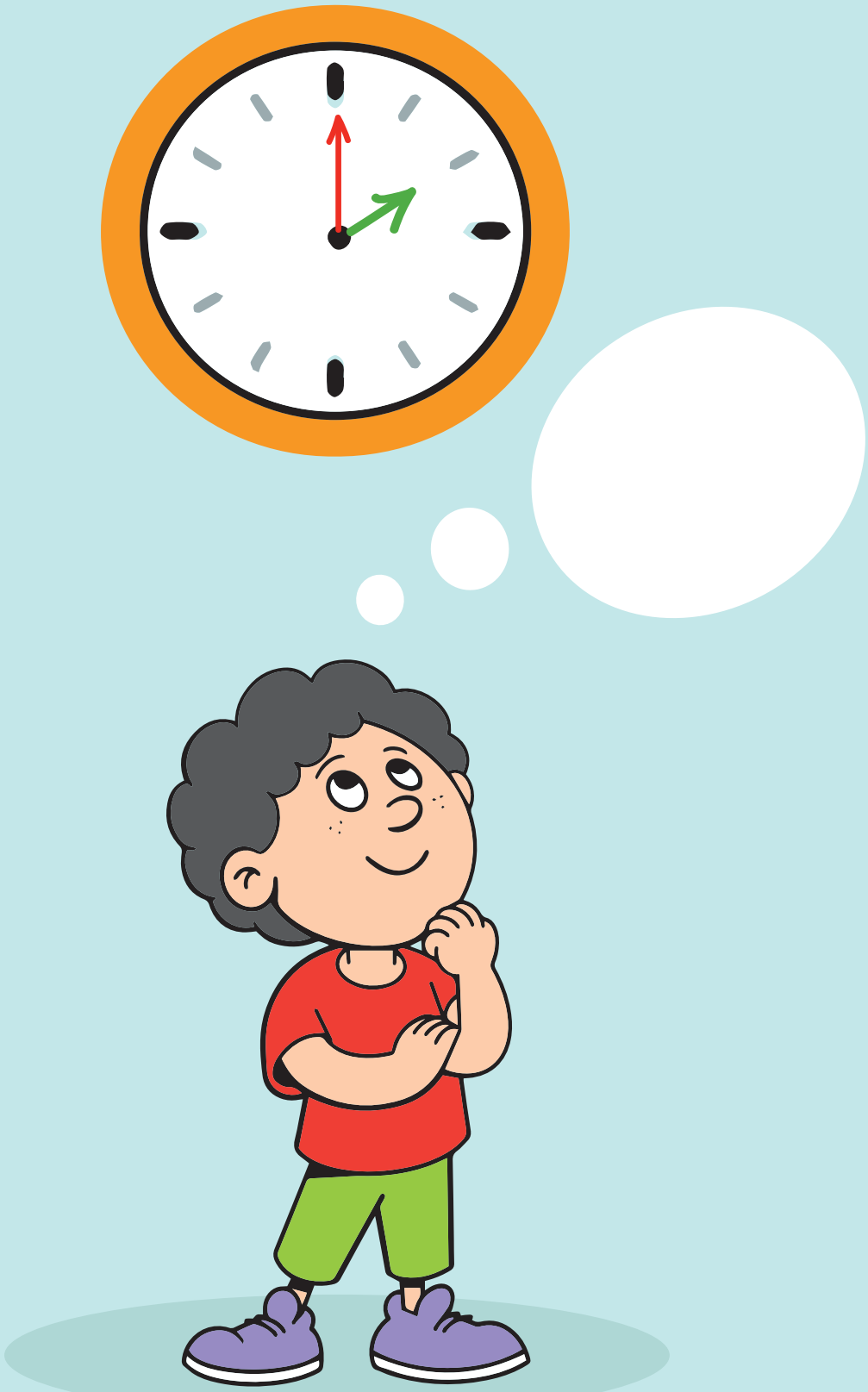